Họ và tên:.....Ngày:.....

PHƯƠNG TIỆN GIAO THÔNG

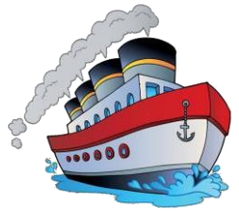

Bé hãy khoanh tròn chữ số tương ứng với số lượng các phương tiện giao thông nhé

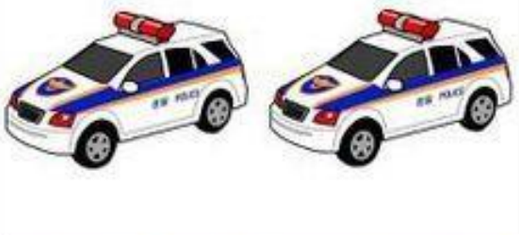

1 2 3 4 5

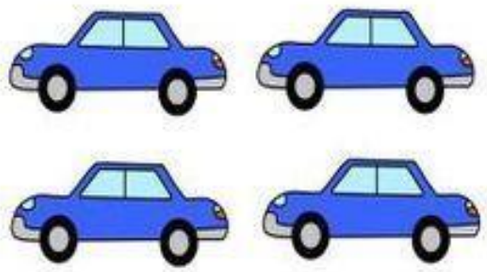

1 2 3 4 5

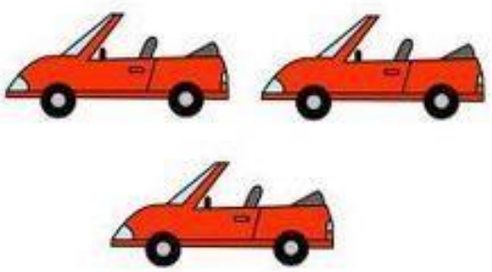

1 2 3 4 5

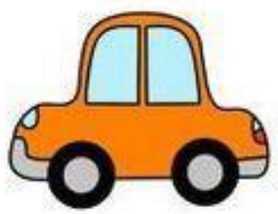

1 2 3 4 5

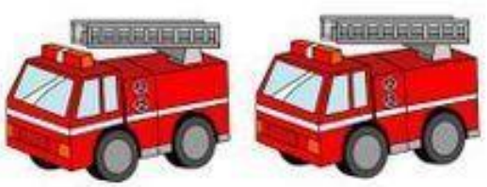

1 2 3 4 5

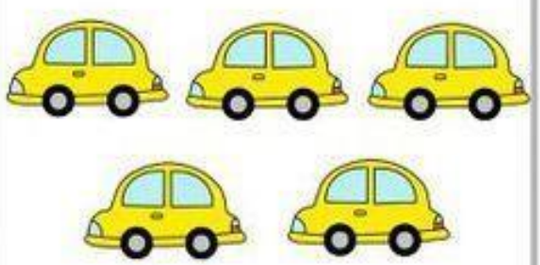

1 2 3 4 5

Họ và tên:.....Ngày:.....

PHƯƠNG TIỆN GIAO THÔNG

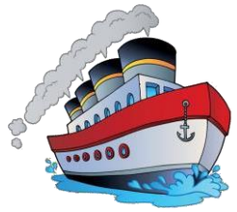

Bé hãy khoanh tròn chữ số tương ứng với số lượng các phương tiện giao thông nhé

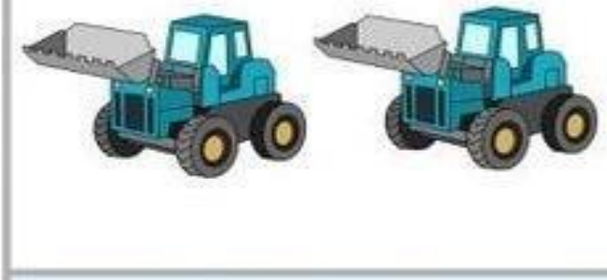

1 2 3 4 5

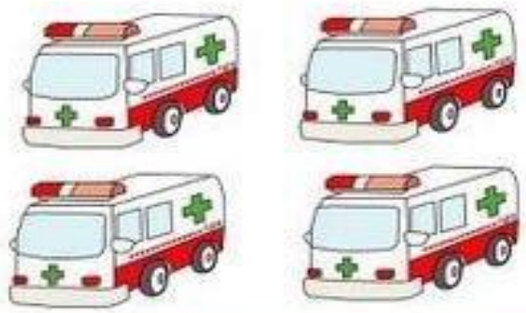

1 2 3 4 5

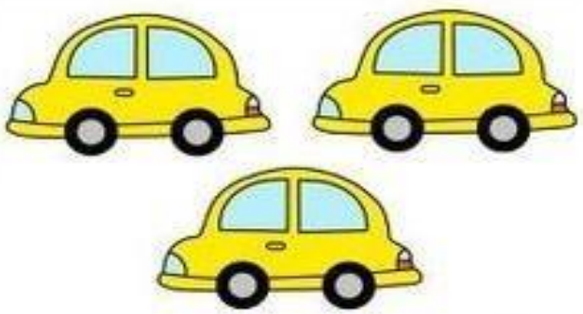

1 2 3 4 5

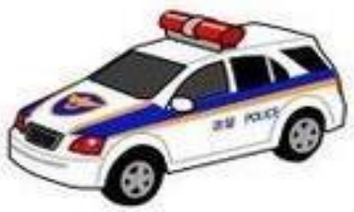

1 2 3 4 5

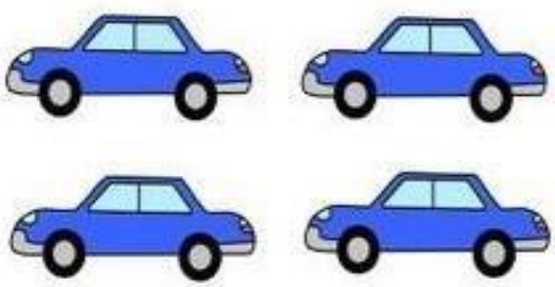

1 2 3 4 5

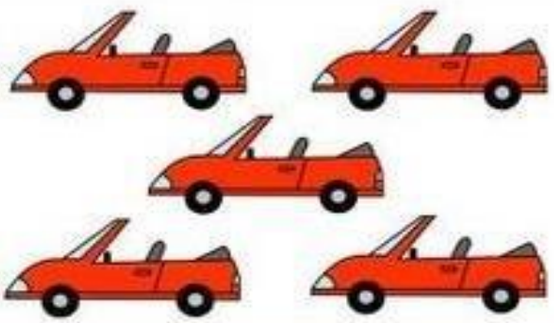

1 2 3 4 5

Họ và tên:.....Ngày:.....

PHƯƠNG TIỆN GIAO THÔNG

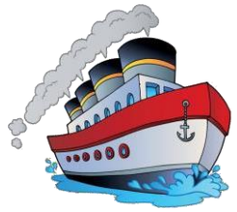

Bé hãy khoanh tròn chữ số tương ứng với số lượng các phương tiện giao thông nhé

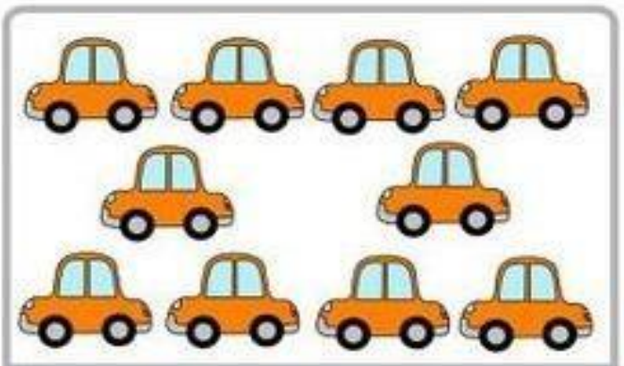

6 7 8 9 10

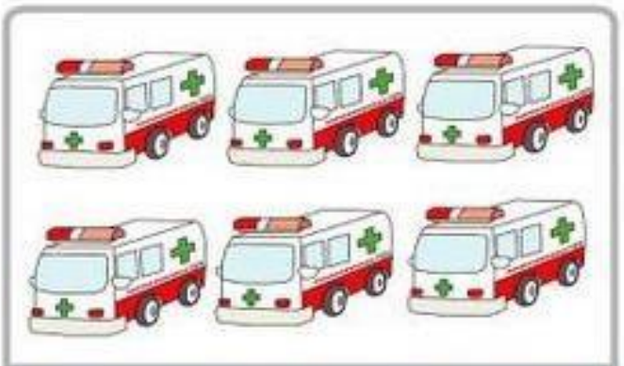

6 7 8 9 10

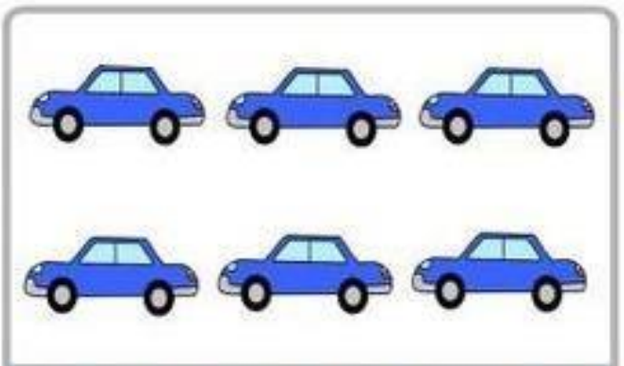

6 7 8 9 10

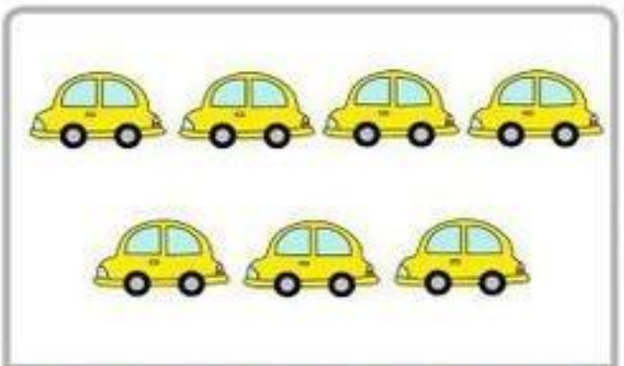

6 7 8 9 10

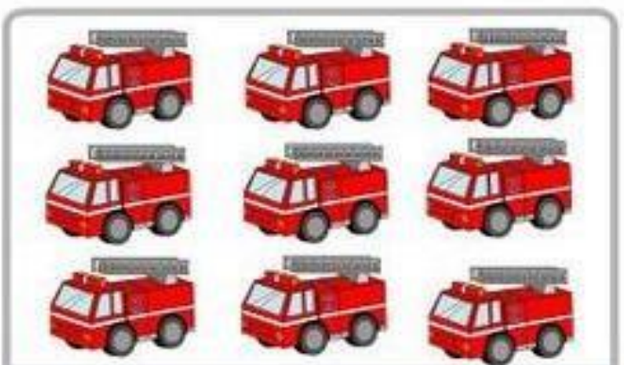

6 7 8 9 10

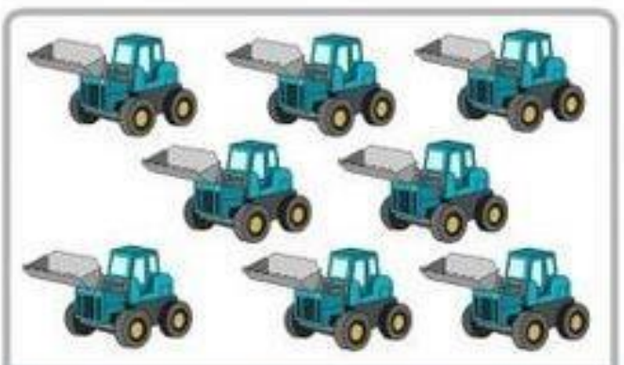

6 7 8 9 10

Họ và tên:.....Ngày:.....

PHƯƠNG TIỆN GIAO THÔNG

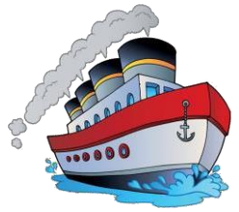

Bé hãy khoanh tròn chữ số tương ứng với số lượng các phương tiện giao thông nhé

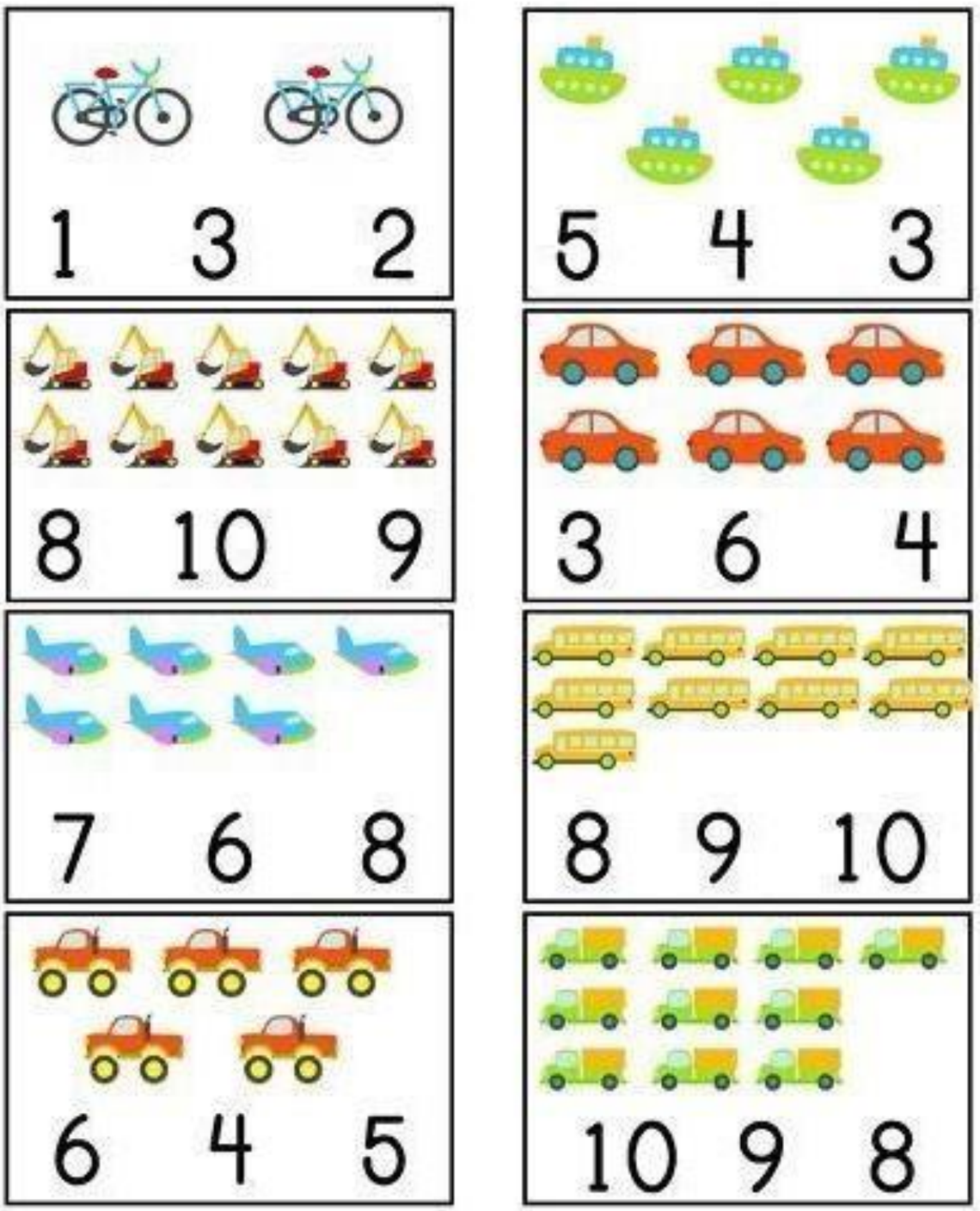

Họ và tên:.....Ngày:.....

PHƯƠNG TIỆN GIAO THÔNG

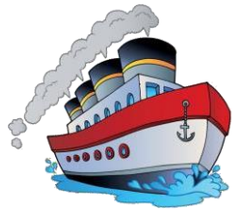

Bé hãy khoanh tròn chữ số tương ứng với số lượng các phương tiện giao thông nhé

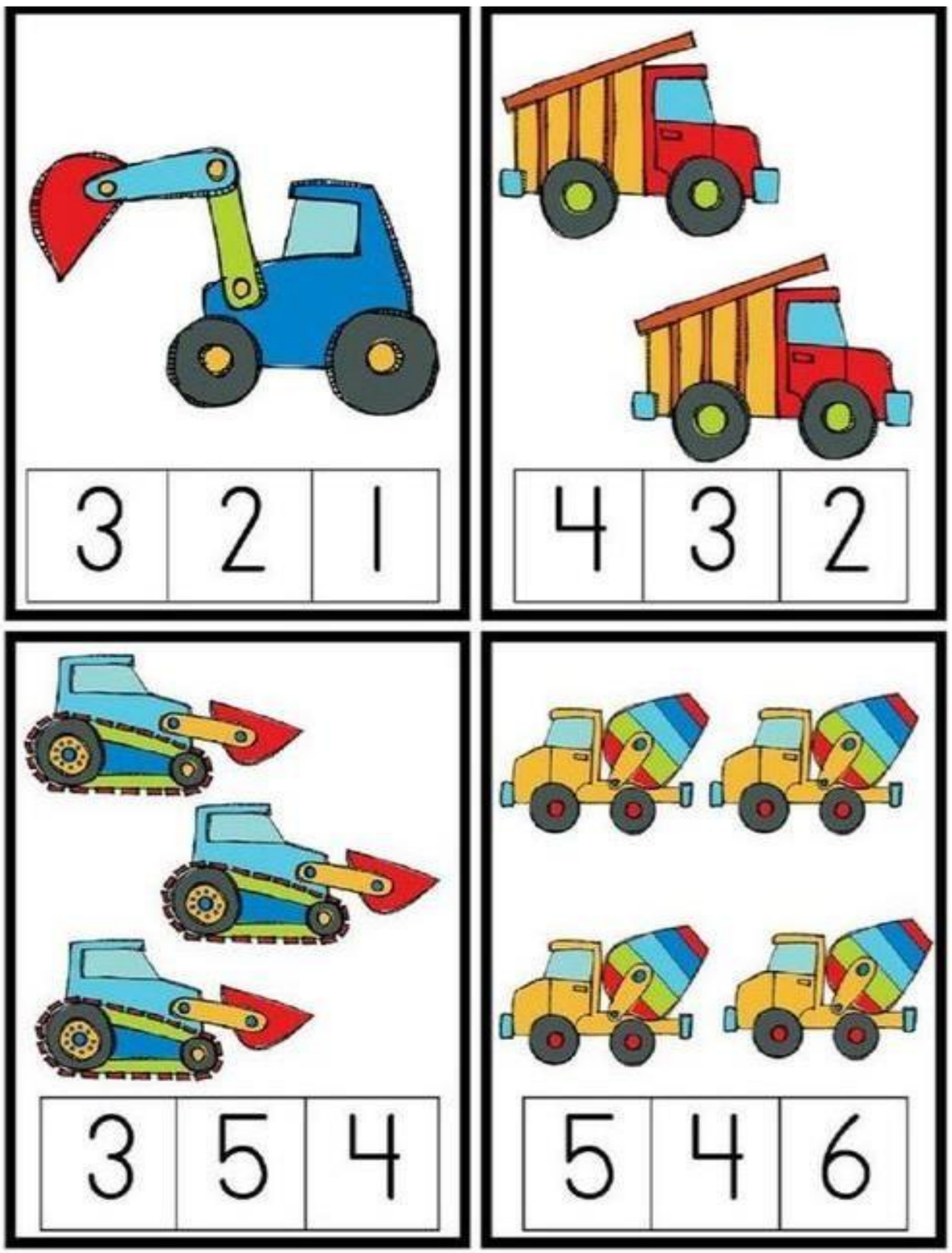

Họ và tên:.....Ngày:.....

PHƯƠNG TIỆN GIAO THÔNG

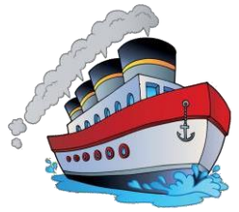

Bé hãy khoanh tròn chữ số tương ứng với số lượng các phương tiện giao thông nhé

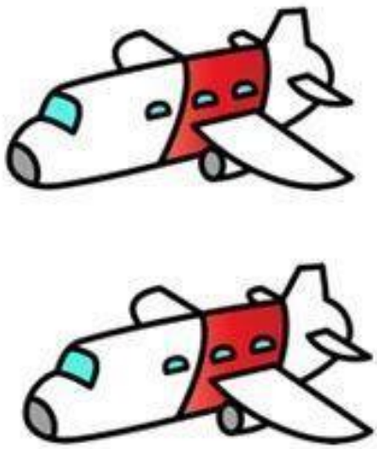

4 2 3

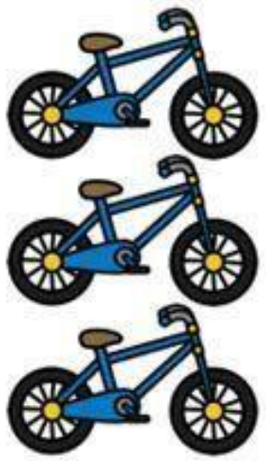

1 4 3

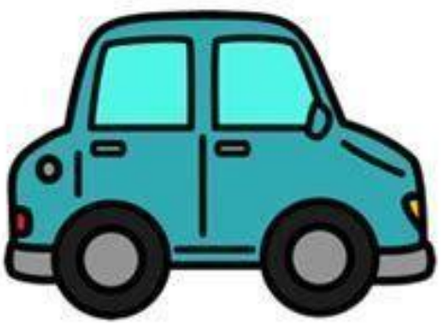

5 2 1

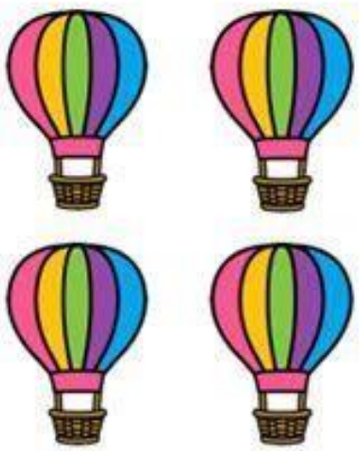

3 4 1

Họ và tên:.....Ngày:.....

PHƯƠNG TIỆN GIAO THÔNG

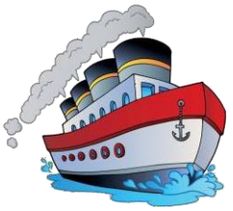

Bé hãy điền chữ số phù hợp vào ô trống trên khoang ô tô nhé

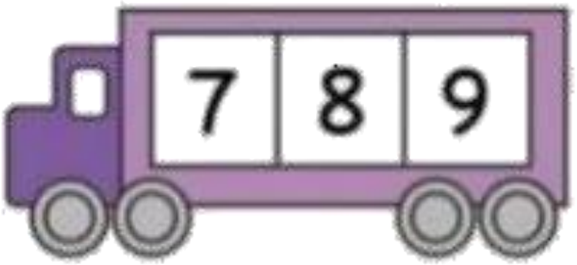

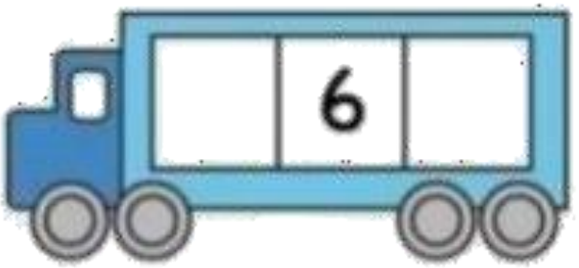

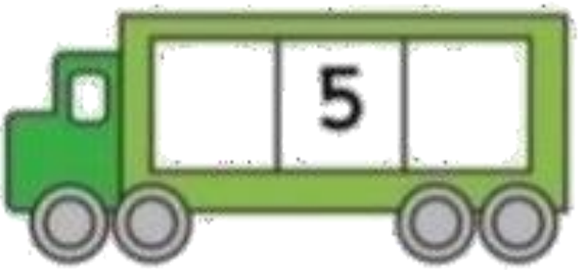

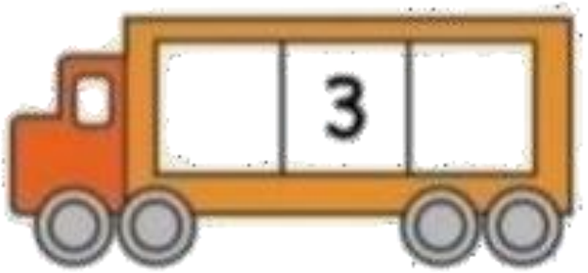

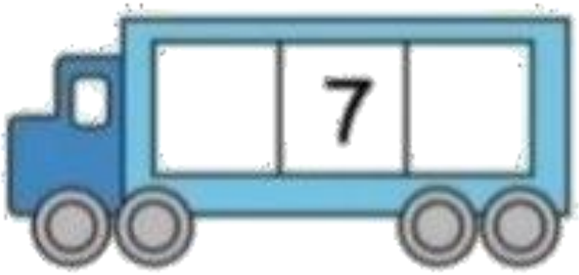

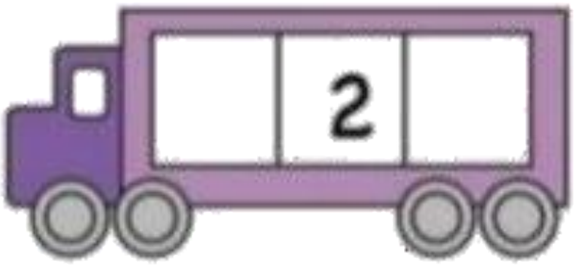

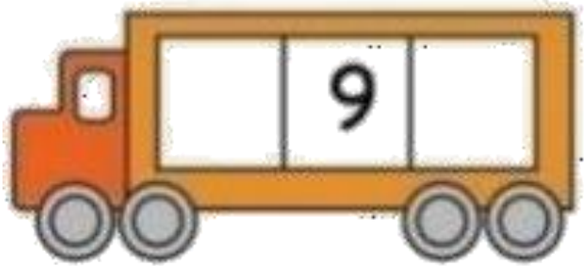

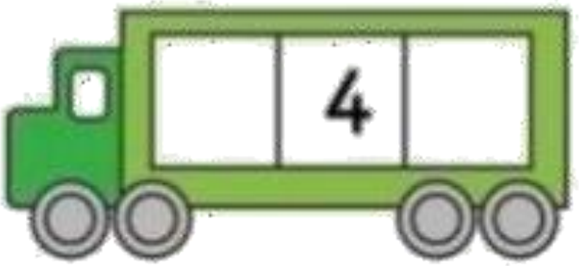

Họ và tên:.....Ngày:.....

PHƯƠNG TIỆN GIAO THÔNG

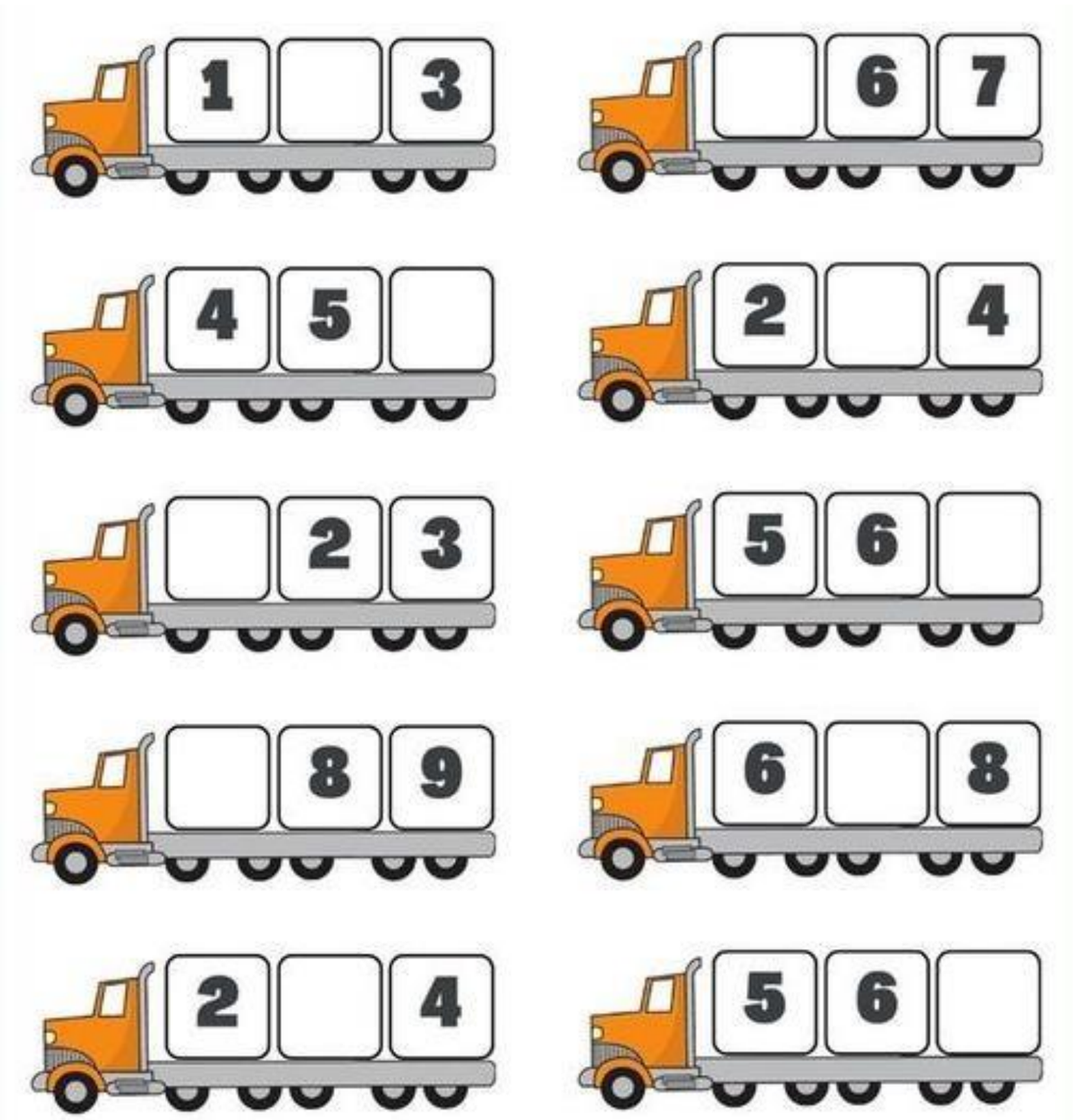

Bé hãy

Bé hãy điền chữ số phù hợp vào ô trống trên khoang ô tô nhé

Họ và tên:.....Ngày:.....

PHƯƠNG TIỆN GIAO THÔNG

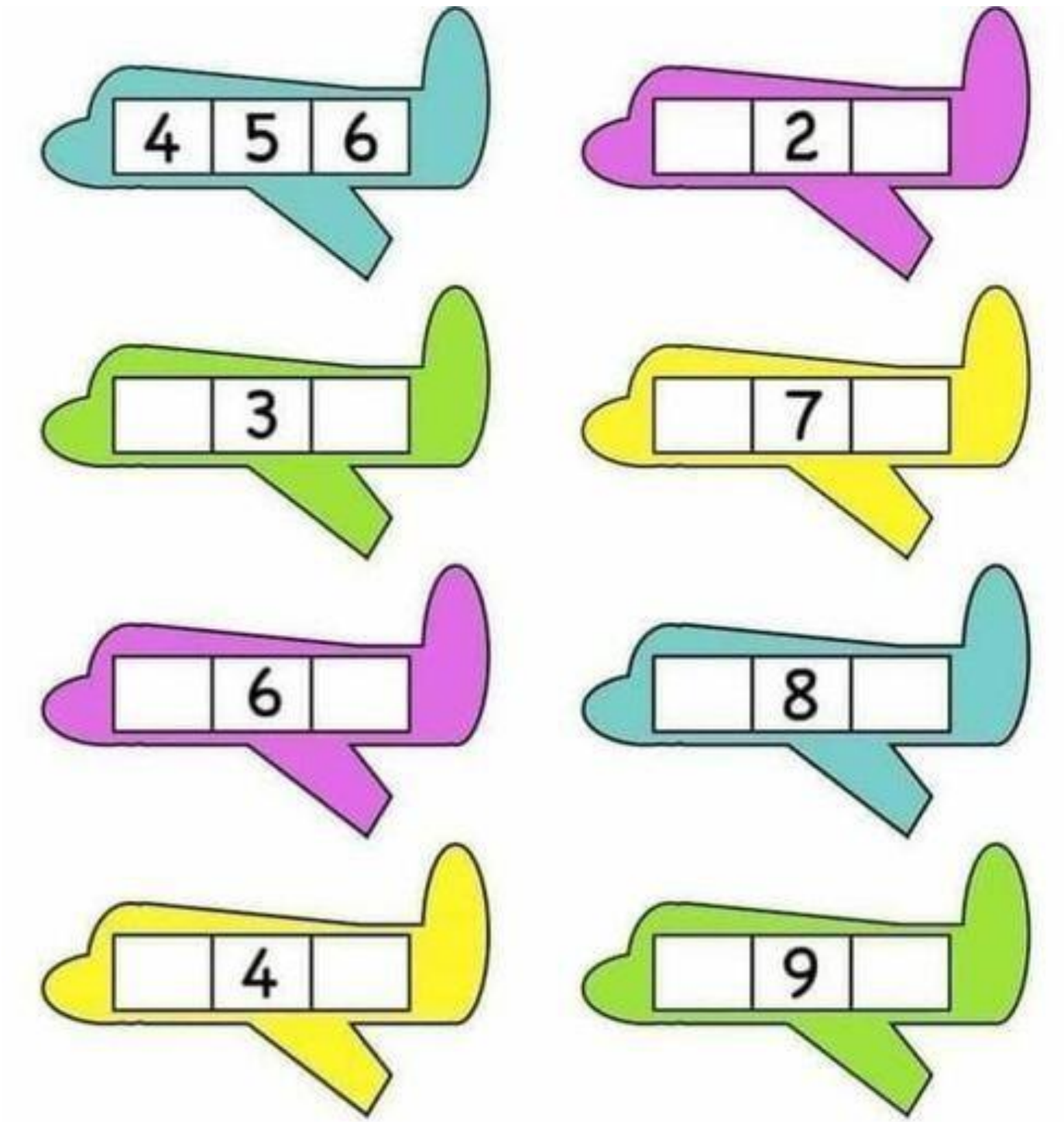

Bé hãy điền chữ số phù hợp vào ô trống trên khoang máy bay nhé

Họ và tên:.....Ngày:.....

PHƯƠNG TIỆN GIAO THÔNG

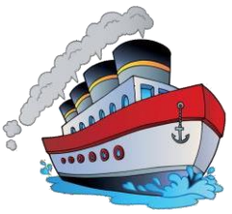

Bé hãy điền chữ số còn thiếu vào ô trống trên toa tàu nhé

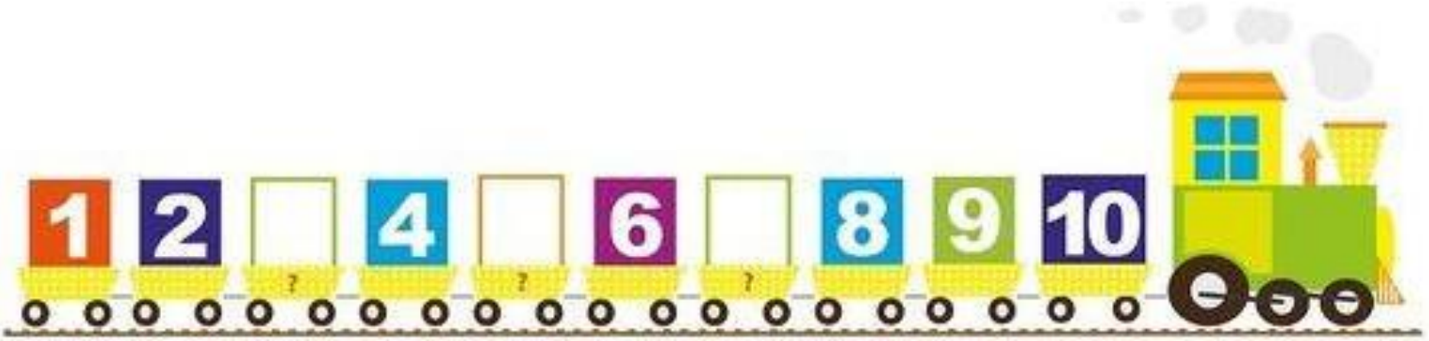

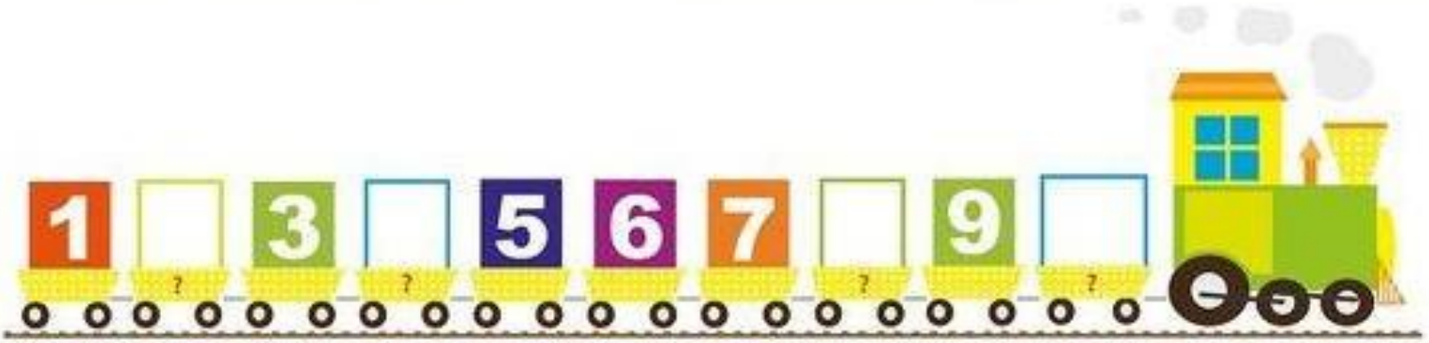

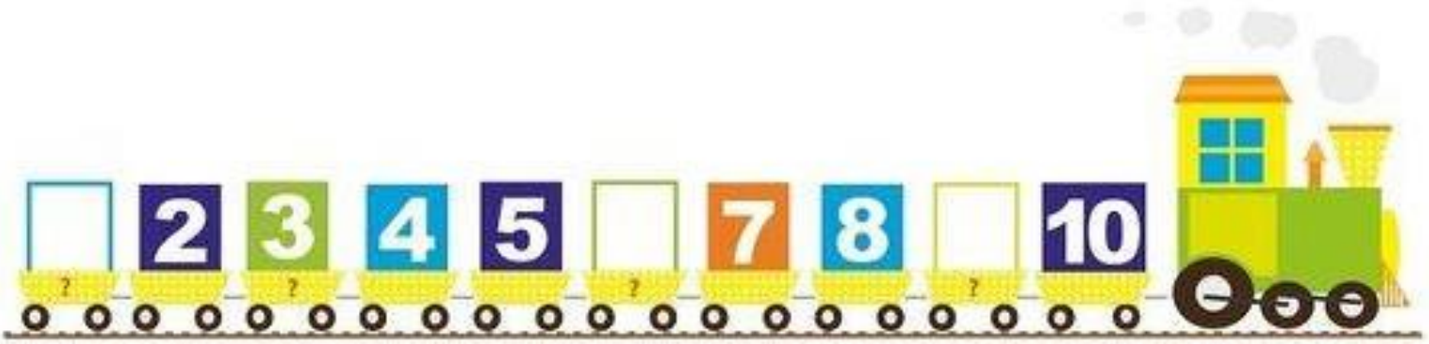

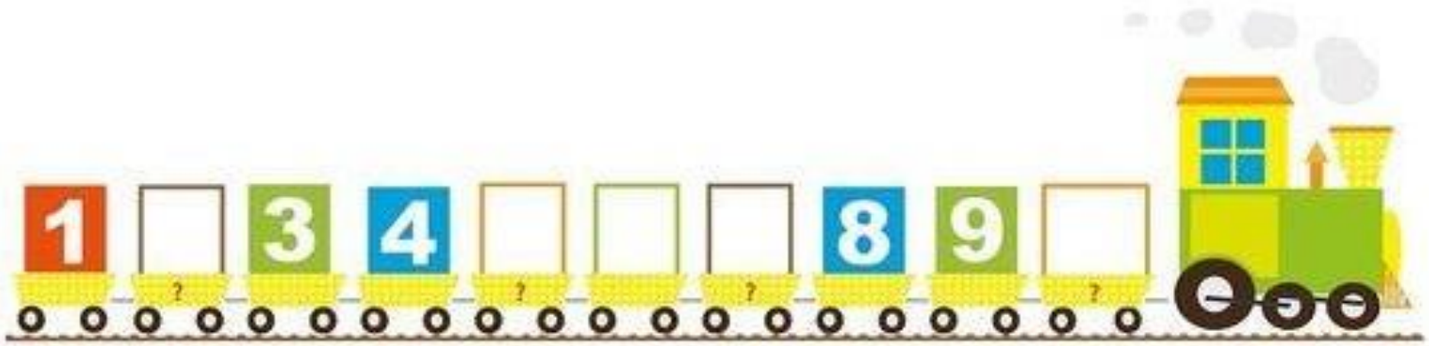

Họ và tên:.....Ngày:.....

PHƯƠNG TIỆN GIAO THÔNG

Bé hãy

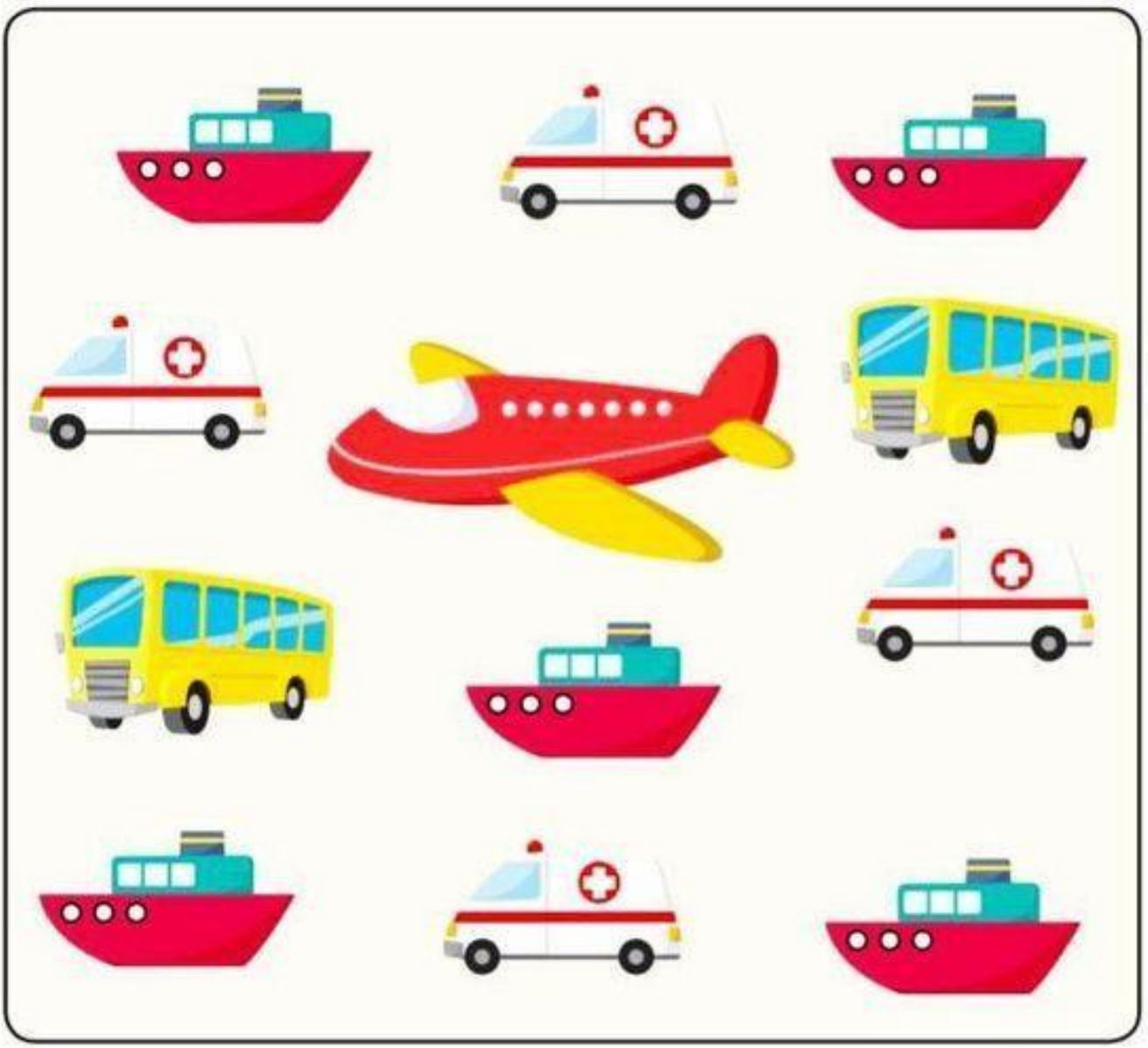

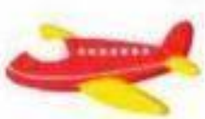

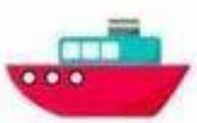

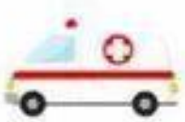

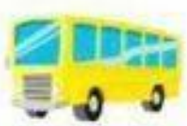

Bé hãy đếm và điền chữ số tương ứng với số lượng các phương tiện giao thông

Họ và tên:.....Ngày:.....

PHƯƠNG TIỆN GIAO THÔNG

Bé hãy

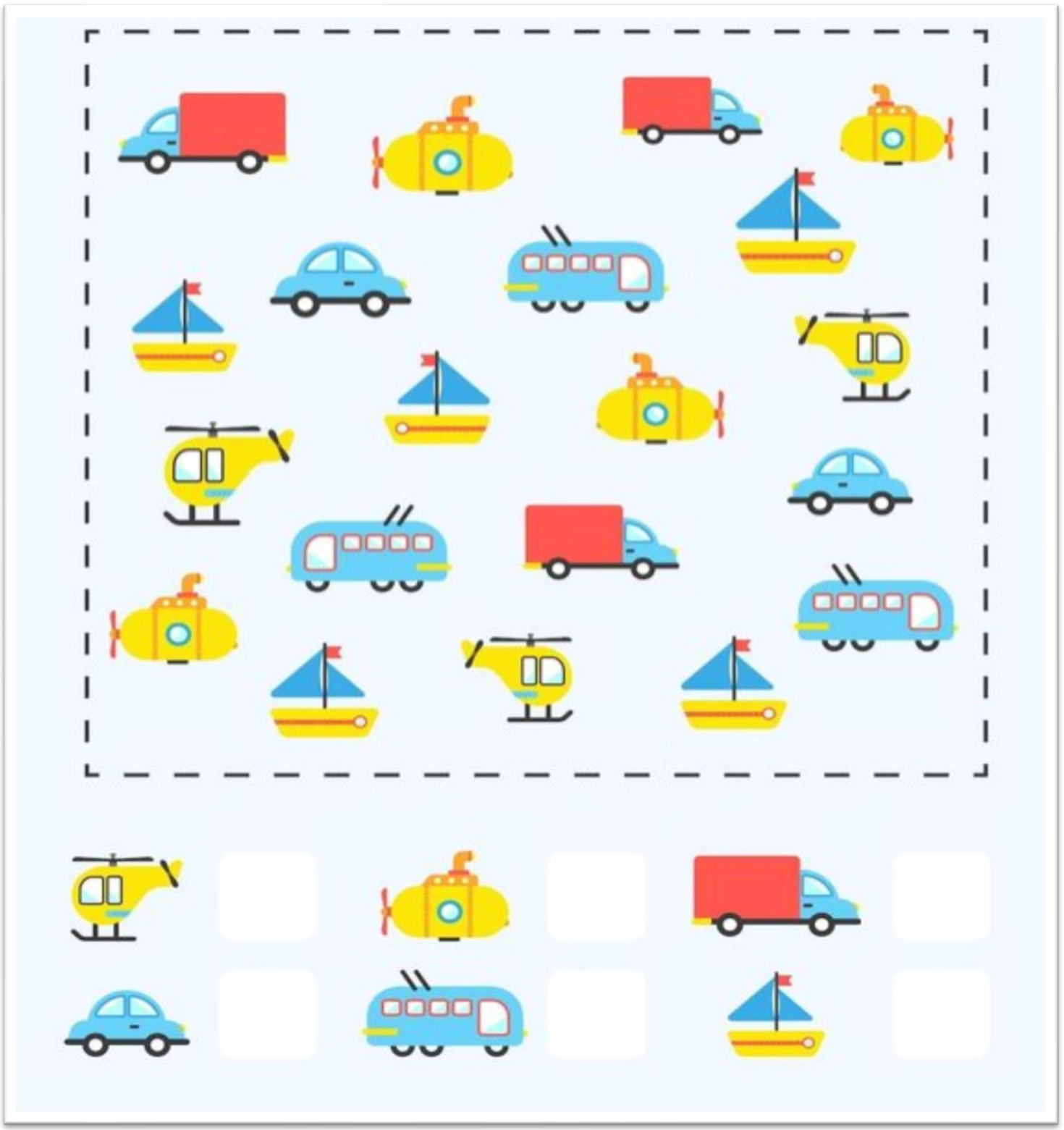

Bé hãy đếm và điền chữ số tương ứng với số lượng các phương tiện giao thông

Họ và tên:.....Ngày:.....

PHƯƠNG TIỆN GIAO THÔNG

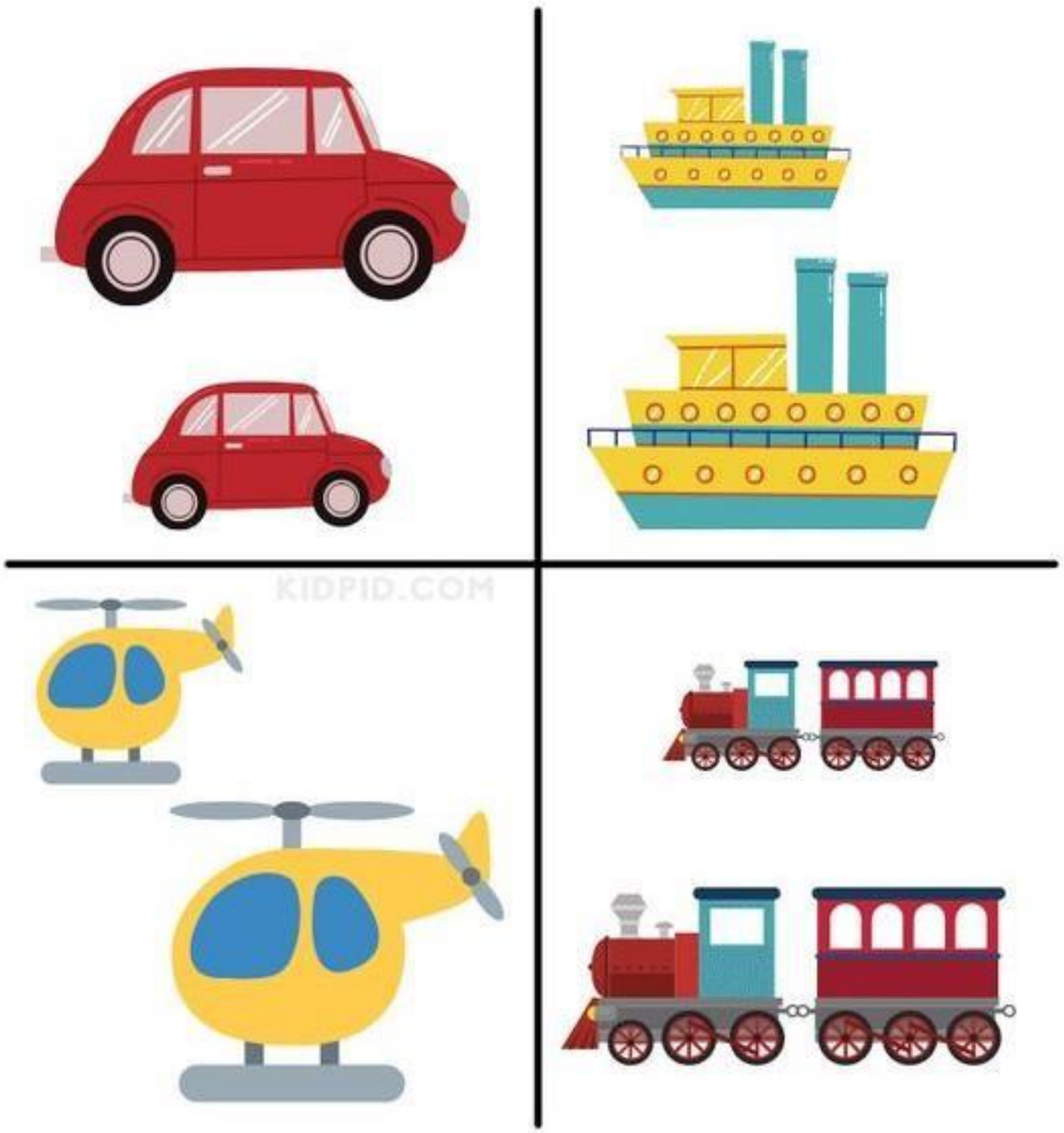

Bé hãy

Bé hãy tìm và khoanh tròn phương tiện giao thông to hơn nhé

Họ và tên:.....Ngày:.....

PHƯƠNG TIỆN GIAO THÔNG

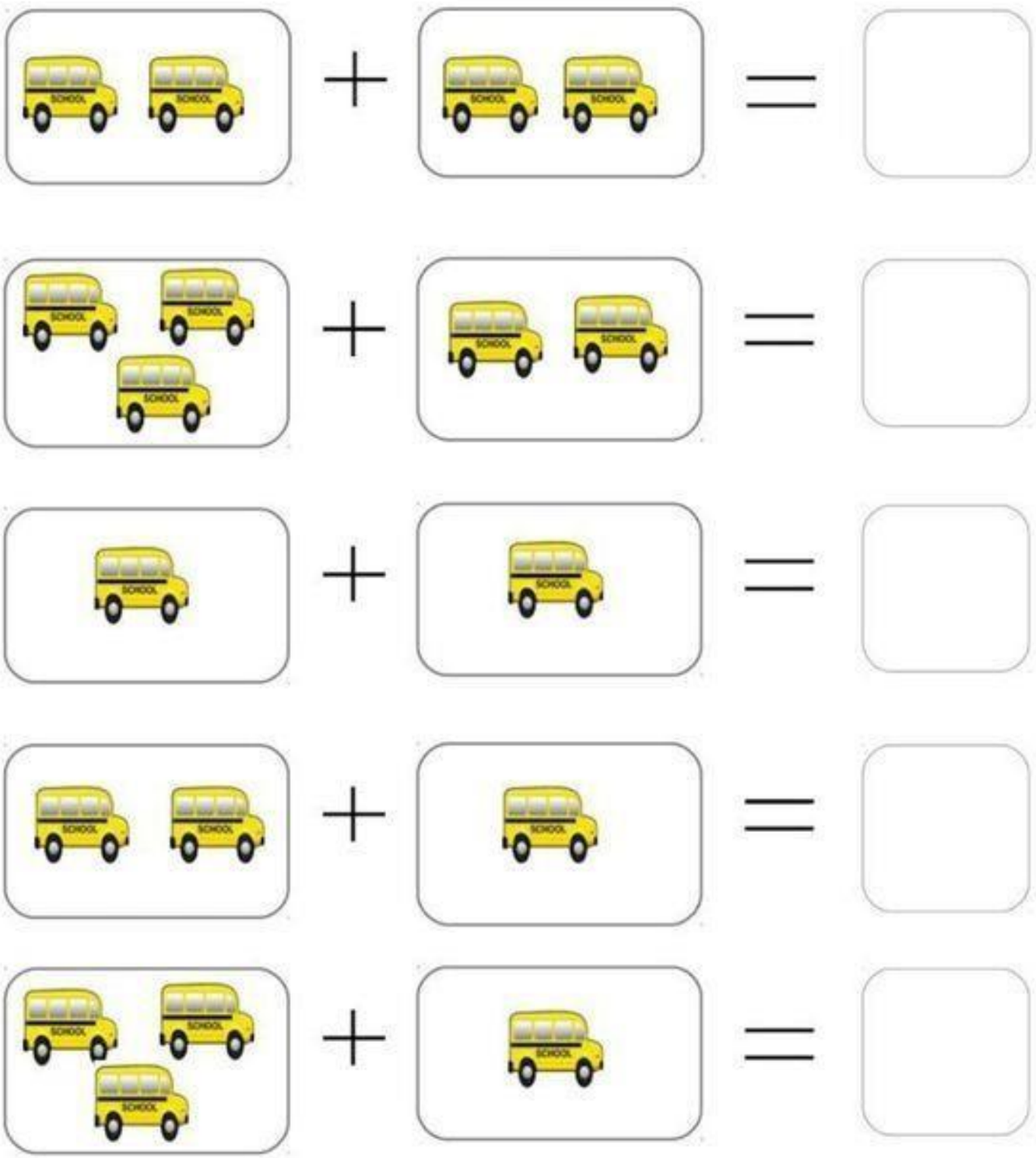

Bé hãy

Bé hãy tập làm phép tính sau:

Họ và tên:.....Ngày:.....

PHƯƠNG TIỆN GIAO THÔNG

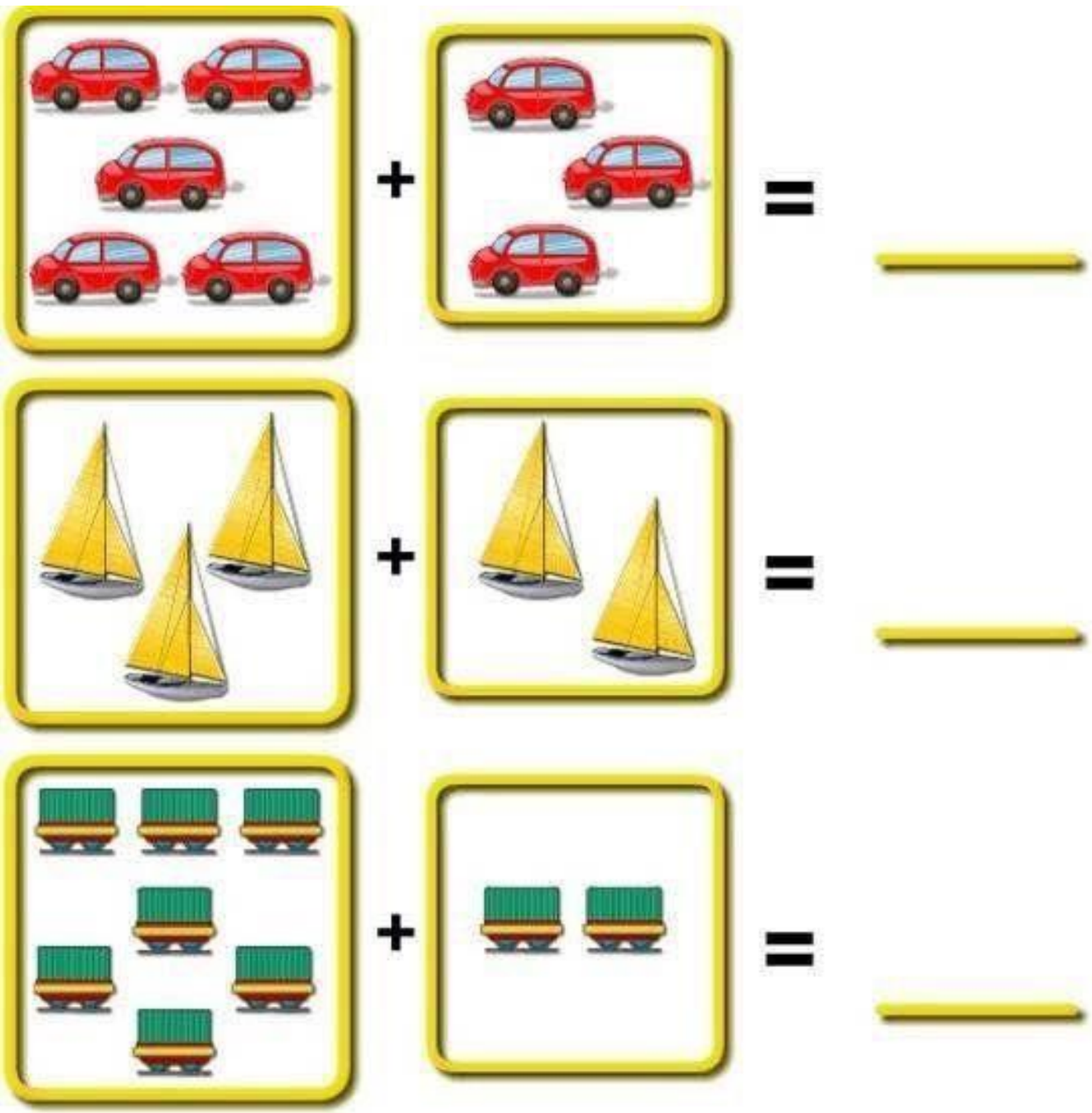

Bé hãy

Bé hãy tập làm phép tính sau:

Họ và tên:.....Ngày:.....

PHƯƠNG TIỆN GIAO THÔNG

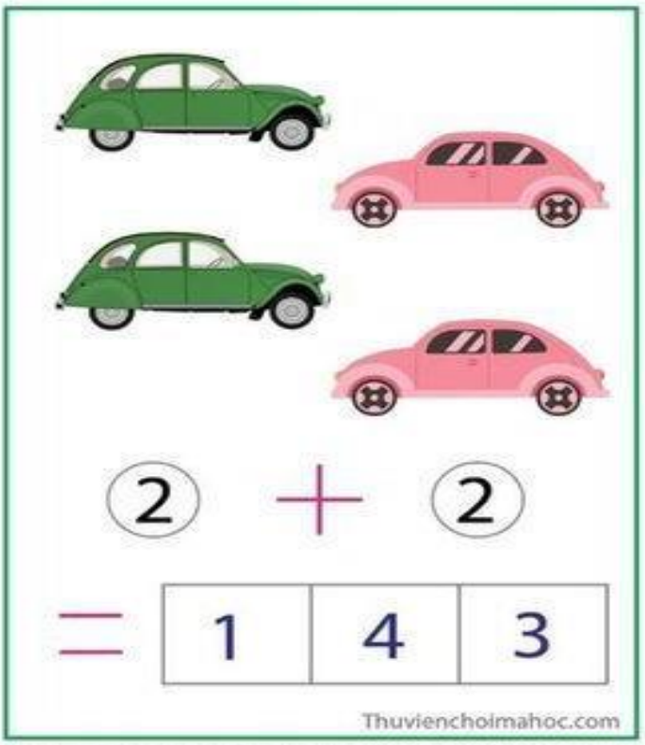

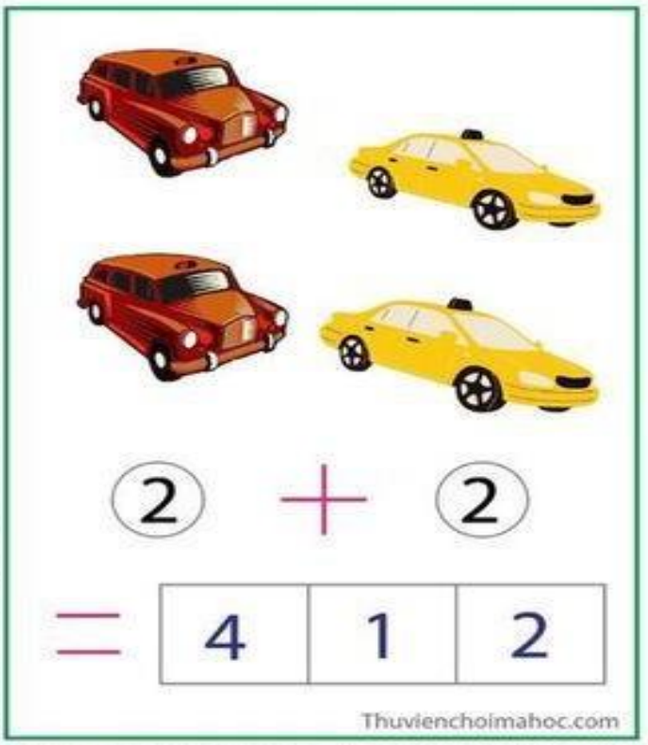

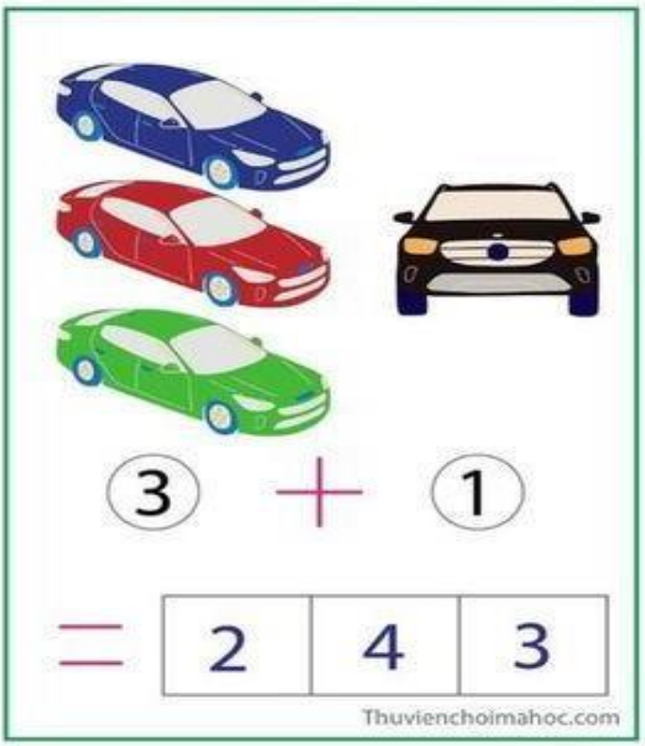

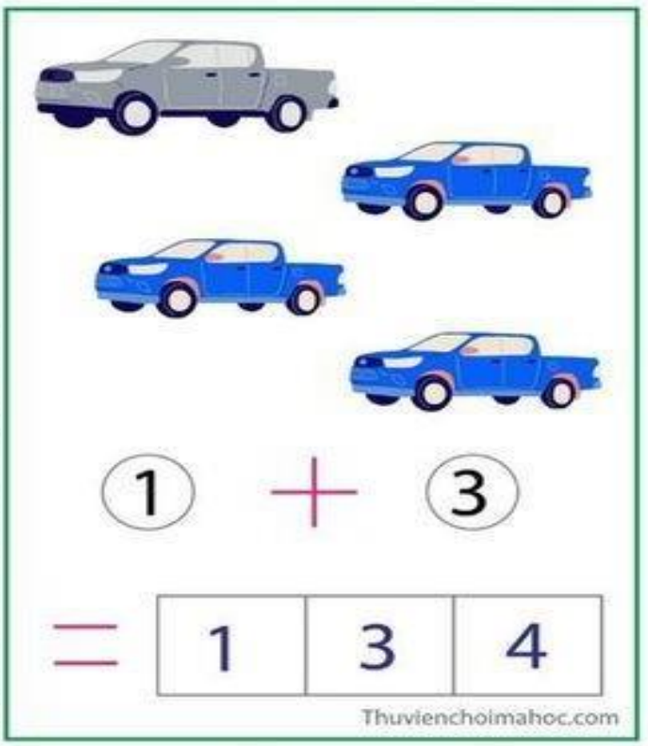

Bé hãy

Bé hãy khoanh tròn vào đáp án đúng

Họ và tên:.....Ngày:.....

PHƯƠNG TIỆN GIAO THÔNG

Bé hãy

Bé hãy khoanh tròn vào đáp án đúng

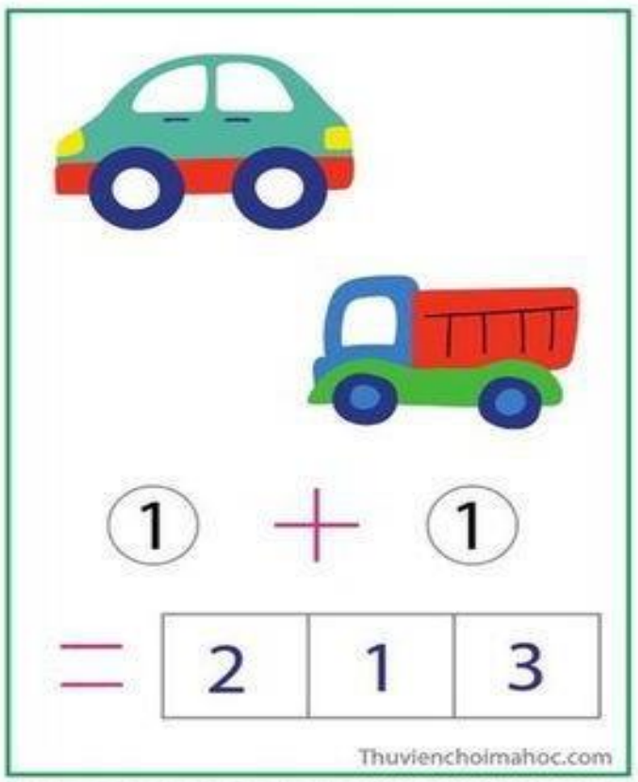

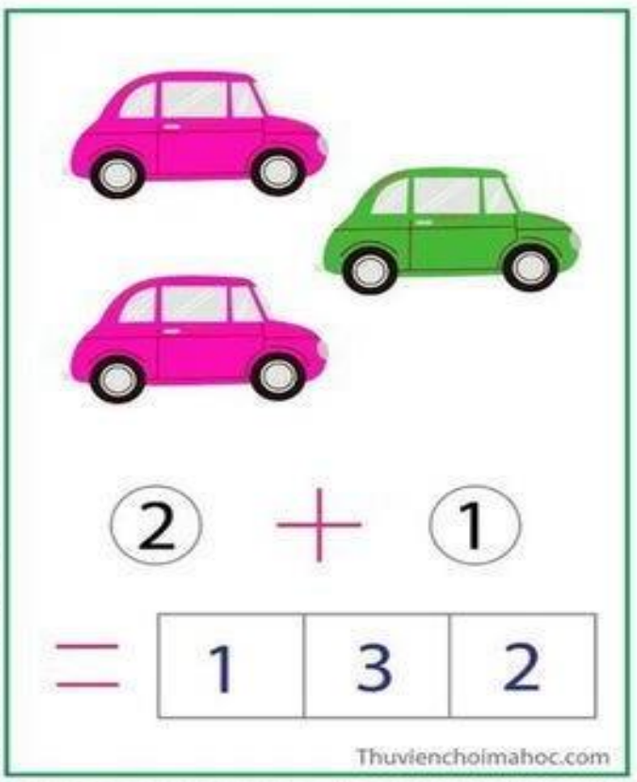

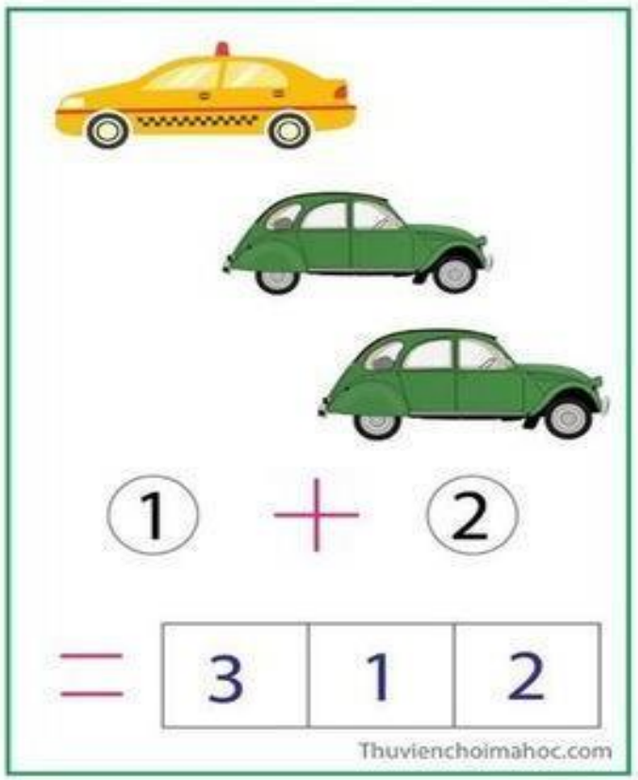

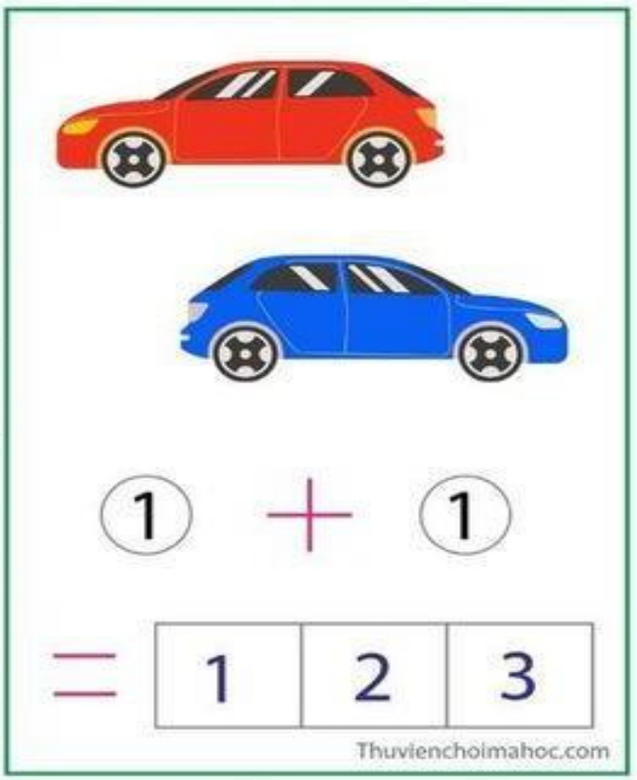

Họ và tên:.....Ngày:.....

PHƯƠNG TIỆN GIAO THÔNG

Bé hãy

Bé hãy khoanh tròn vào đáp án đúng

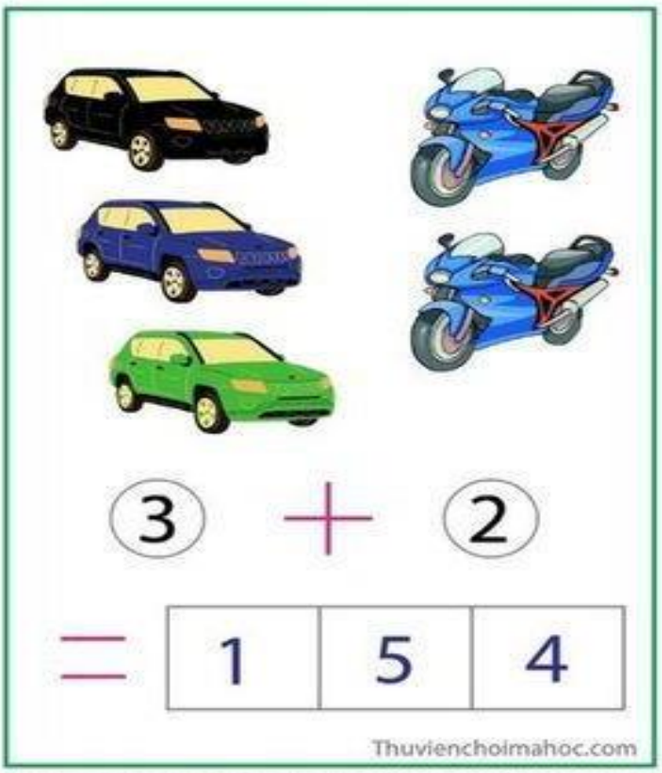

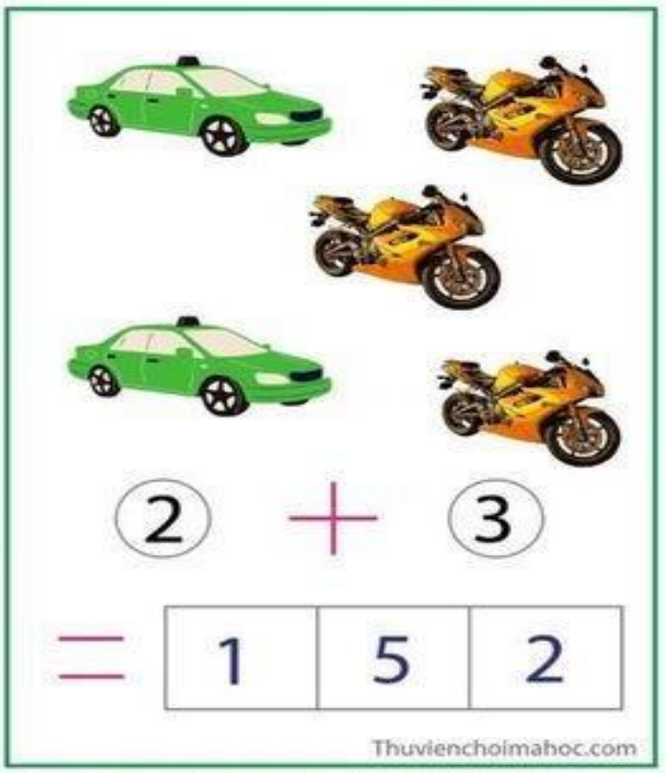

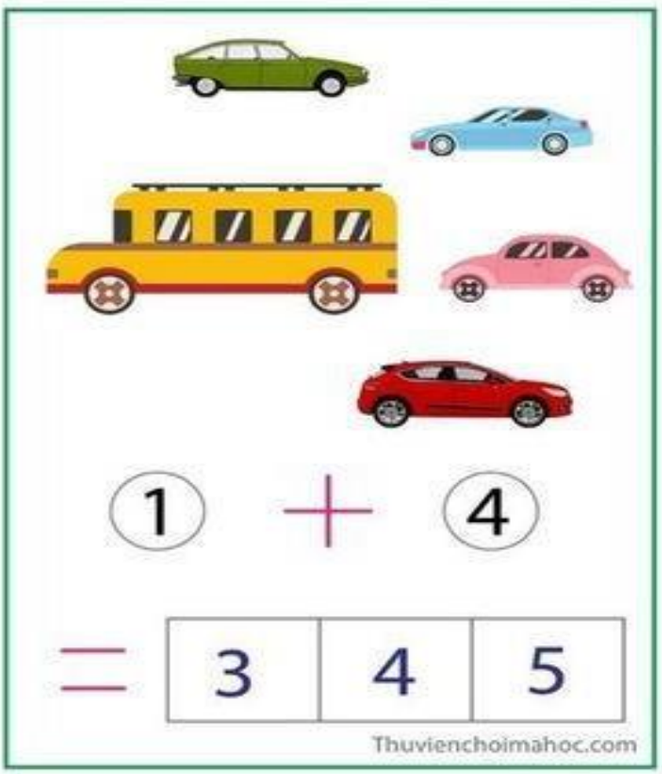

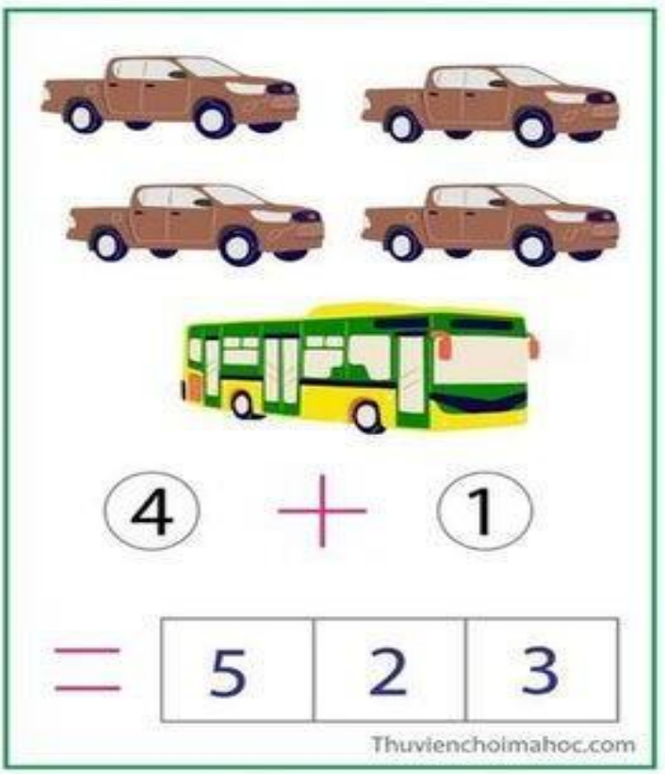

Họ và tên:.....Ngày:.....

PHƯƠNG TIỆN GIAO THÔNG

Bé hãy

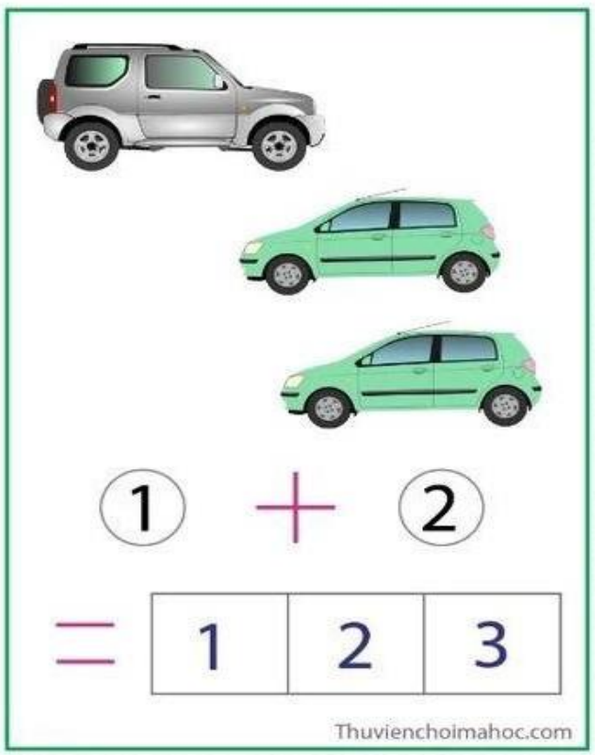

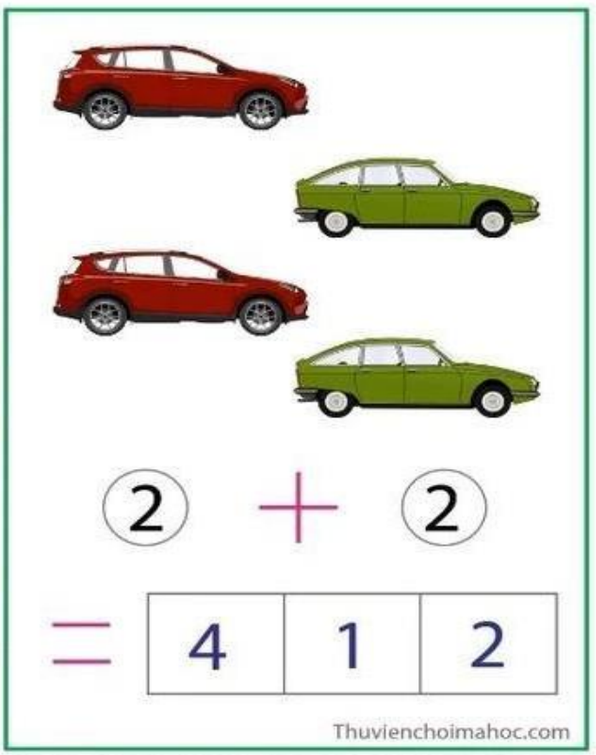

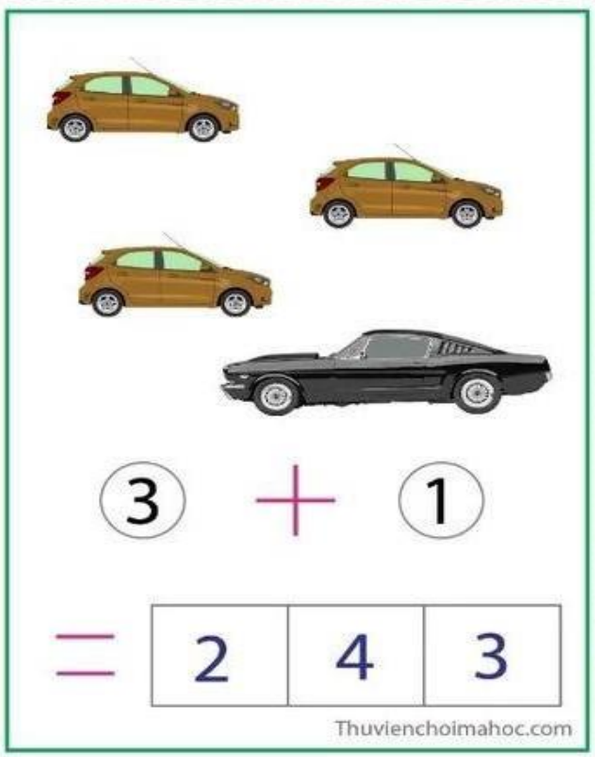

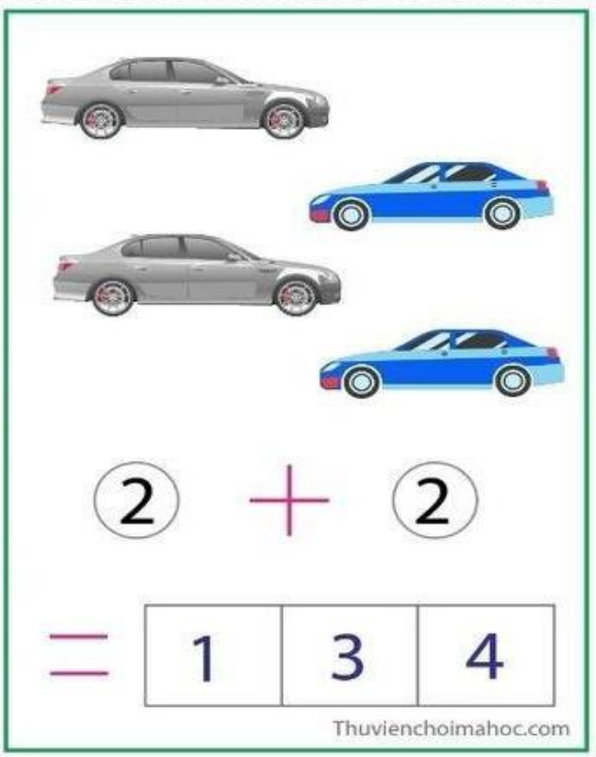

Bé hãy khoanh tròn vào đáp án đúng

Họ và tên:.....Ngày:.....

PHƯƠNG TIỆN GIAO THÔNG

Bé hãy

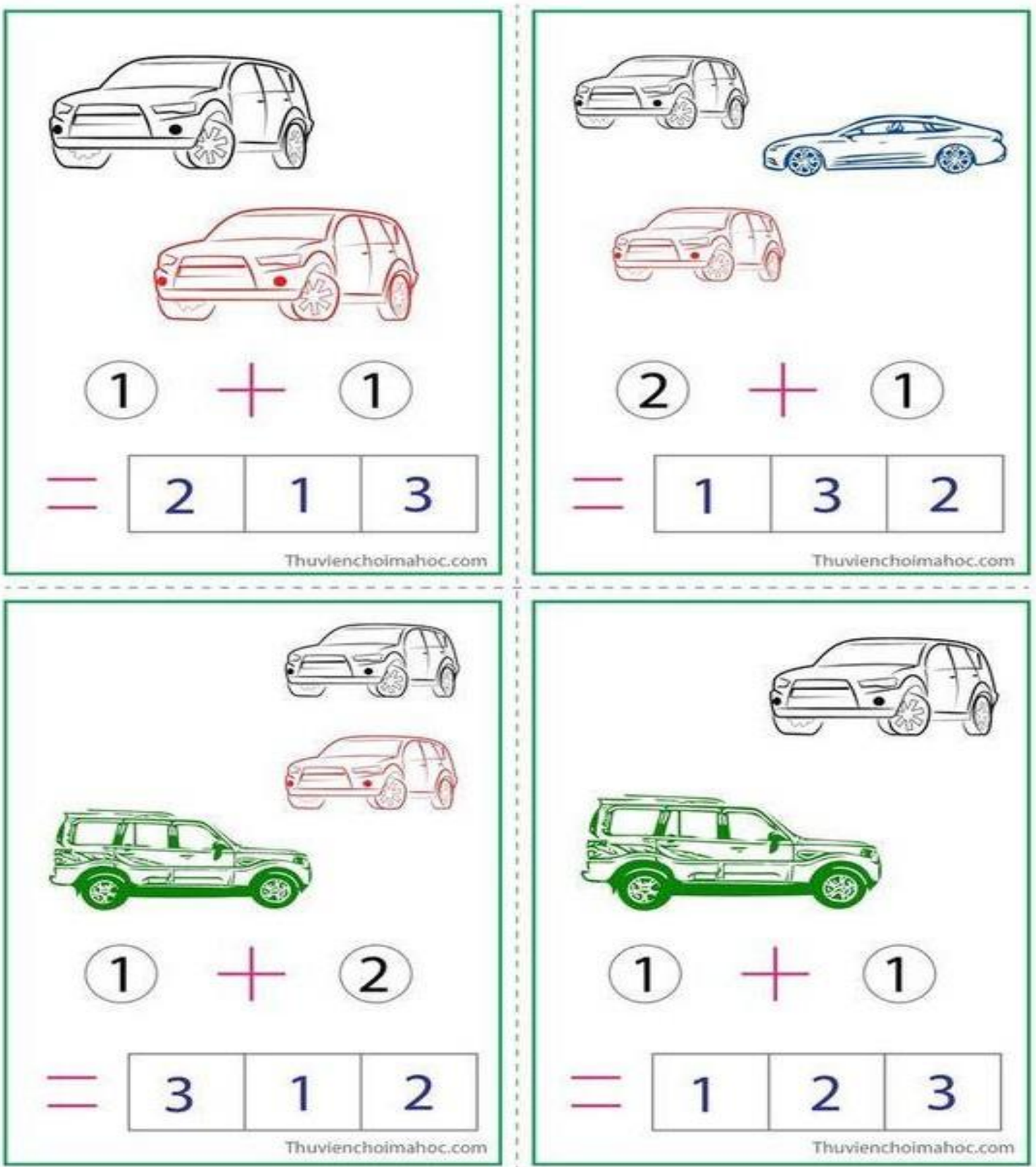

Bé hãy khoanh tròn vào đáp án đúng

Họ và tên:.....Ngày:.....

PHƯƠNG TIỆN GIAO THÔNG

Bé hãy

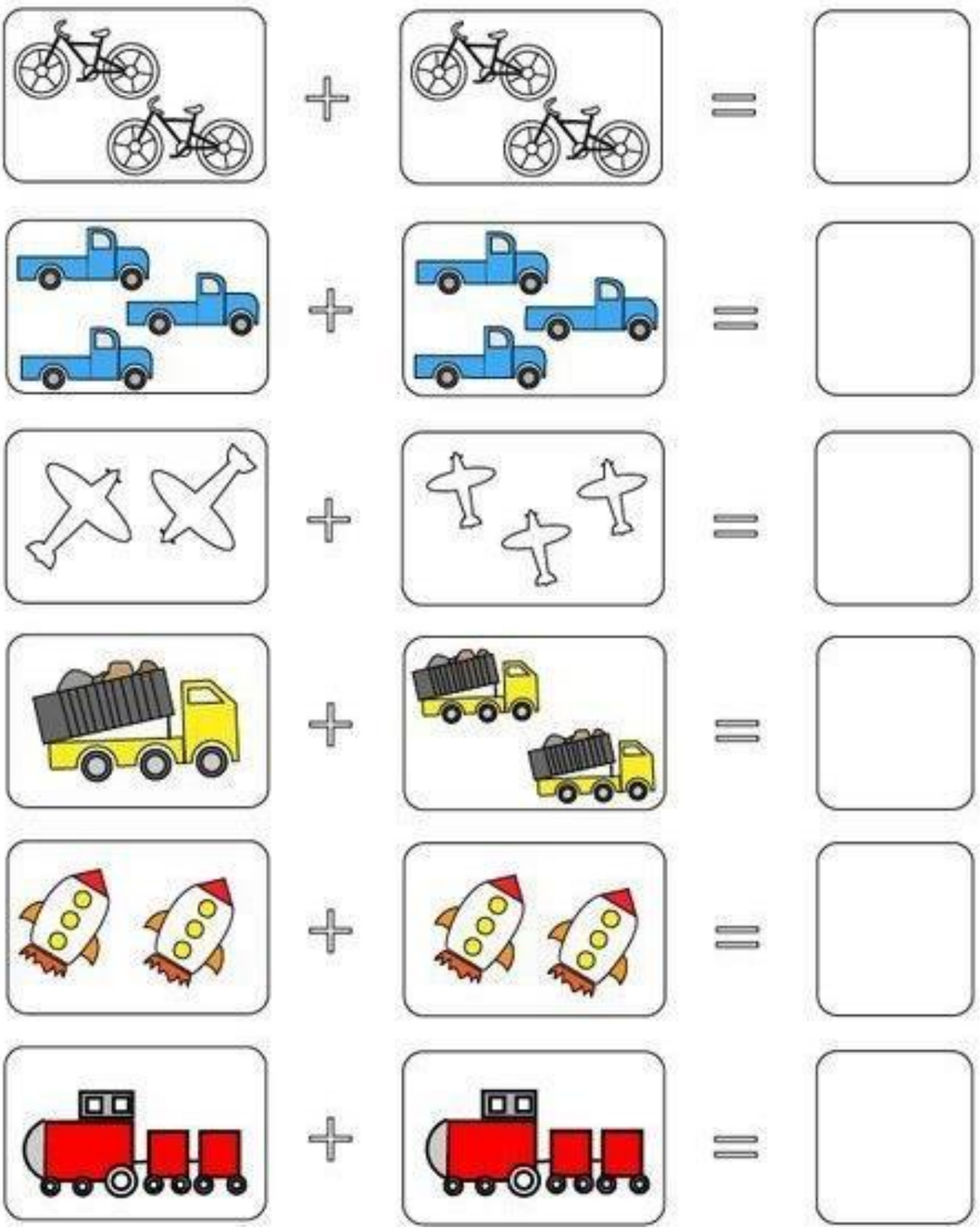

Bé hãy tập làm phép tính sau:

Họ và tên:.....Ngày:.....

PHƯƠNG TIỆN GIAO THÔNG

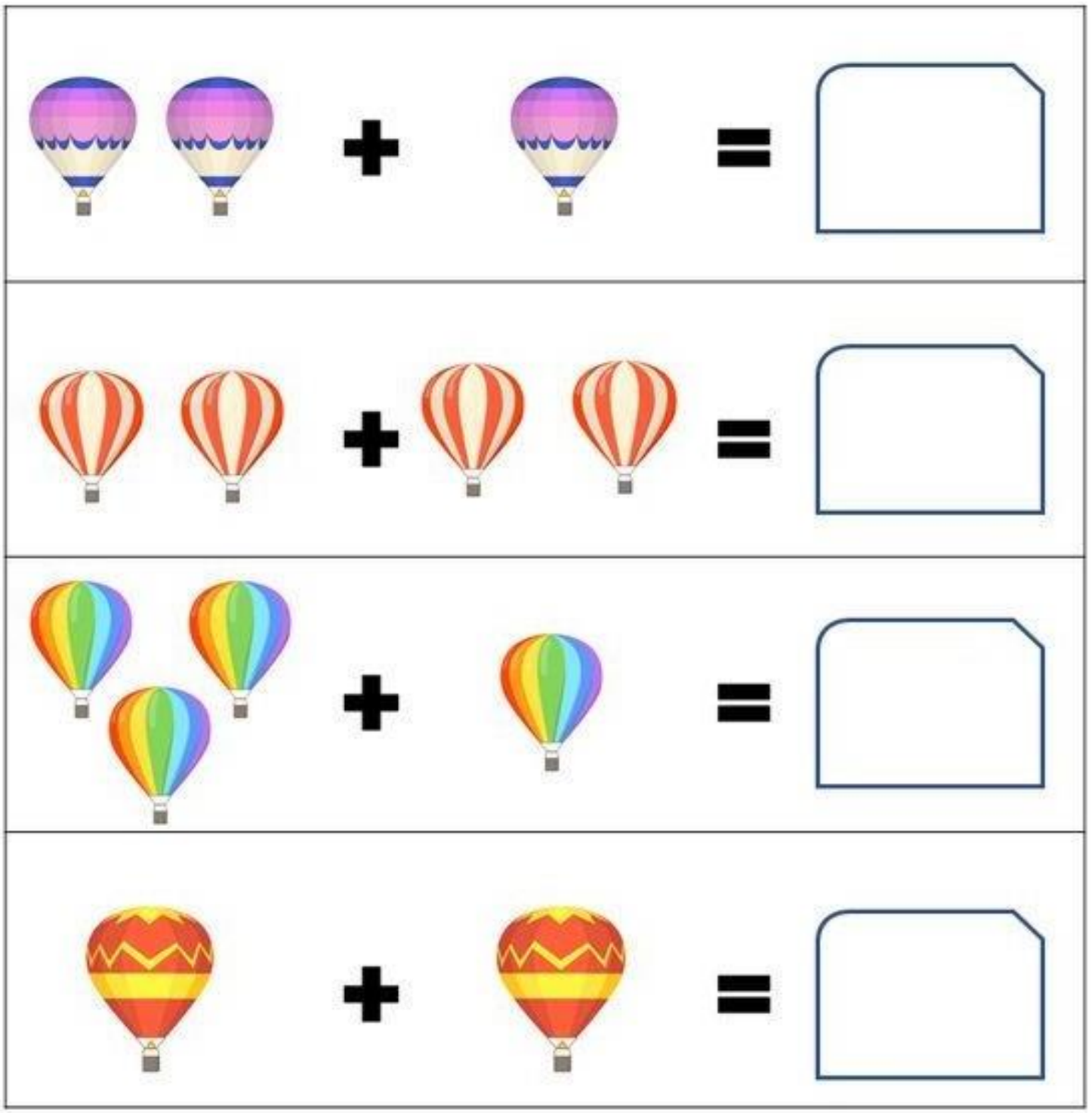

Bé hãy

Bé hãy tập làm phép tính sau:

Họ và tên:.....Ngày:.....

PHƯƠNG TIỆN GIAO THÔNG

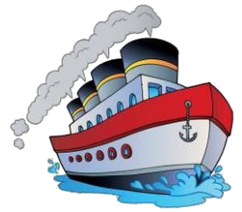

Bé hãy khoanh tròn vào chữ số tương ứng với số lượng:

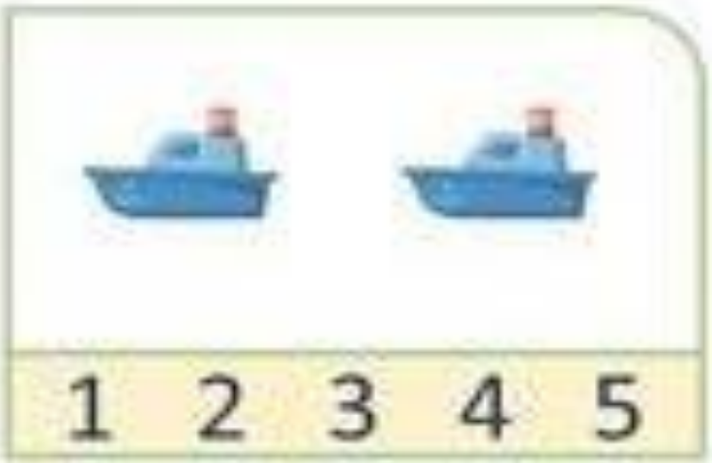

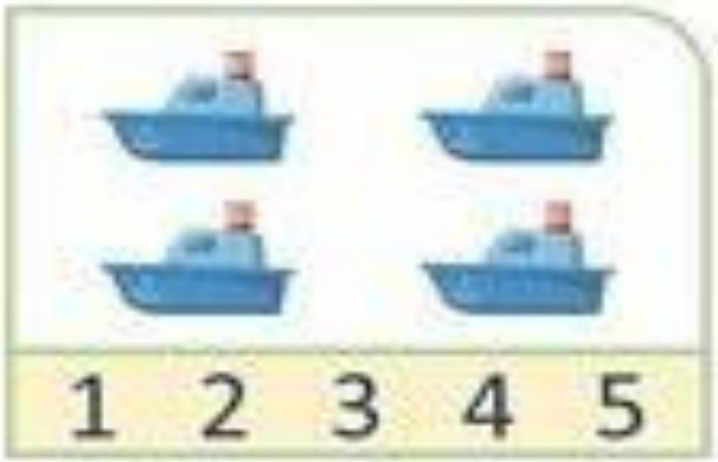

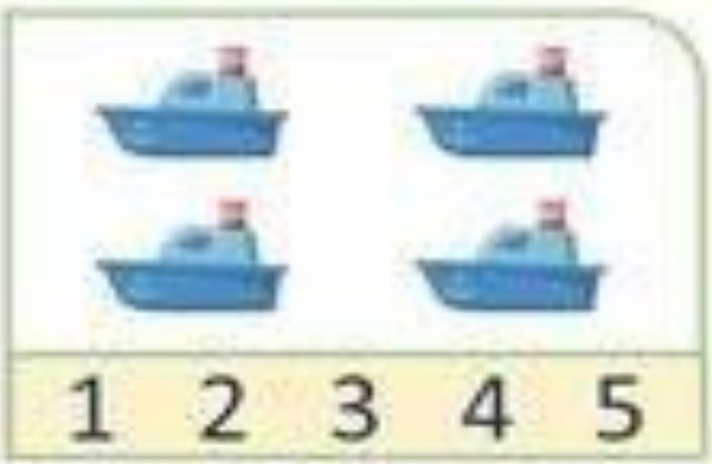

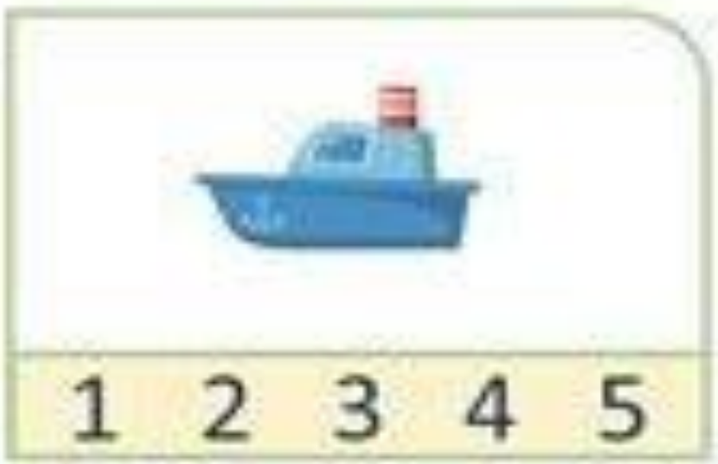

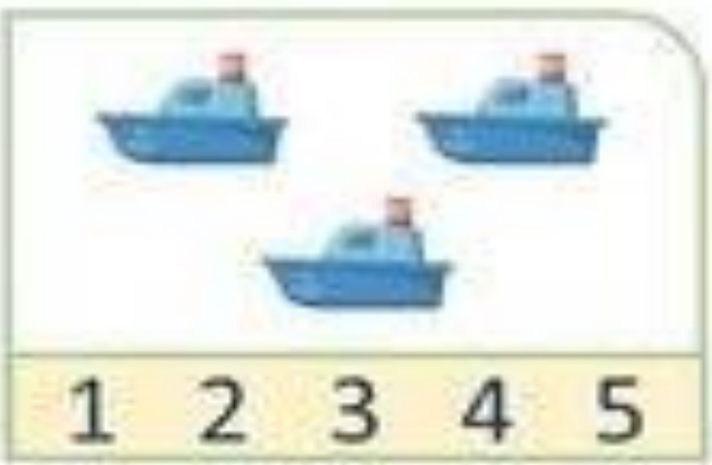

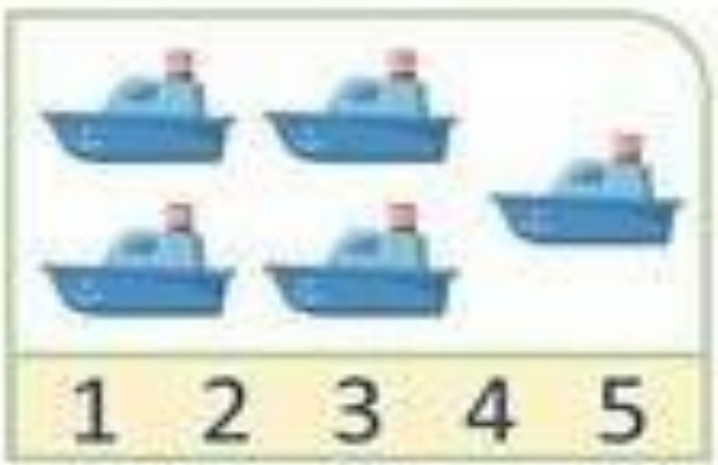

Họ và tên:.....Ngày:.....

PHƯƠNG TIỆN GIAO THÔNG

Bé hãy

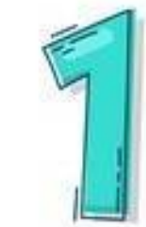

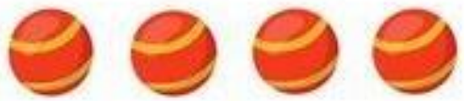

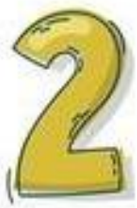

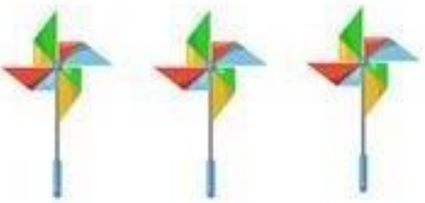

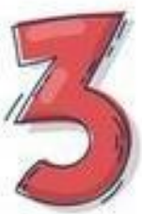

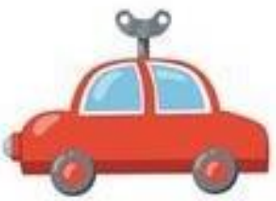

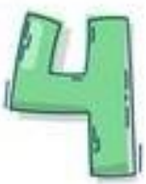

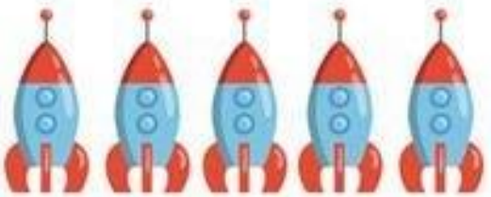

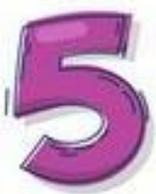

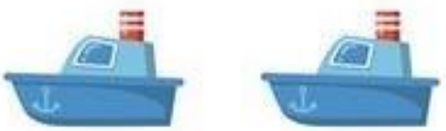

Bé hãy đếm và nối chữ số tương ứng:

Họ và tên:.....Ngày:.....

PHƯƠNG TIỆN GIAO THÔNG

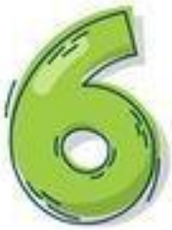

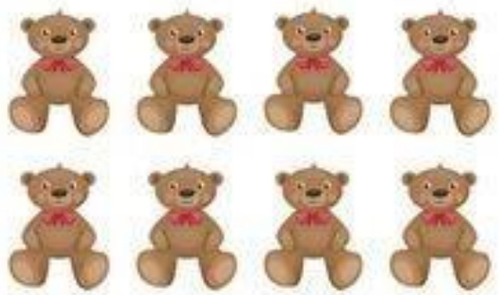

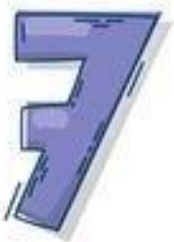

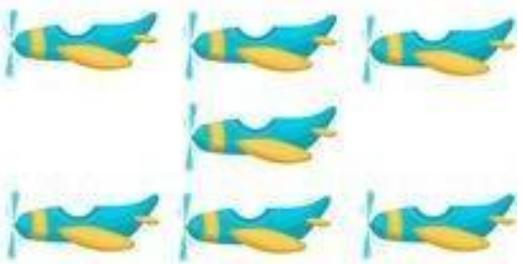

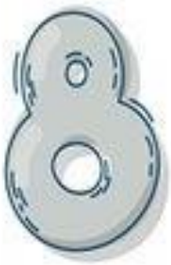

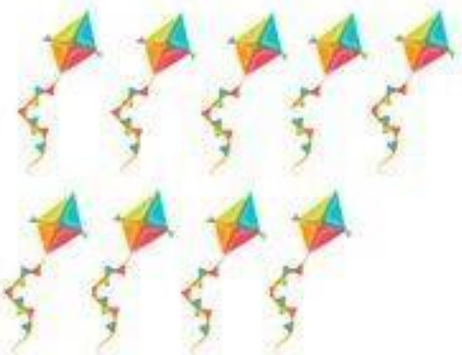

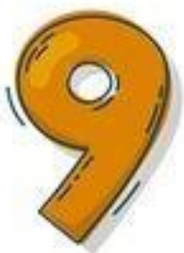

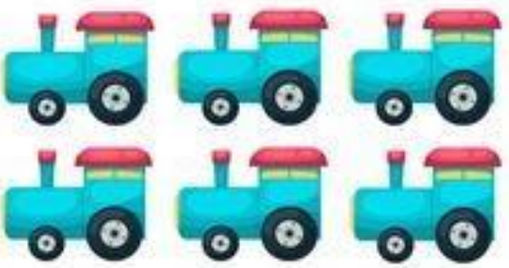

Bé hãy

Bé hãy đếm và nối chữ số tương ứng: