NHIỆT LIỆT CHÀO MỪNG
CÁC THẦY CÔ VỀ DỰ LỚP, THĂM LỚP

Toán

Bài 7: Hình vuông, hình tròn, hình tam giác, hình chữ nhật (tiết 1)

Giáo viên : Phạm Mai Ly

Trường : Tiểu học An Tiến – An Lão

Năm học: 2024 - 2025

KHỞI ĐỘNG

Hope
COMMUNITY
RESOURCES

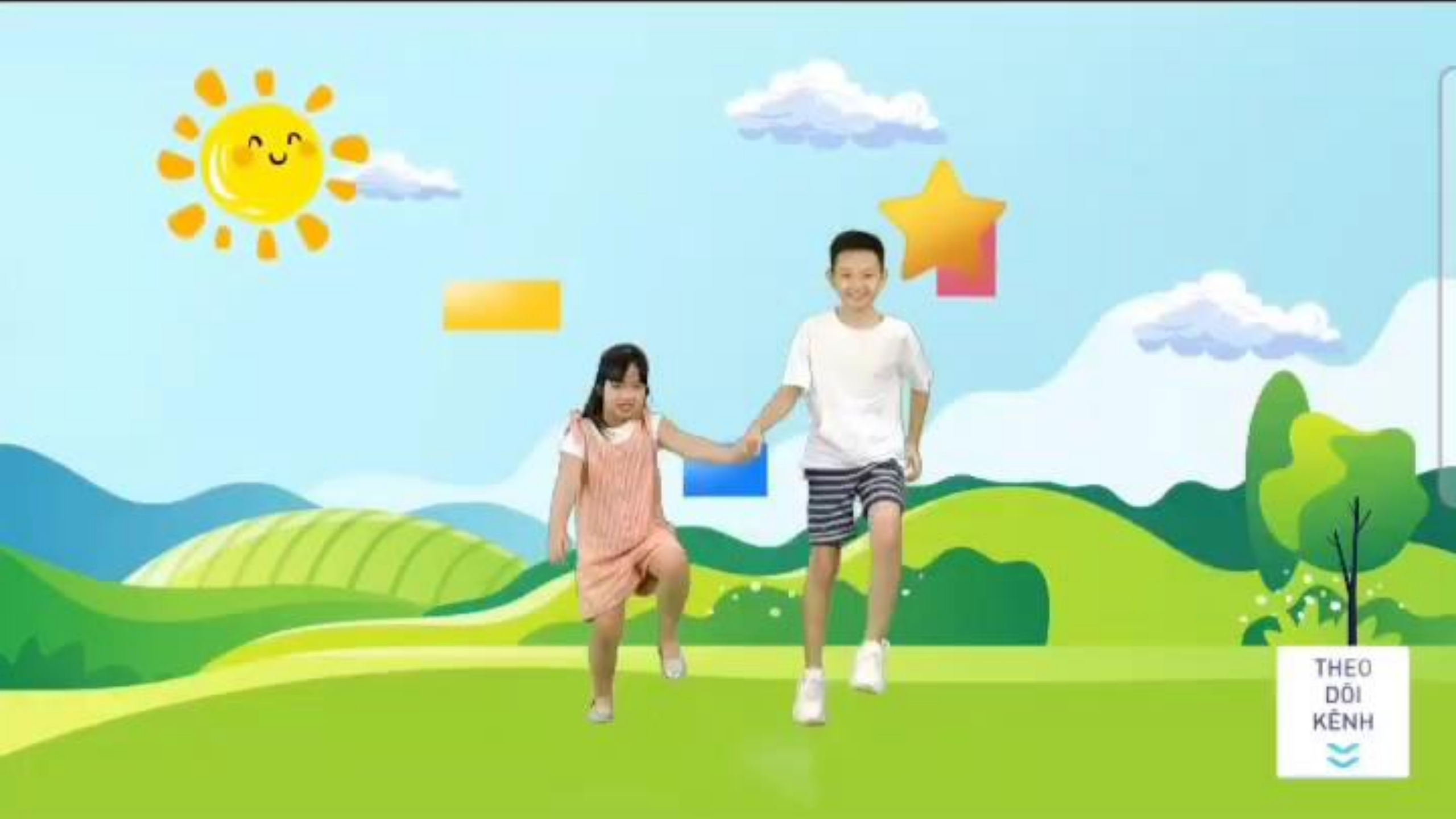
THEO
DÕI
KÊNH

Chủ đề 2:
Làm quen với một số hình phẳng

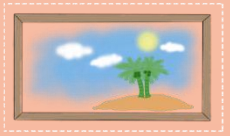
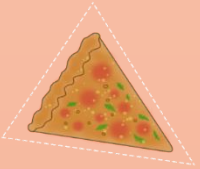
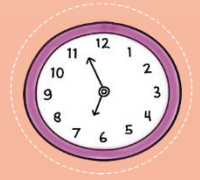
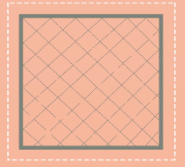

Bài 7: Hình vuông, hình tròn, hình tam giác, hình chữ nhật (*Tiết 1*)

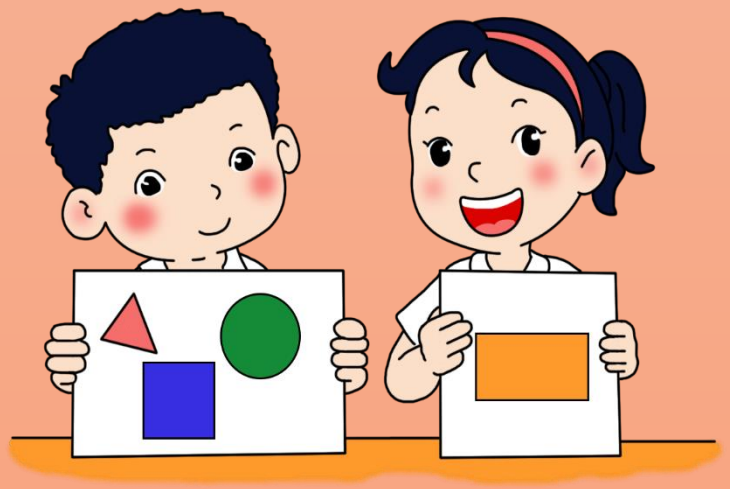

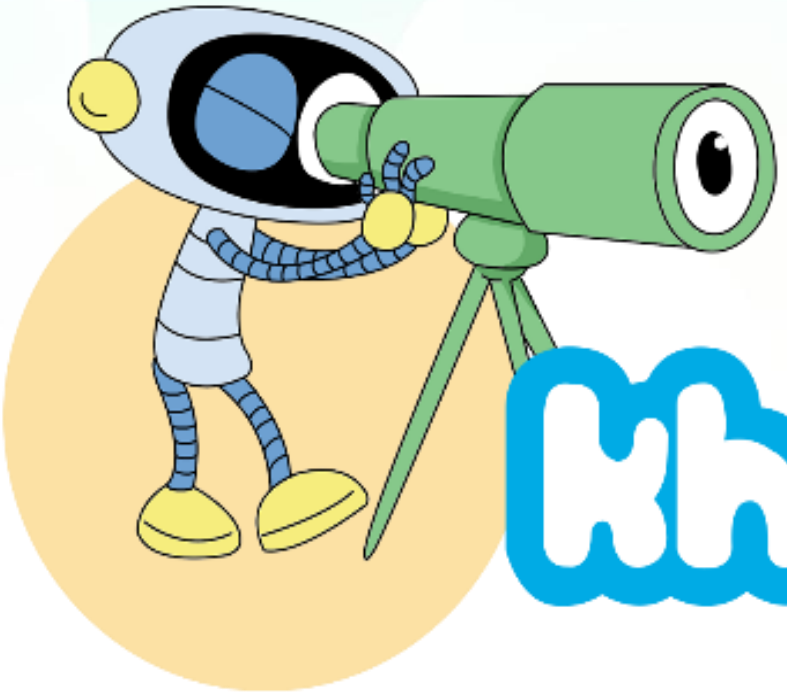

Khám phá

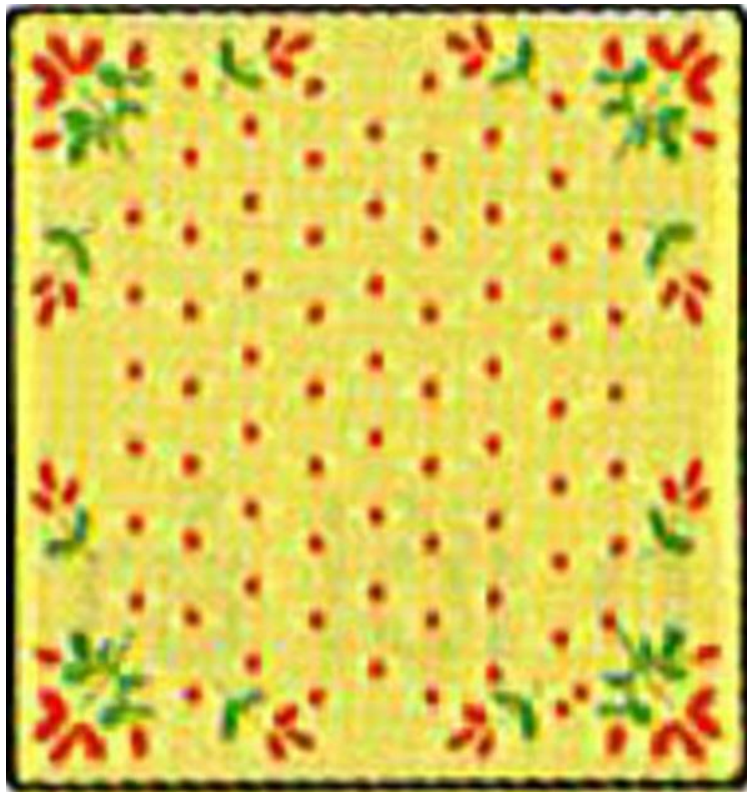

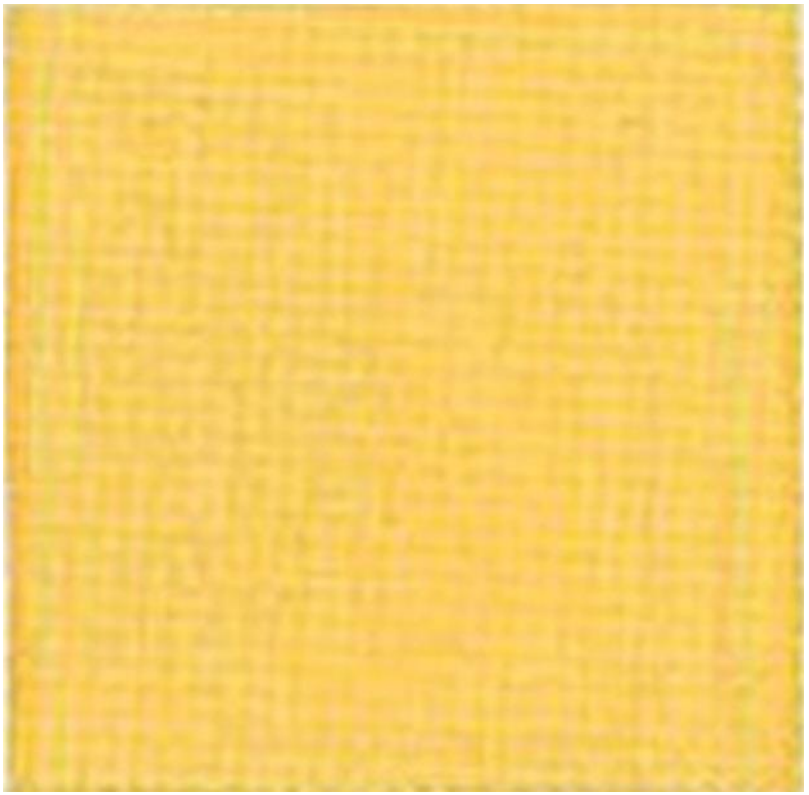

Hình vuông

Hình vuông

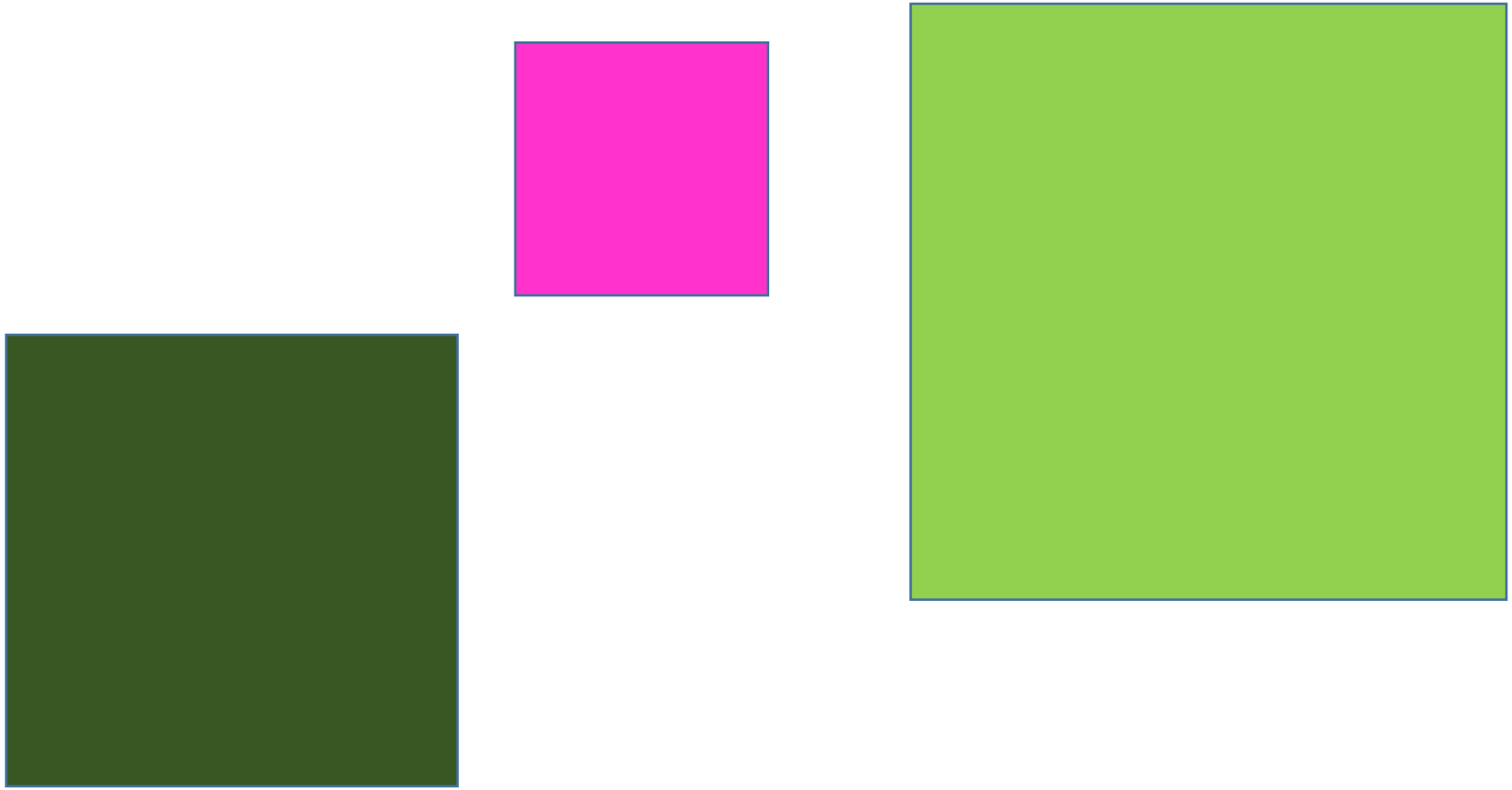

Khám phá

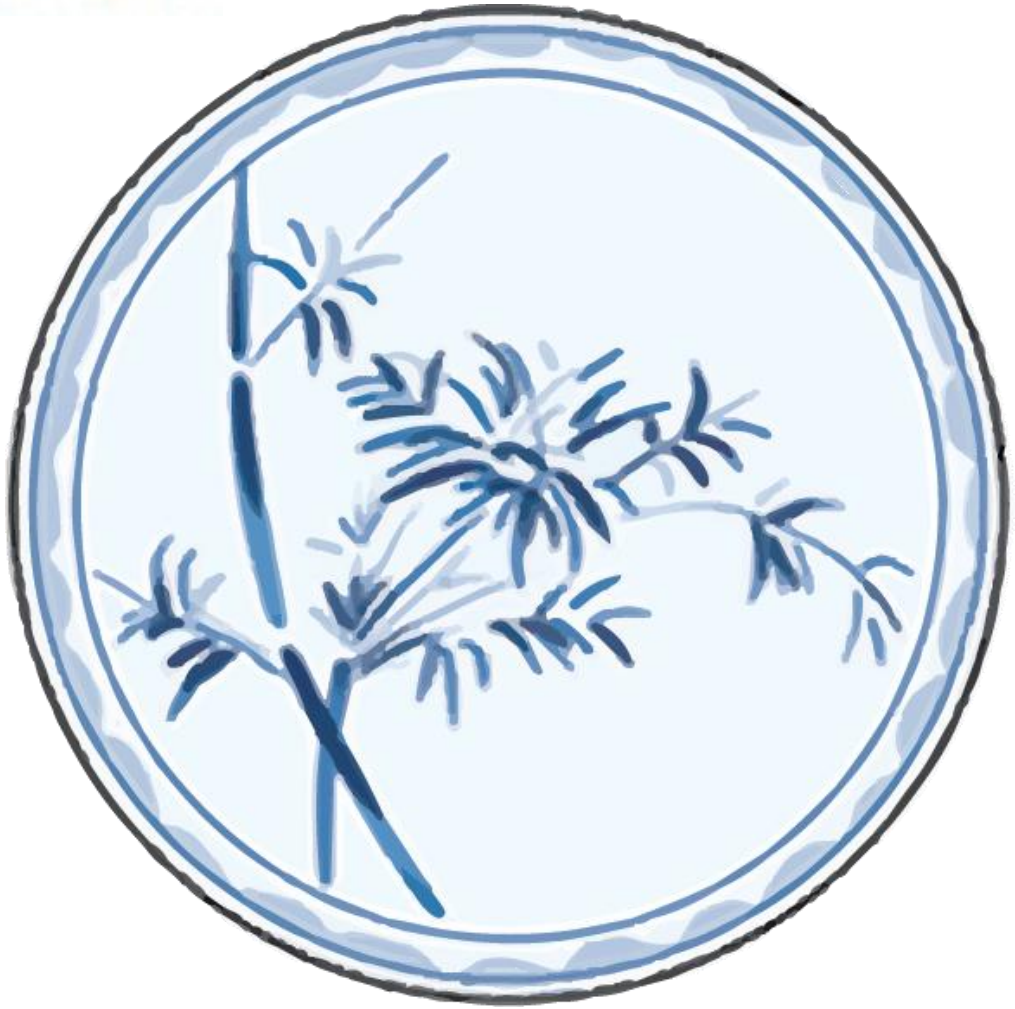

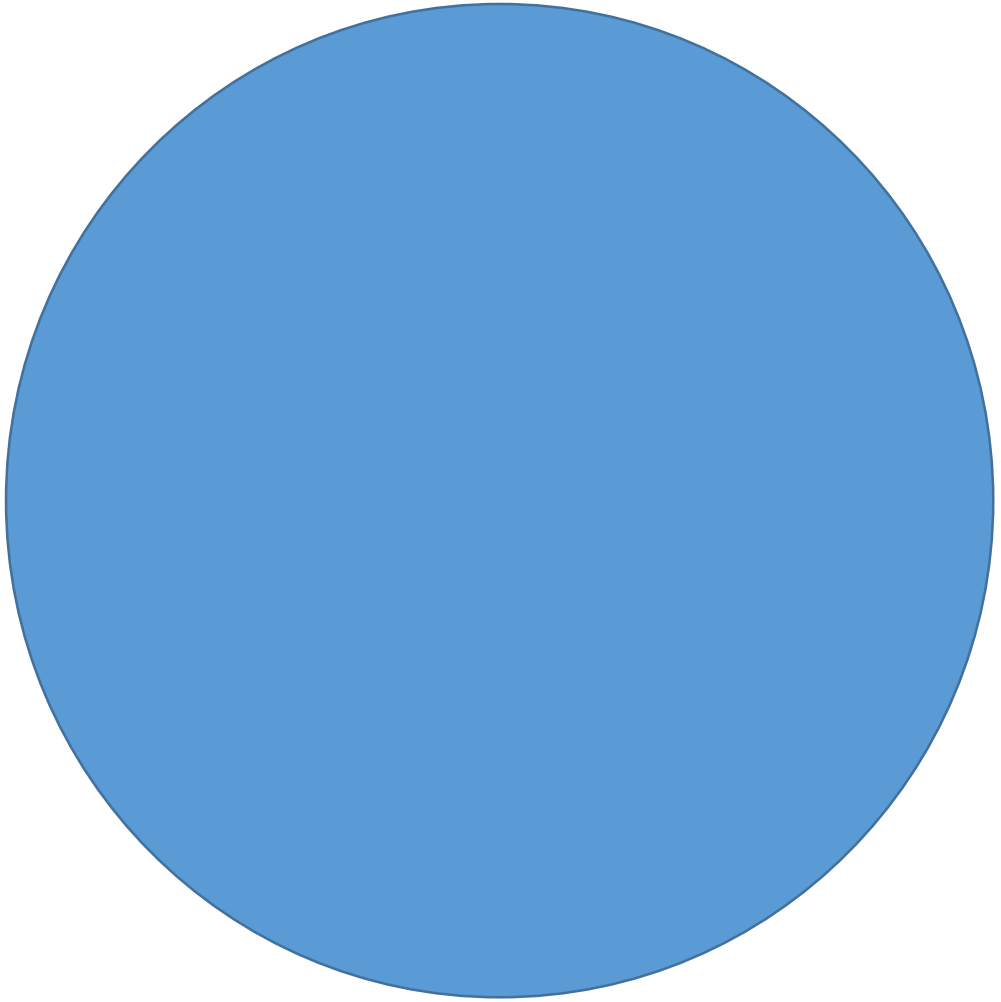

Hình tròn

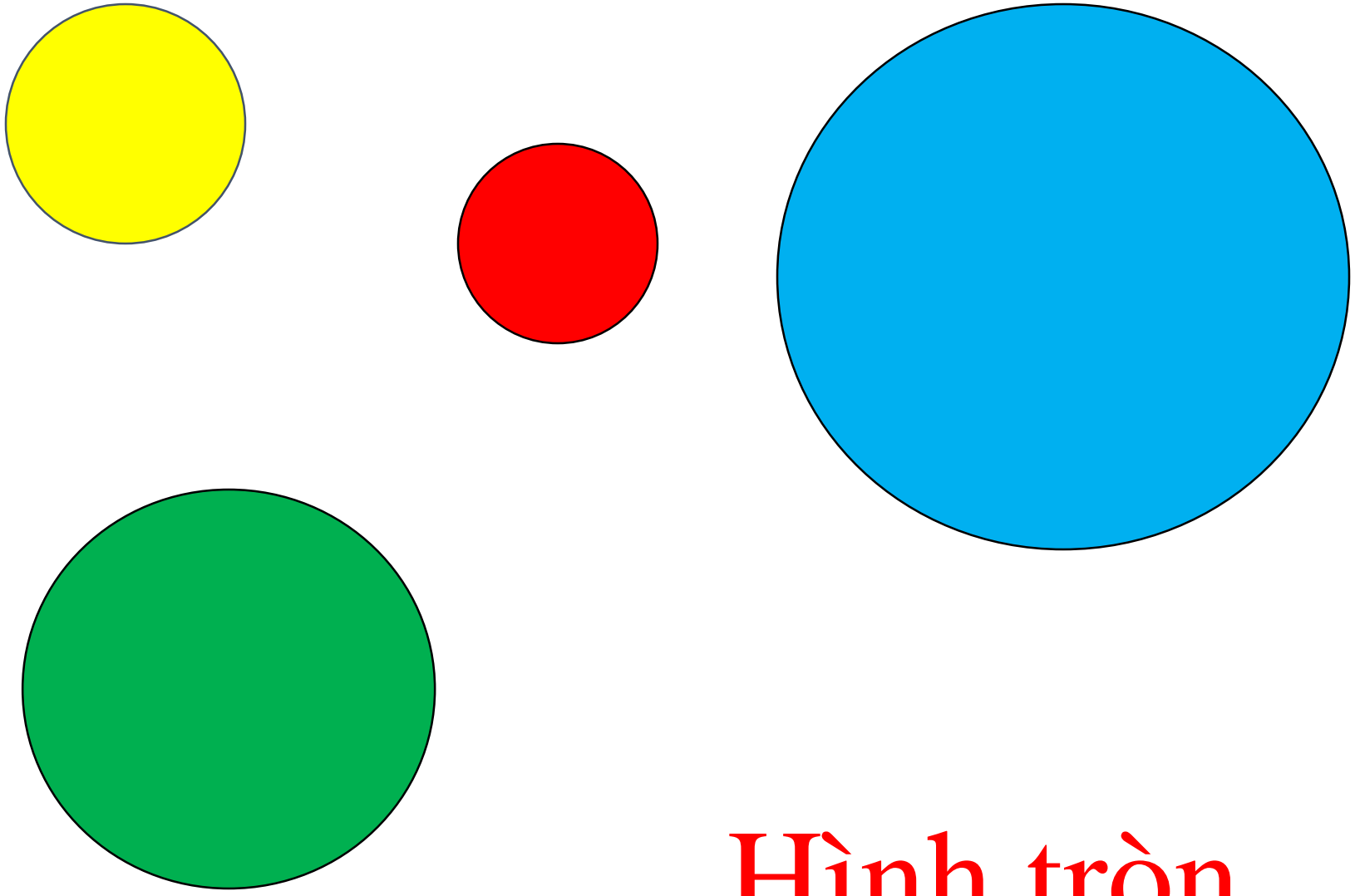

Hình tròn

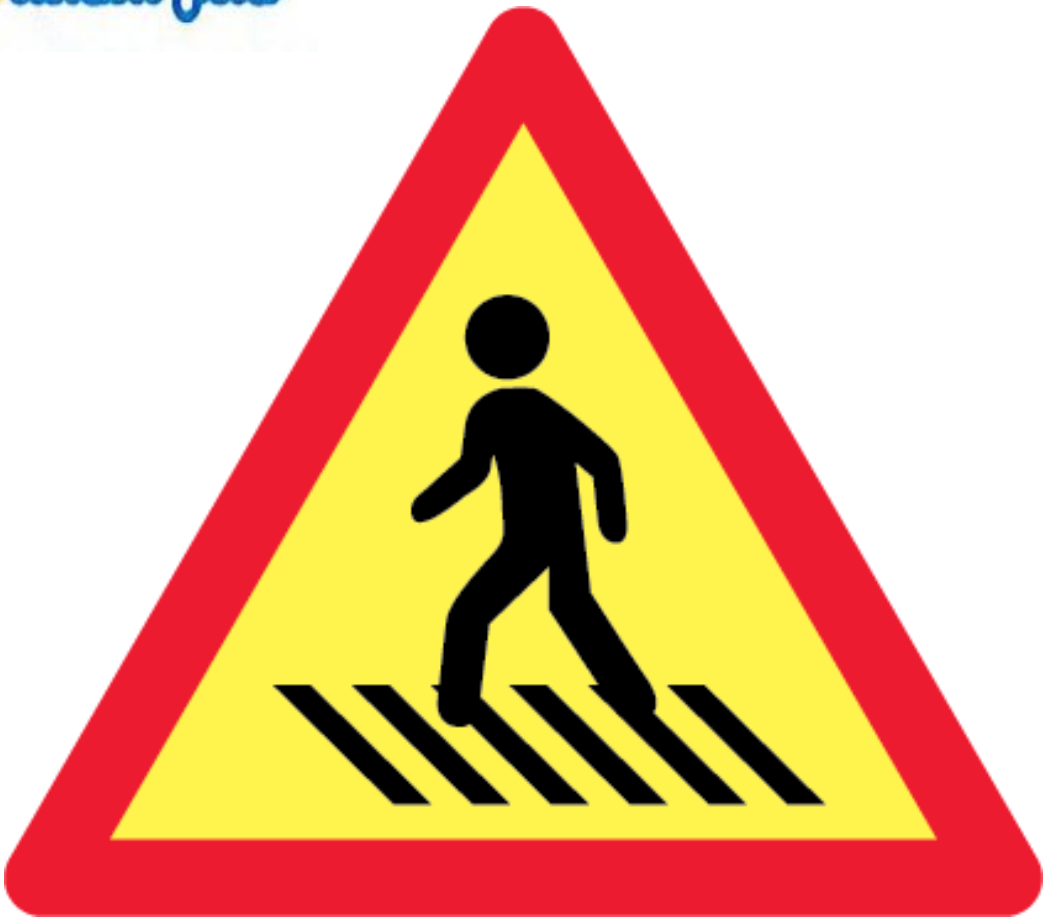

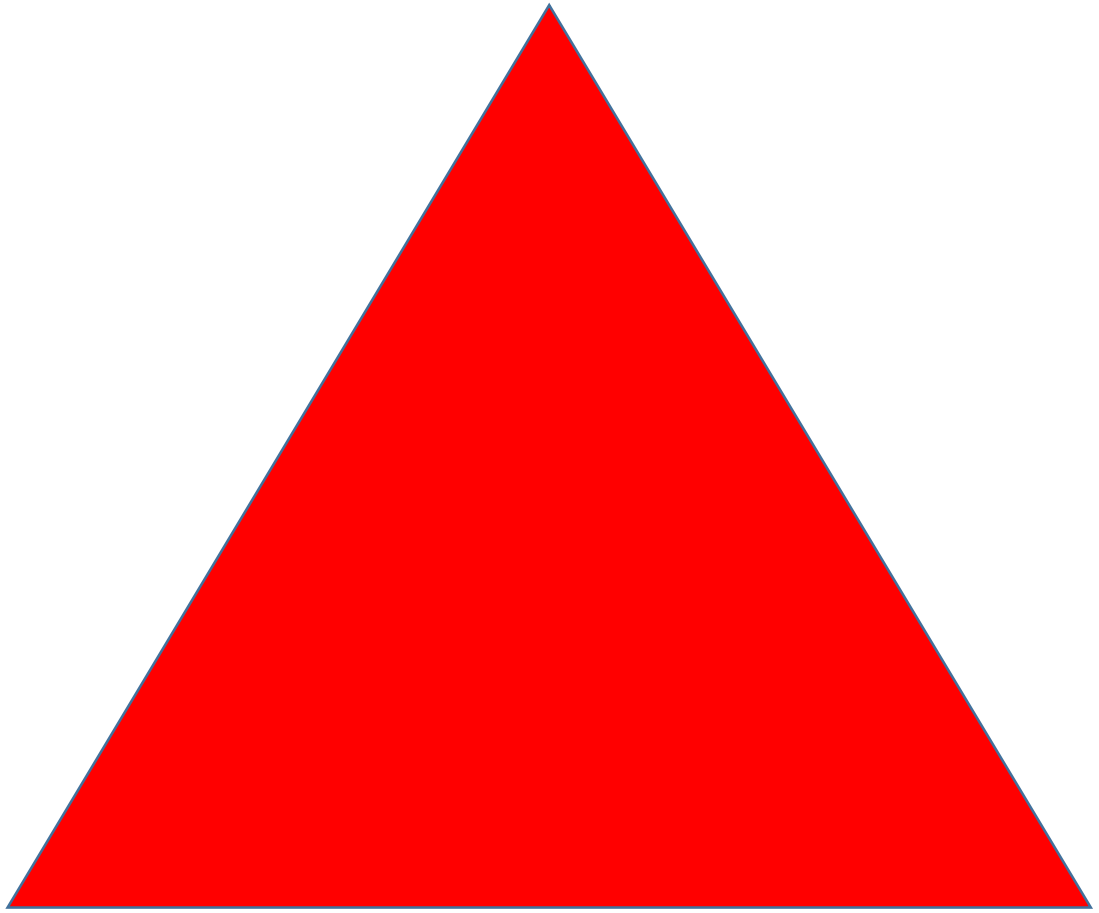

Hình tam giác

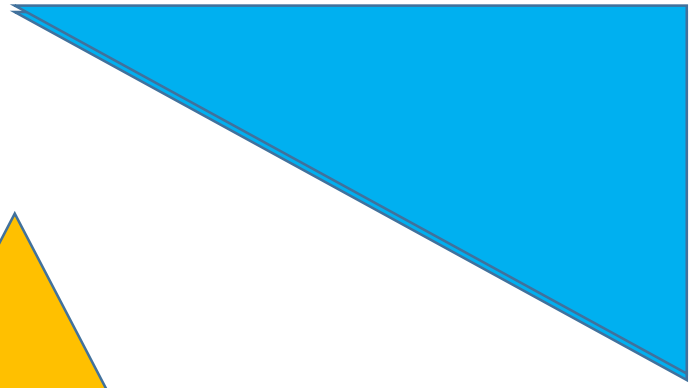

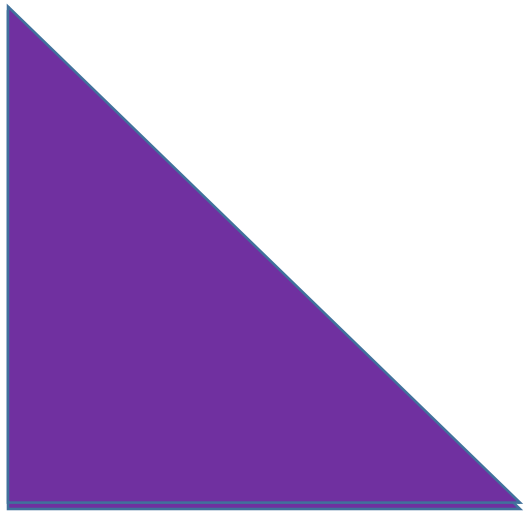

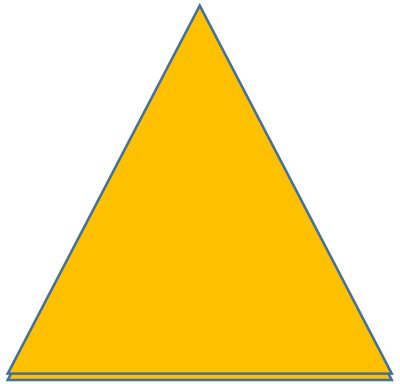

Hình tam giác

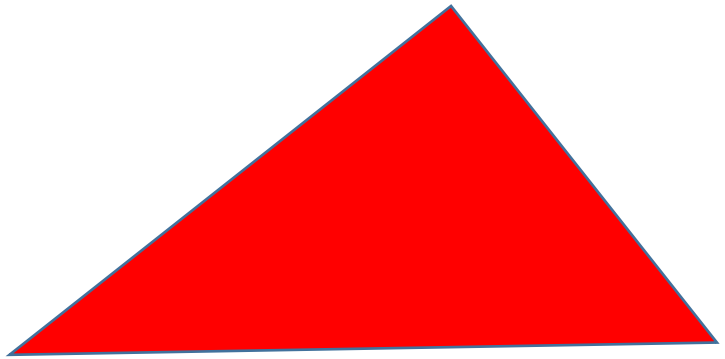

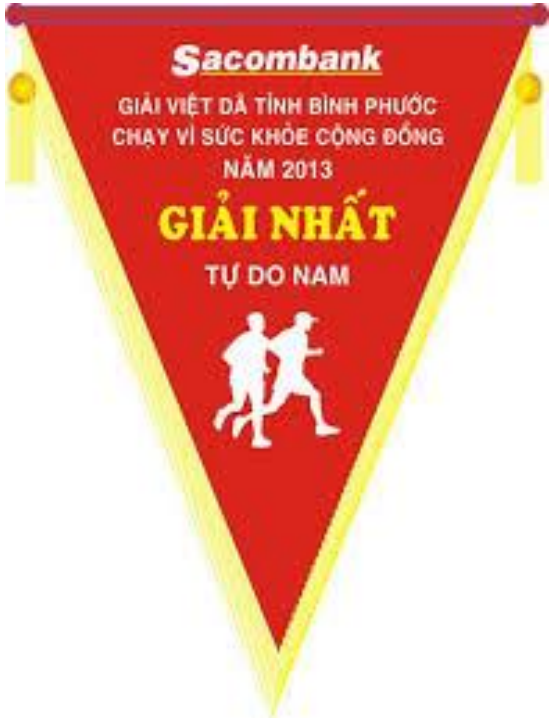
Sacombank
GIẢI VIỆT DÃ TỈNH BÌNH PHƯỚC
CHẠY VÌ SỨC KHỎE CỘNG ĐỒNG
NĂM 2013
GIẢI NHẤT
TỰ DO NAM

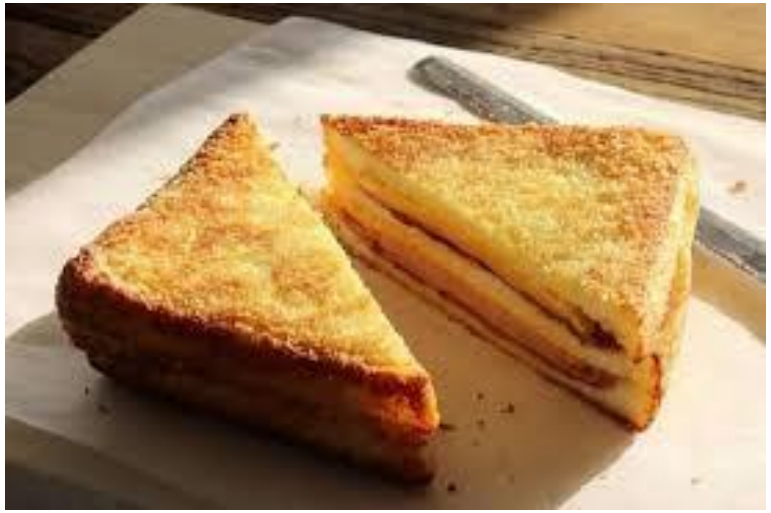

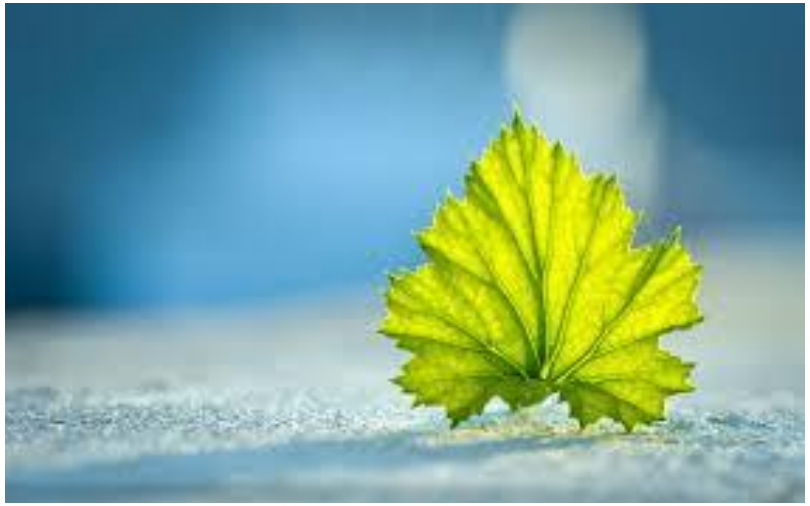

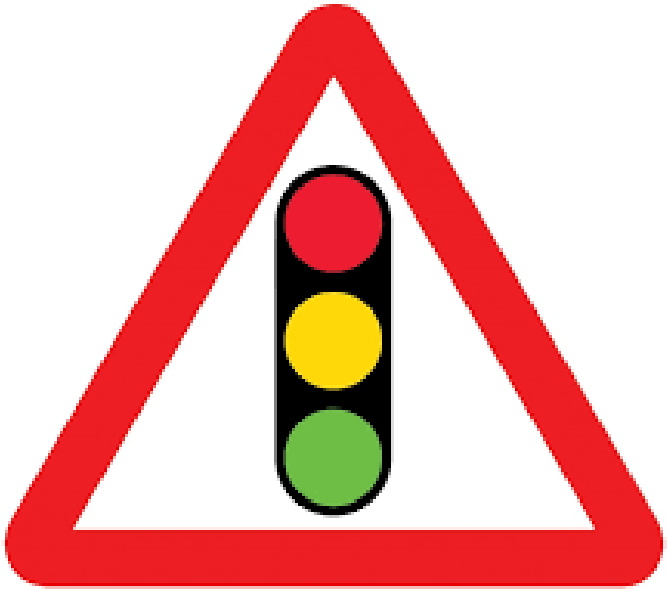

Khám phá

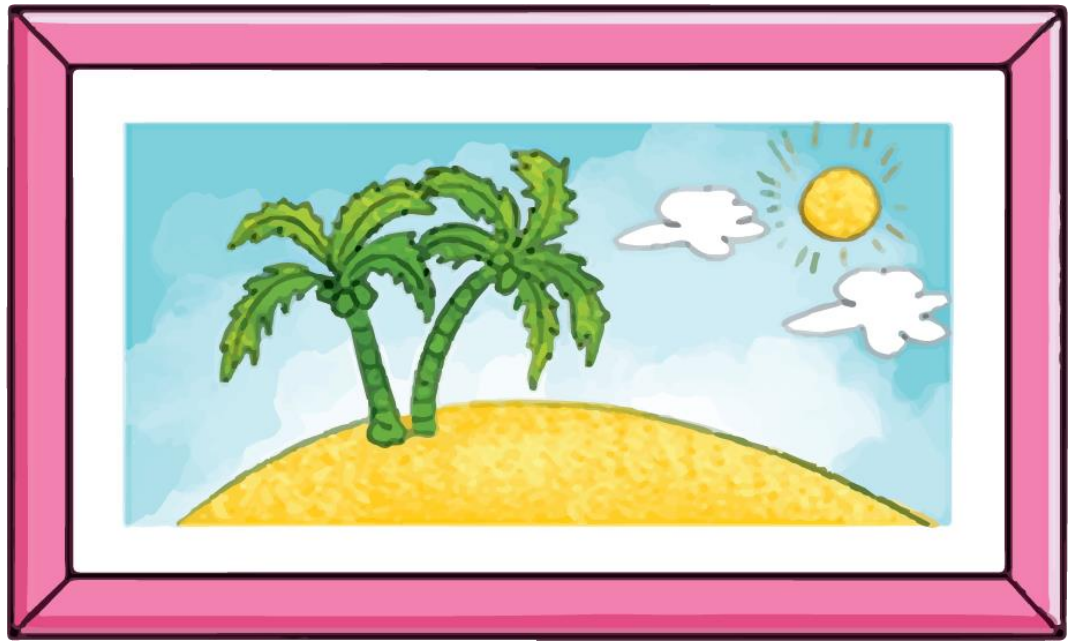

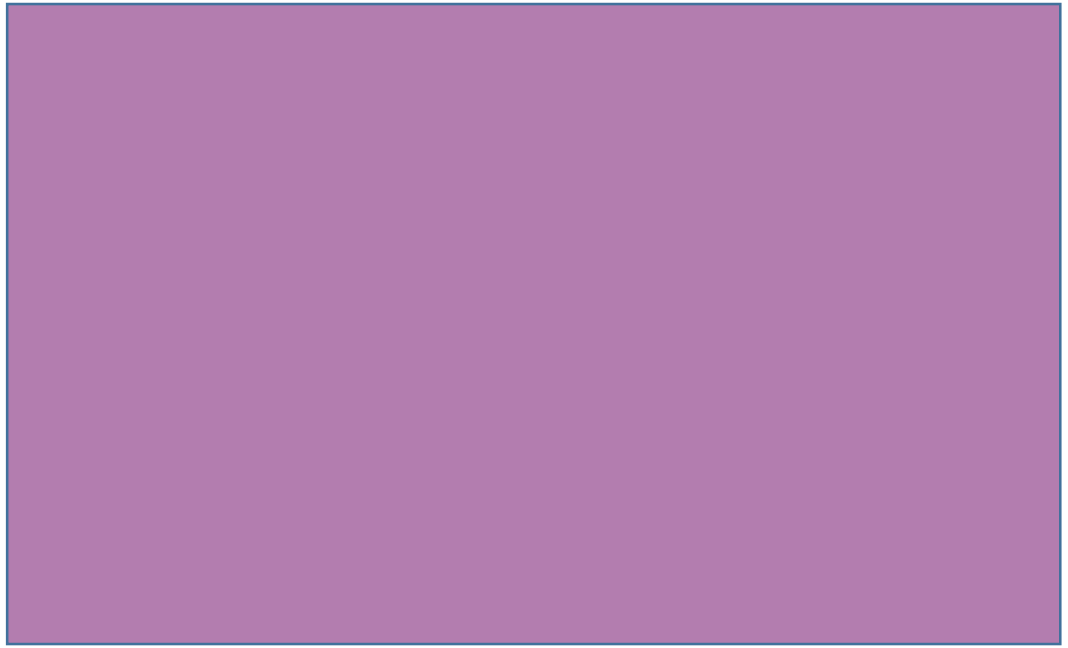

Hình chữ nhật

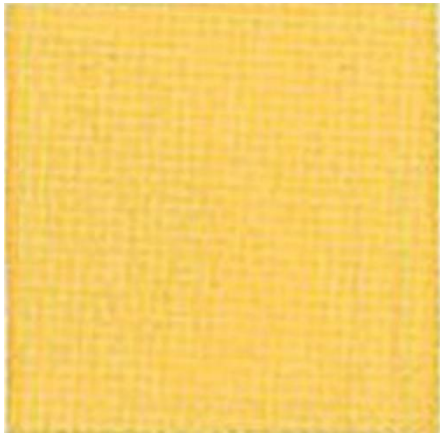

Hình vuông

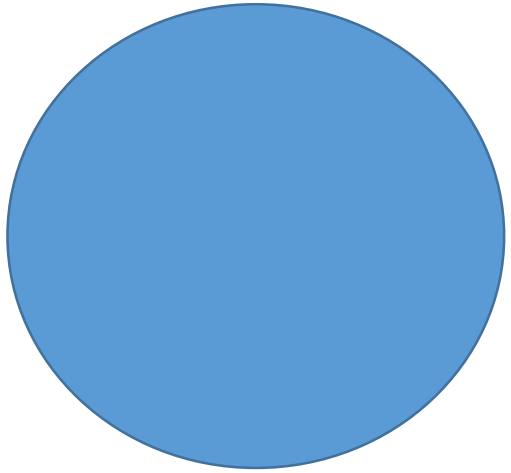

Hình tròn

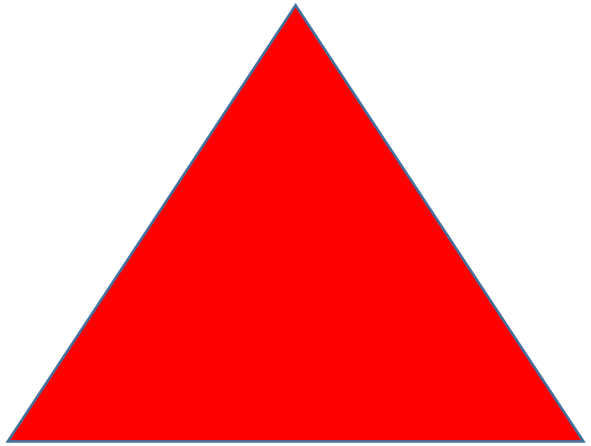

Hình tam giác

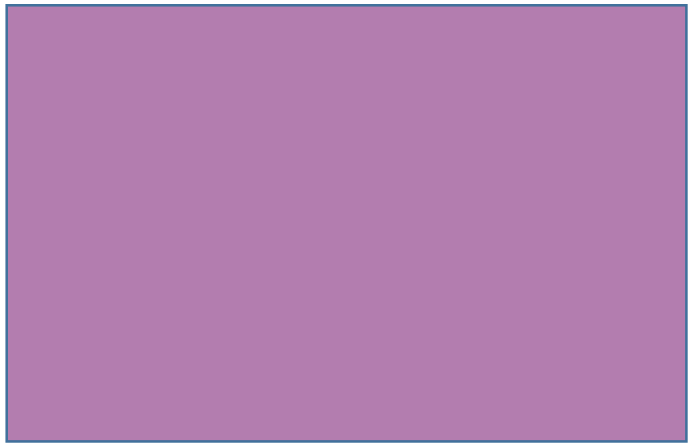

Hình chữ nhật

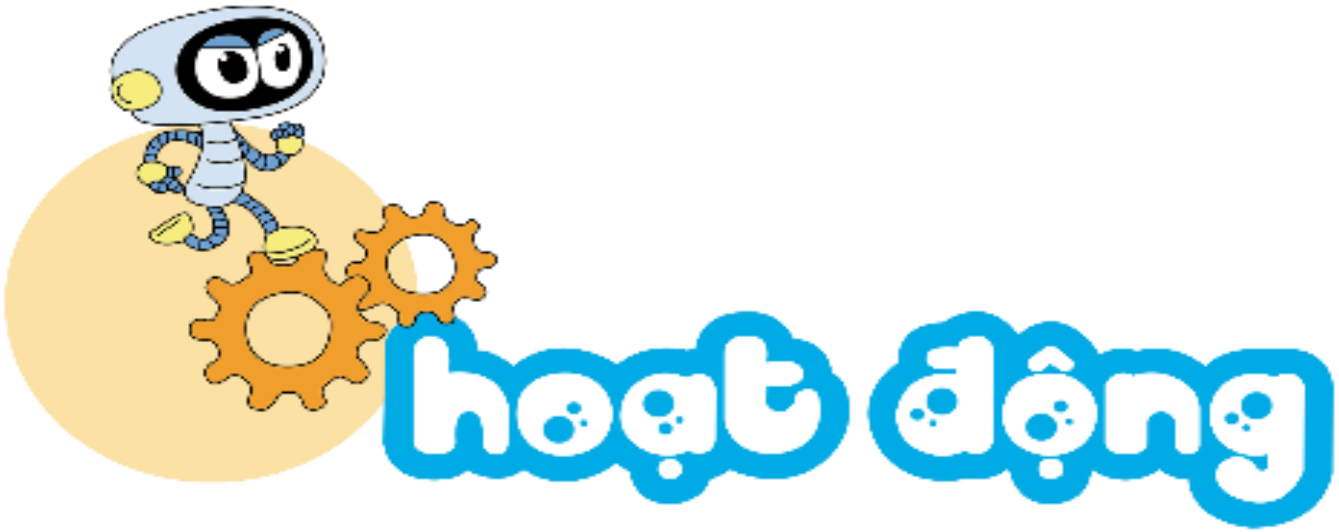
hoạt động

1.

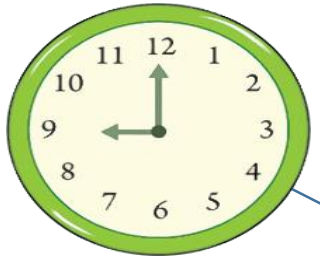

Hình vuông

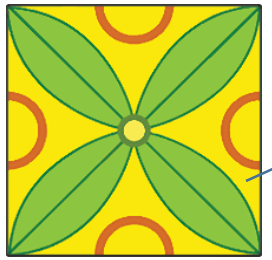

Hình tròn

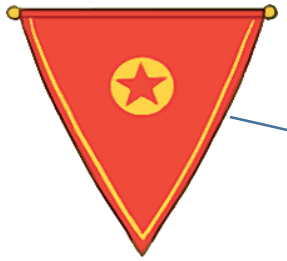

Hình chữ nhật

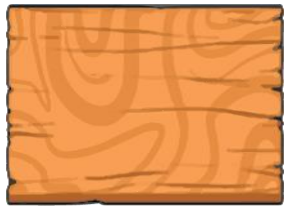

Hình tam giác

Mỗi đồ vật có hình dạng gì?

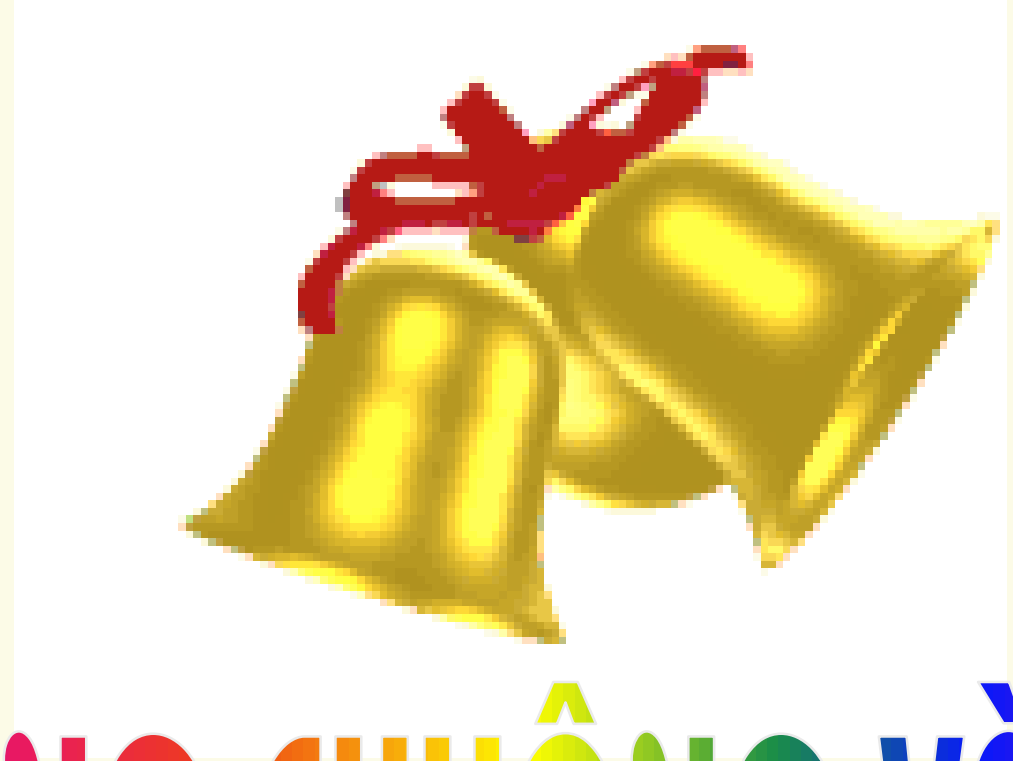

RUNG CHUÔNG VÀNG

Câu 1

Những hình nào là hình tròn?

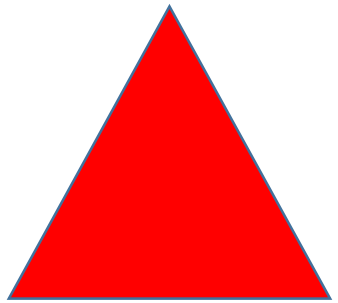

A

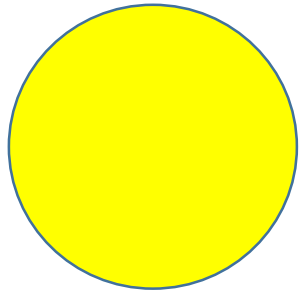

B

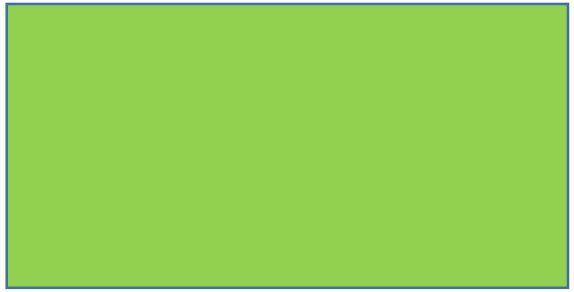

C

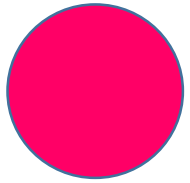

D

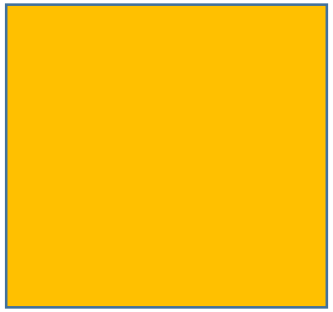

E

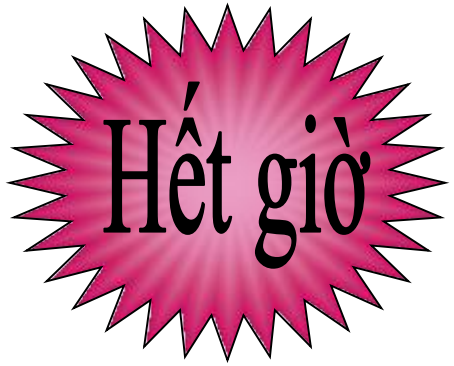

10

Câu 2

Những hình nào là hình tam giác?

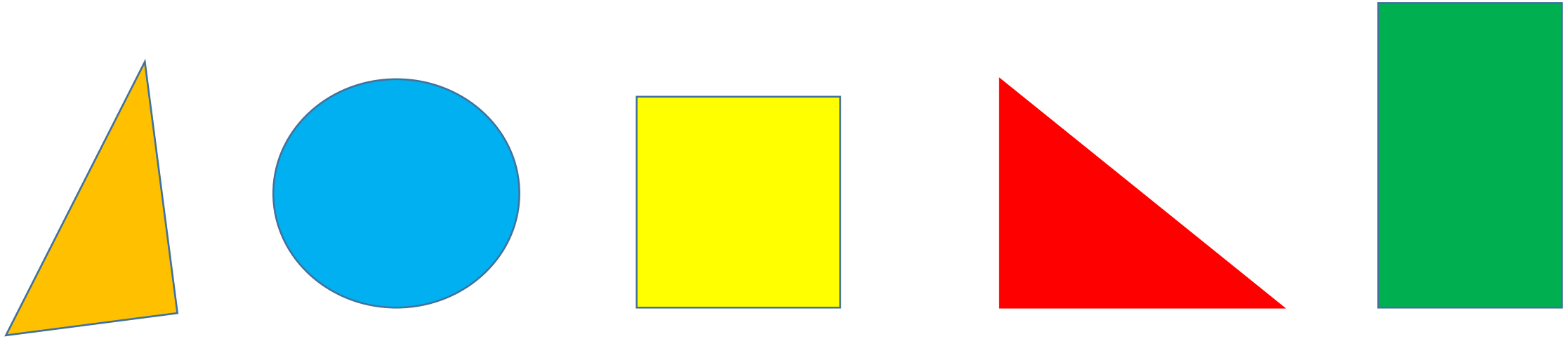

A B C D E

10

Hết giờ

Câu 3

Những hình nào là hình vuông?

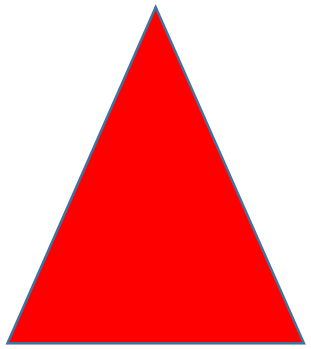

A

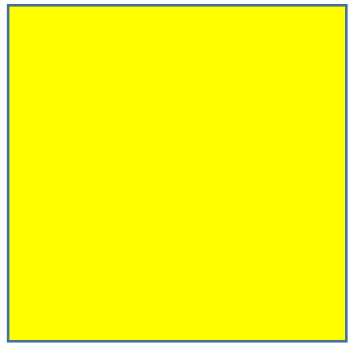

B

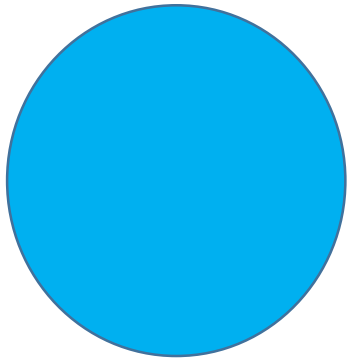

C

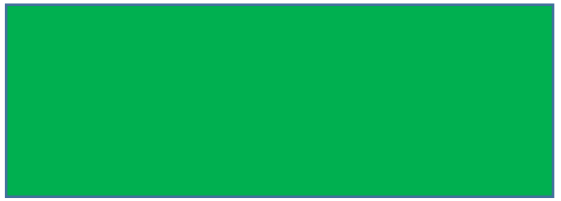

D

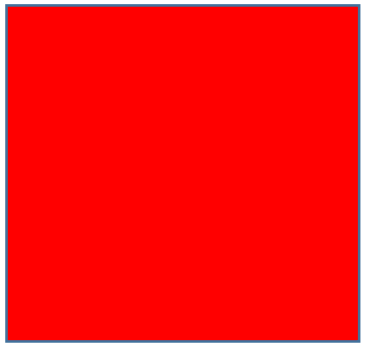

E

Hết giờ

10

Câu 4

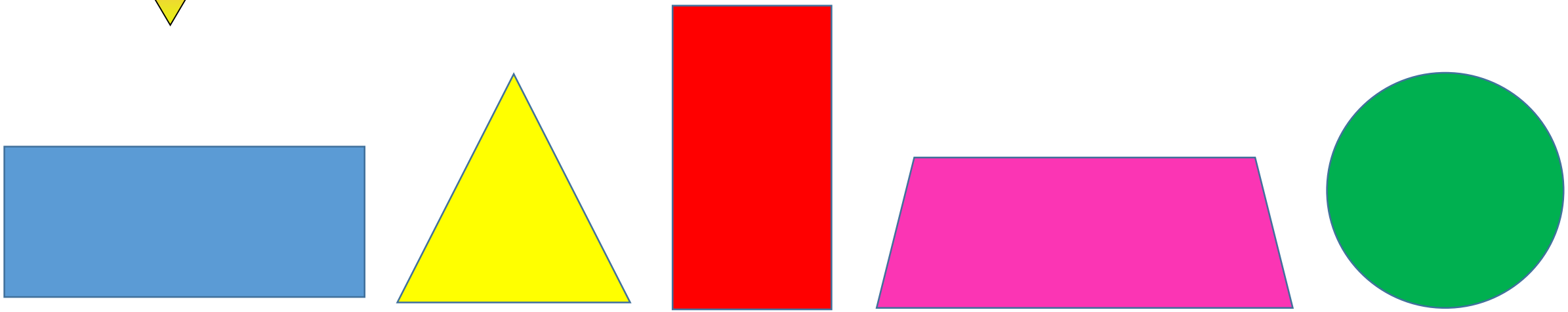

Những hình nào là hình chữ nhật?

A B C D E

Hết giờ

10

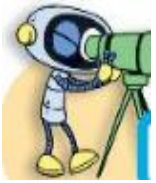

3

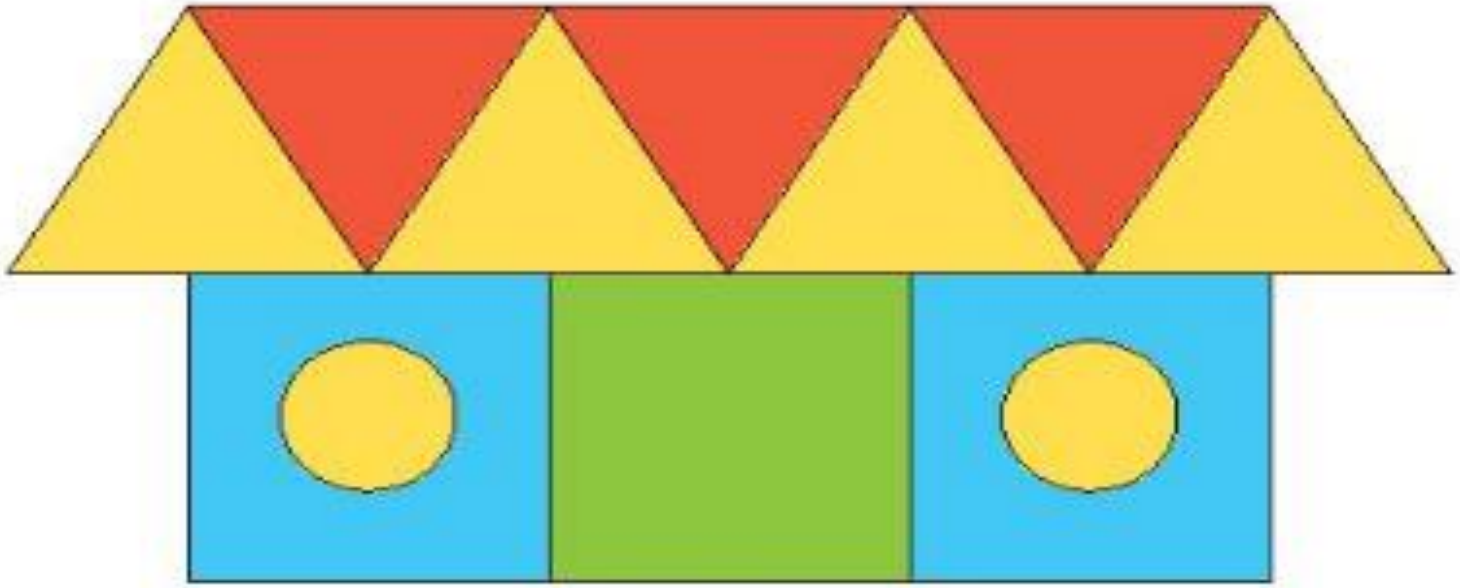

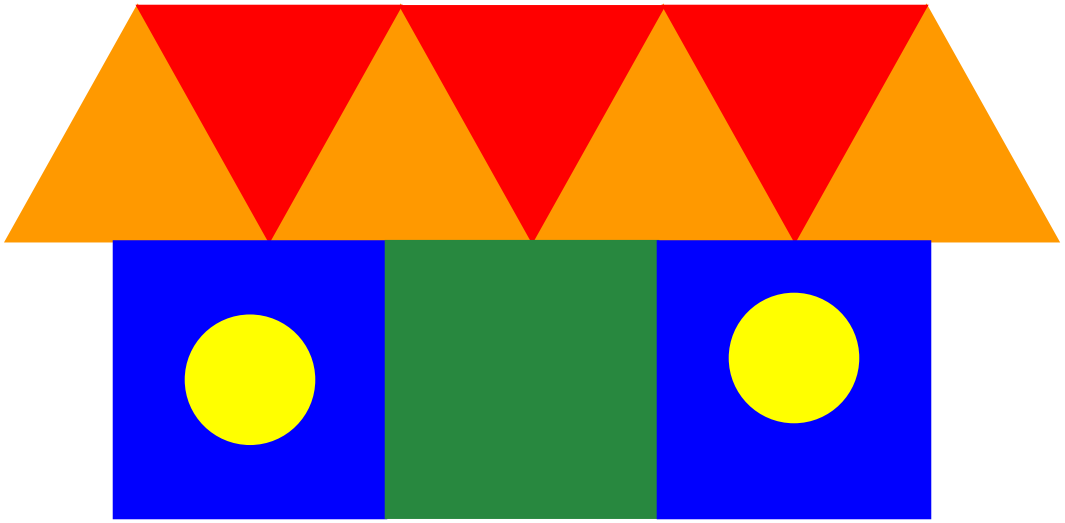

Trong hình sau có bao nhiêu hình vuông?

Bao nhiêu hình tròn? Bao nhiêu hình tam giác?

3	Hình vuông
2	Hình tròn
7	Hình tam giác.

Củng cố bài học

CÁM ƠN THẦY CÔ ĐÃ DỰ GIỜ

THĂM LỚP