KHỞI ĐỘNG

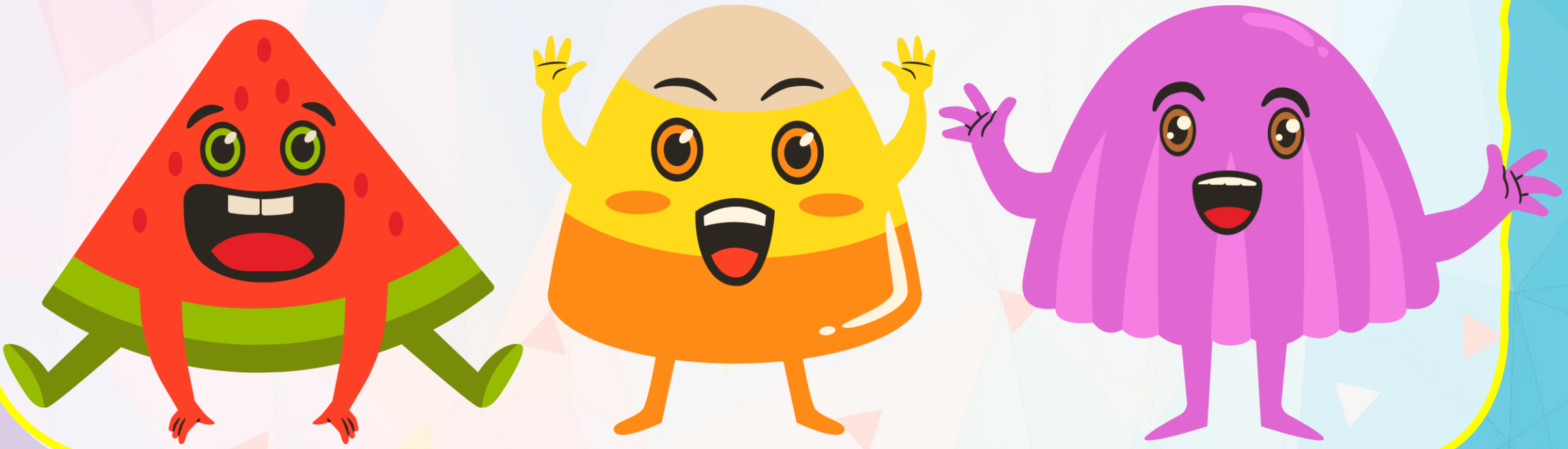

Ai nhanh hơn?

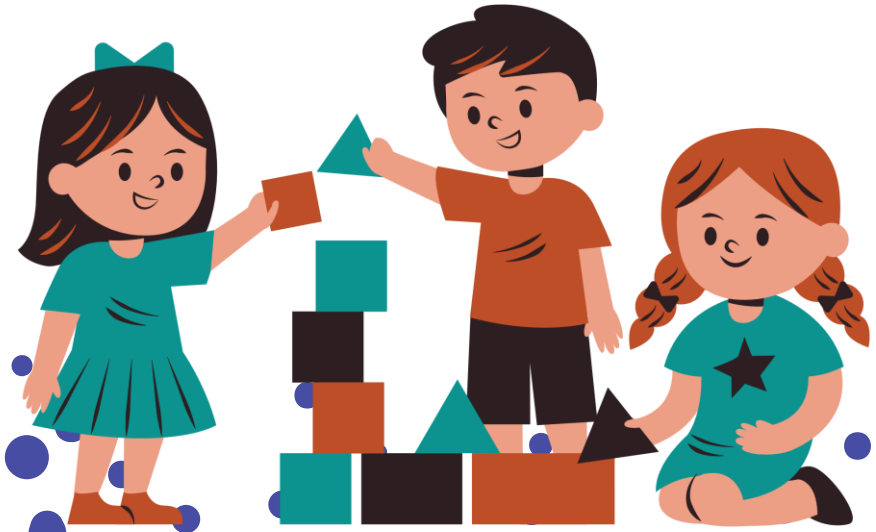

Hãy cho biết câu sau đây đúng hay sai?

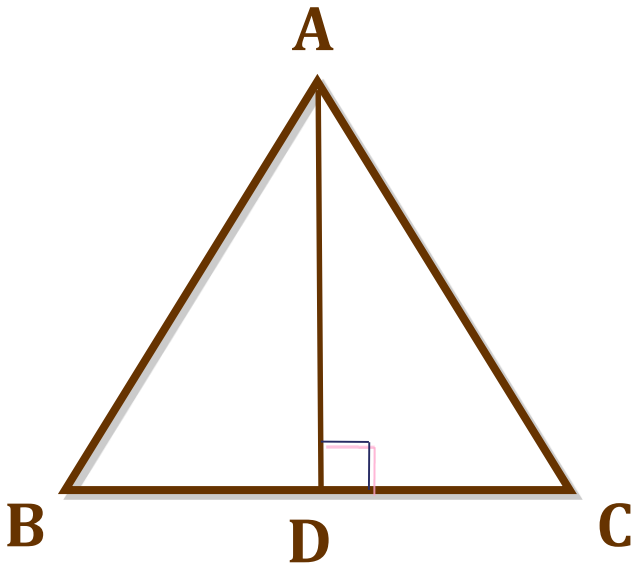

Đ S

AD là đường cao ứng với đáy BC

Hãy cho biết câu sau đây đúng hay sai?

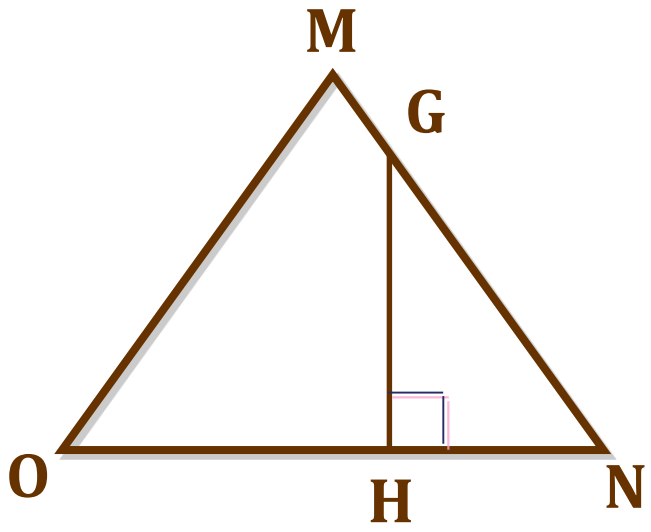

Đ S

GH là đường cao ứng với đáy ON

Hãy cho biết câu sau đây đúng hay sai?

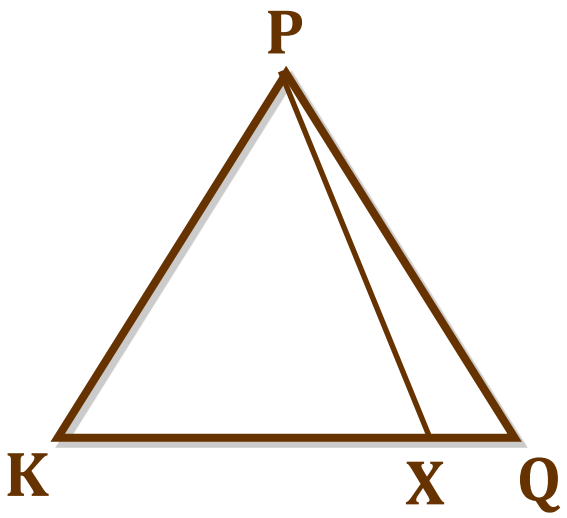

Đ S

PX là đường cao ứng với đáy KQ

TOÁN

Bài 25

HÌNH TAM GIÁC

DIỆN TÍCH HÌNH TAM GIÁC

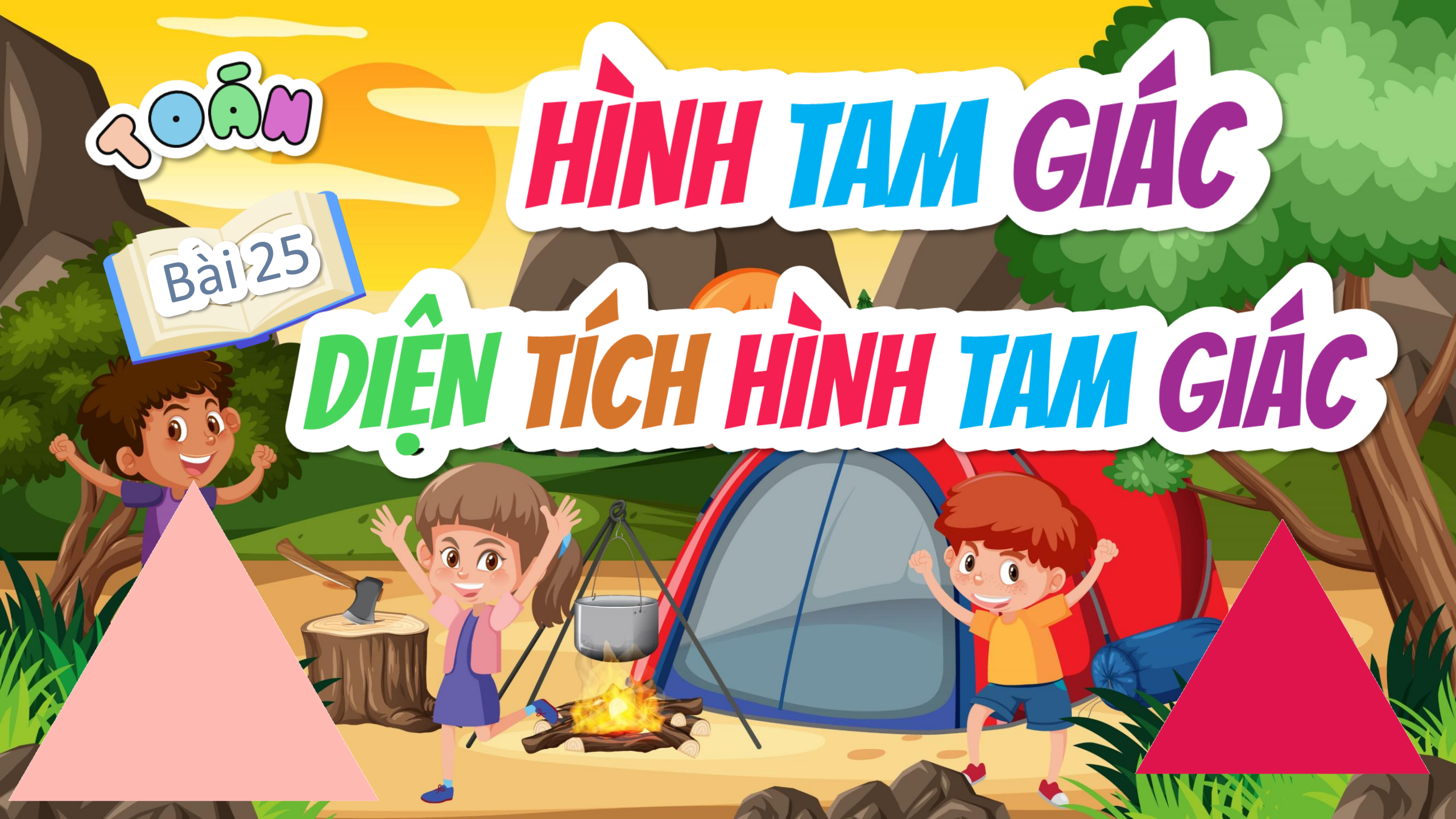

VẼ ĐƯỜNG CAO CỦA HÌNH TAM GIÁC

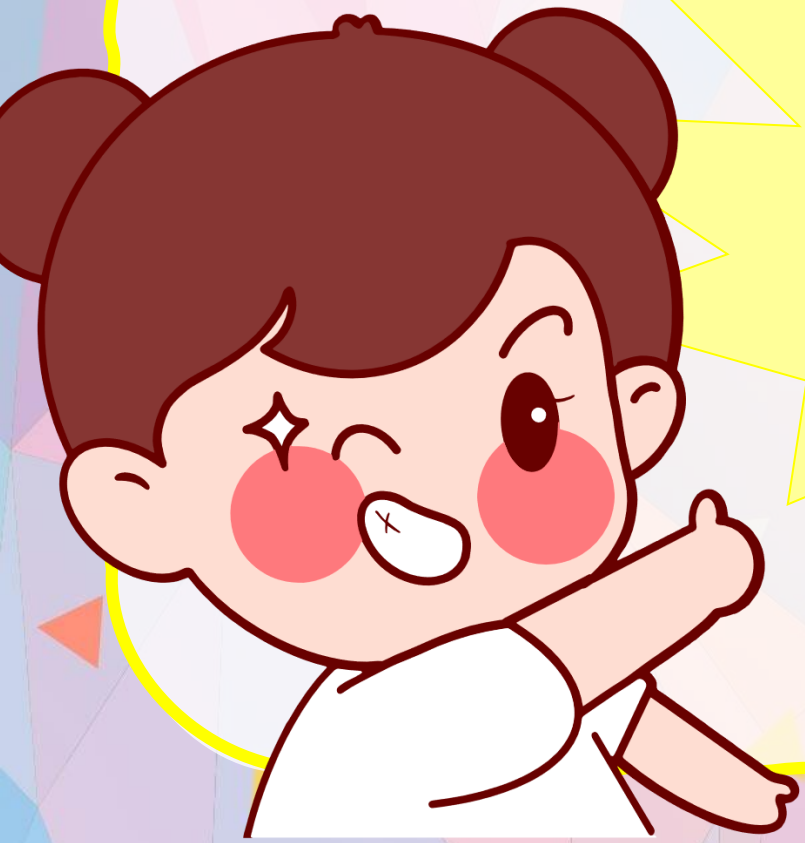

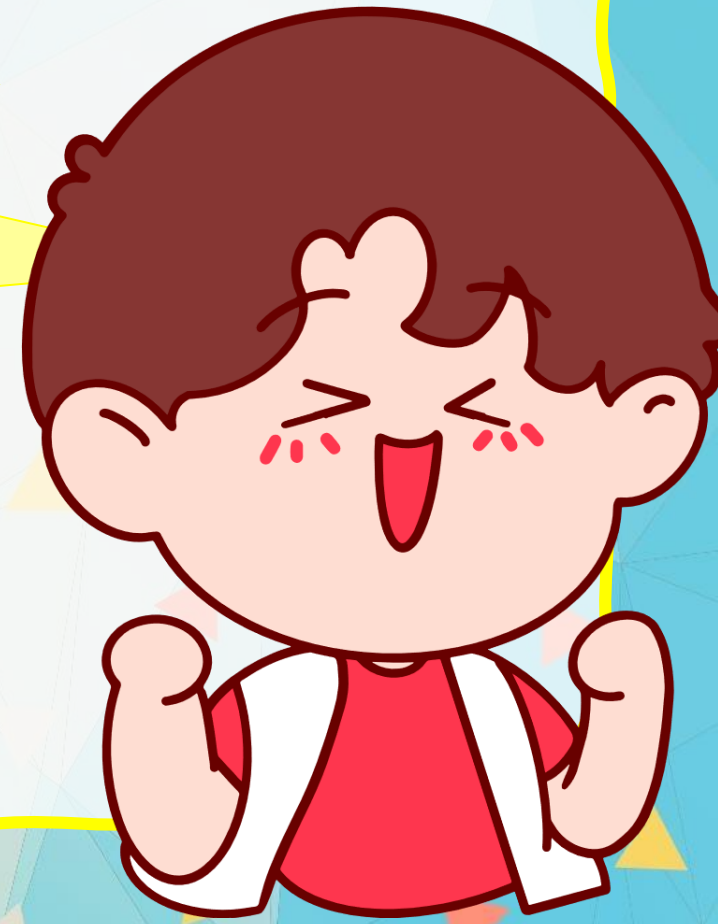

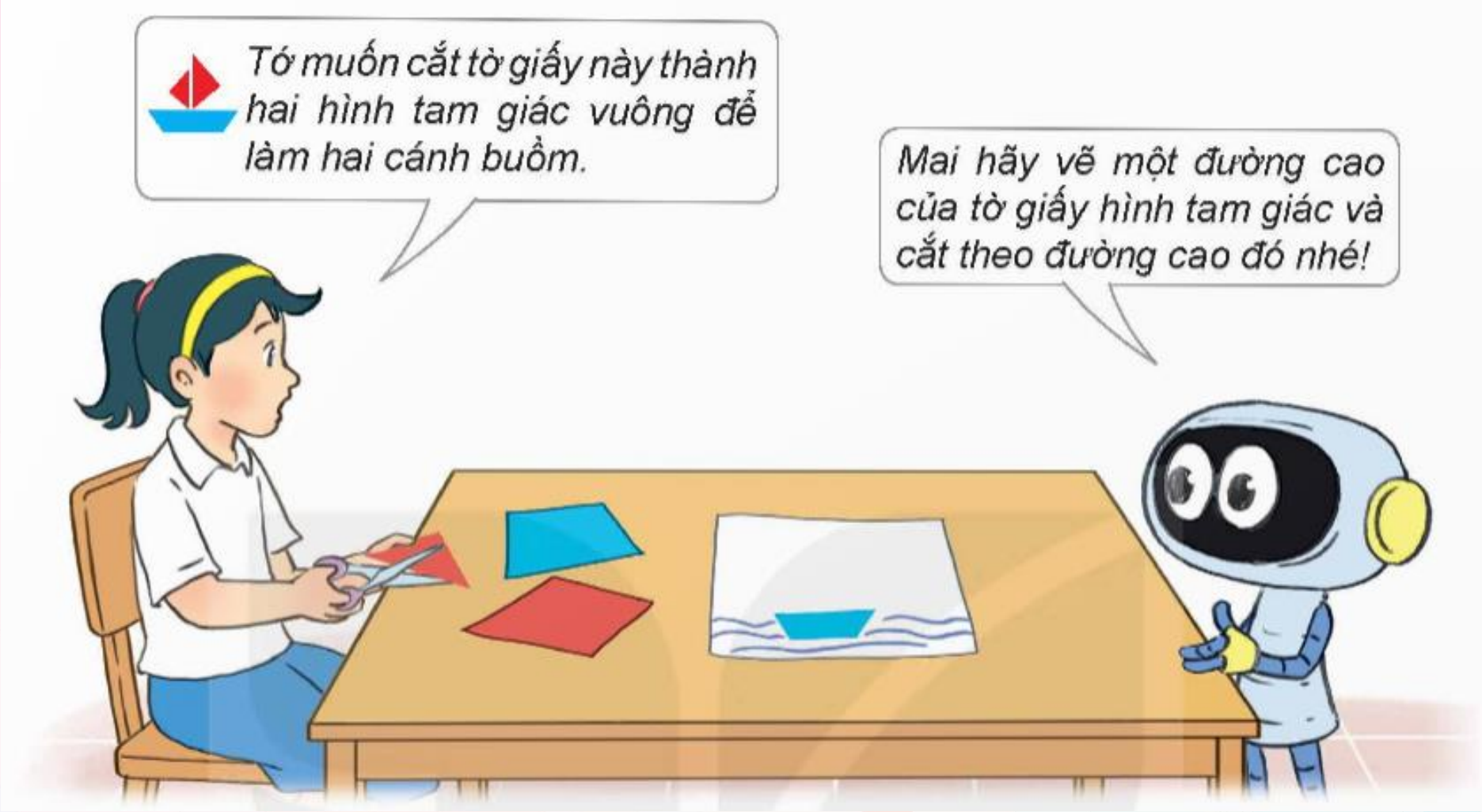
Tớ muốn cắt tờ giấy này thành hai hình tam giác vuông để làm hai cánh buồm.
Mai hãy vẽ một đường cao của tờ giấy hình tam giác và cắt theo đường cao đó nhé!

a) Vẽ đường cao của hình tam giác có hai góc nhọn ở đáy.

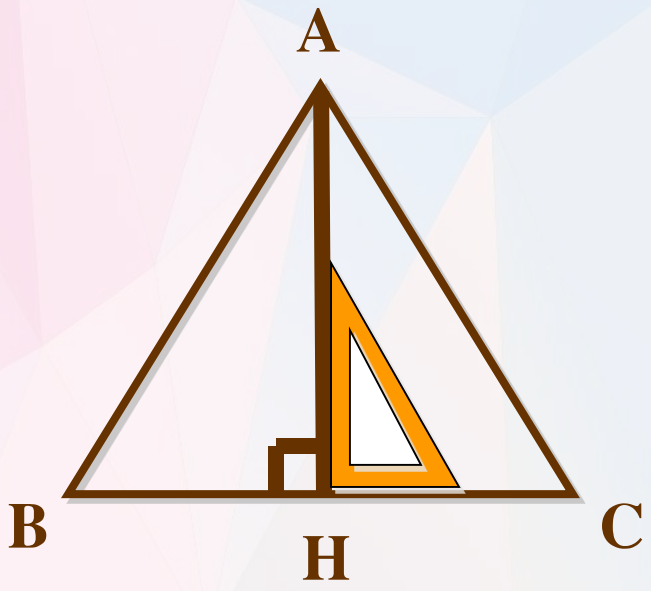

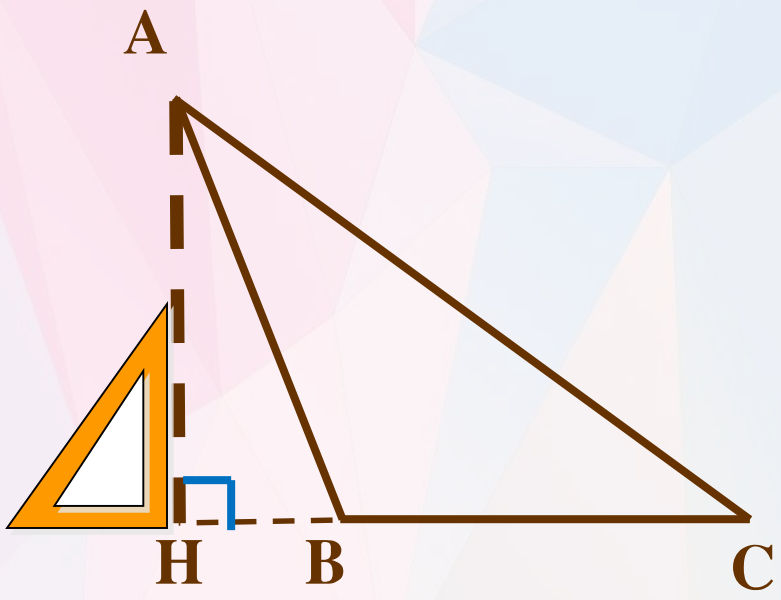

Qua đỉnh A, vẽ đường thẳng vuông góc với cạnh BC, cắt BC tại điểm H; AH là đường cao ứng với đáy BC của hình tam giác ABC.

- Kéo dài cạnh BC.
- Qua đỉnh A, vẽ đường thẳng vuông góc với đường thẳng BC, cắt BC tại điểm H; AH là đường cao ứng với đáy BC của hình tam giác ABC.

hoạt động

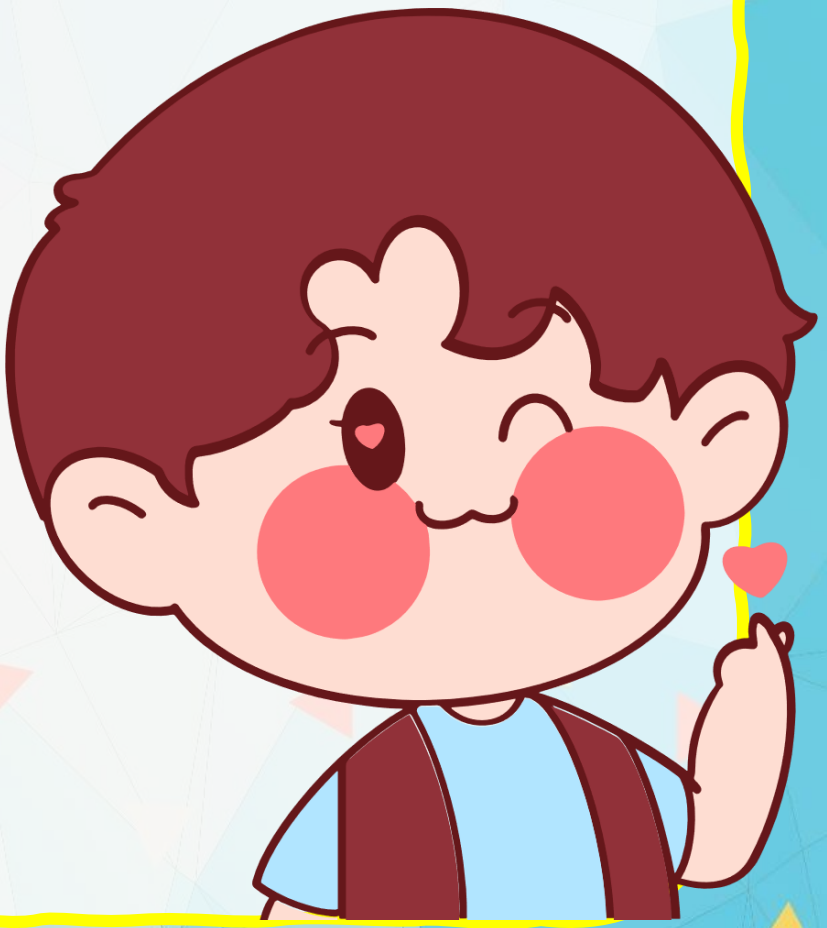

1 a)

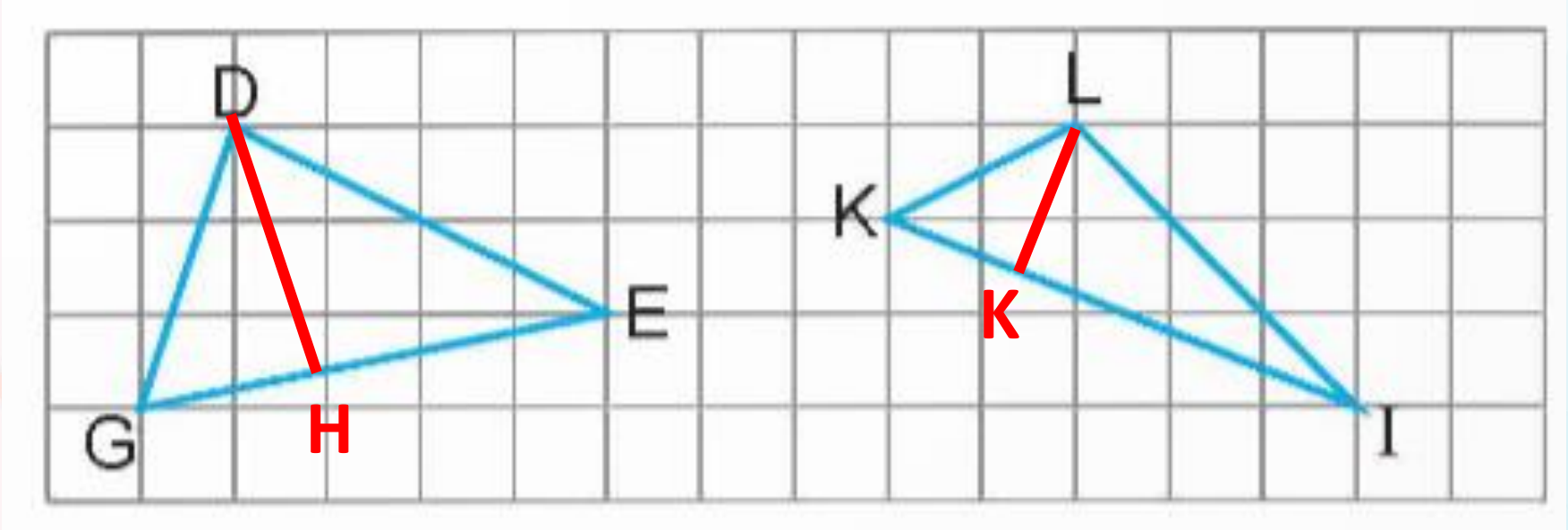

Vẽ hình tam giác DEG, IKL trên giấy kẻ ô vuông như hình bên rồi vẽ đường cao ứng với đáy GE, KI của các hình tam giác đó.

2 Vẽ hình (theo mẫu), biết rằng:

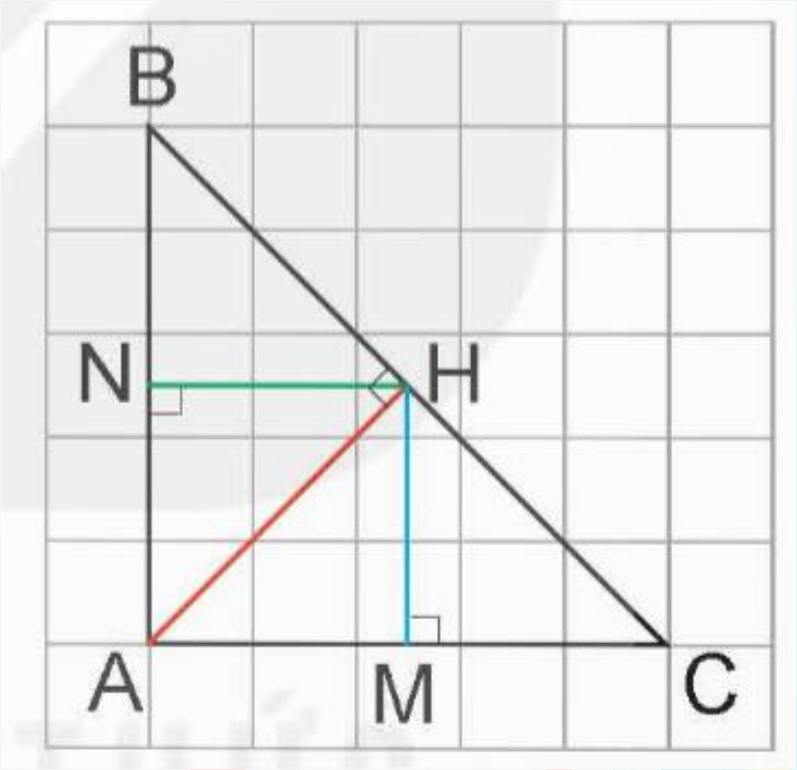

- AH là đường cao ứng với đáy BC của hình tam giác ABC;
- HN là đường cao ứng với đáy AB của hình tam giác HAB;
- HM là đường cao ứng với đáy AC của hình tam giác HAC.

VẬN DỤNG

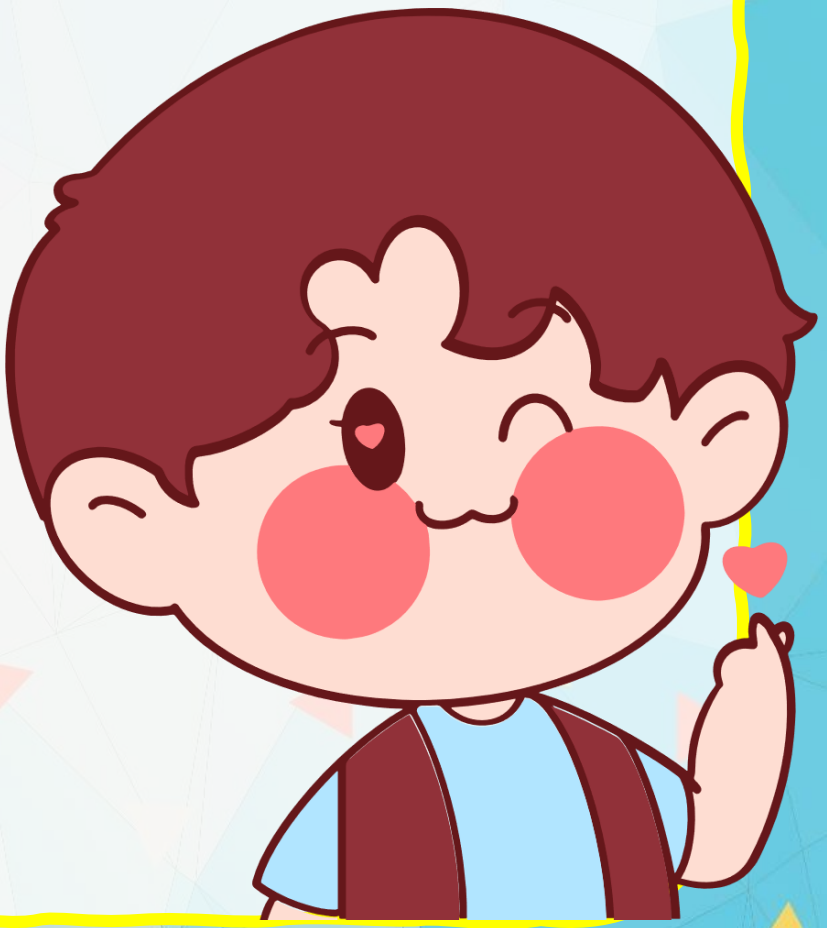

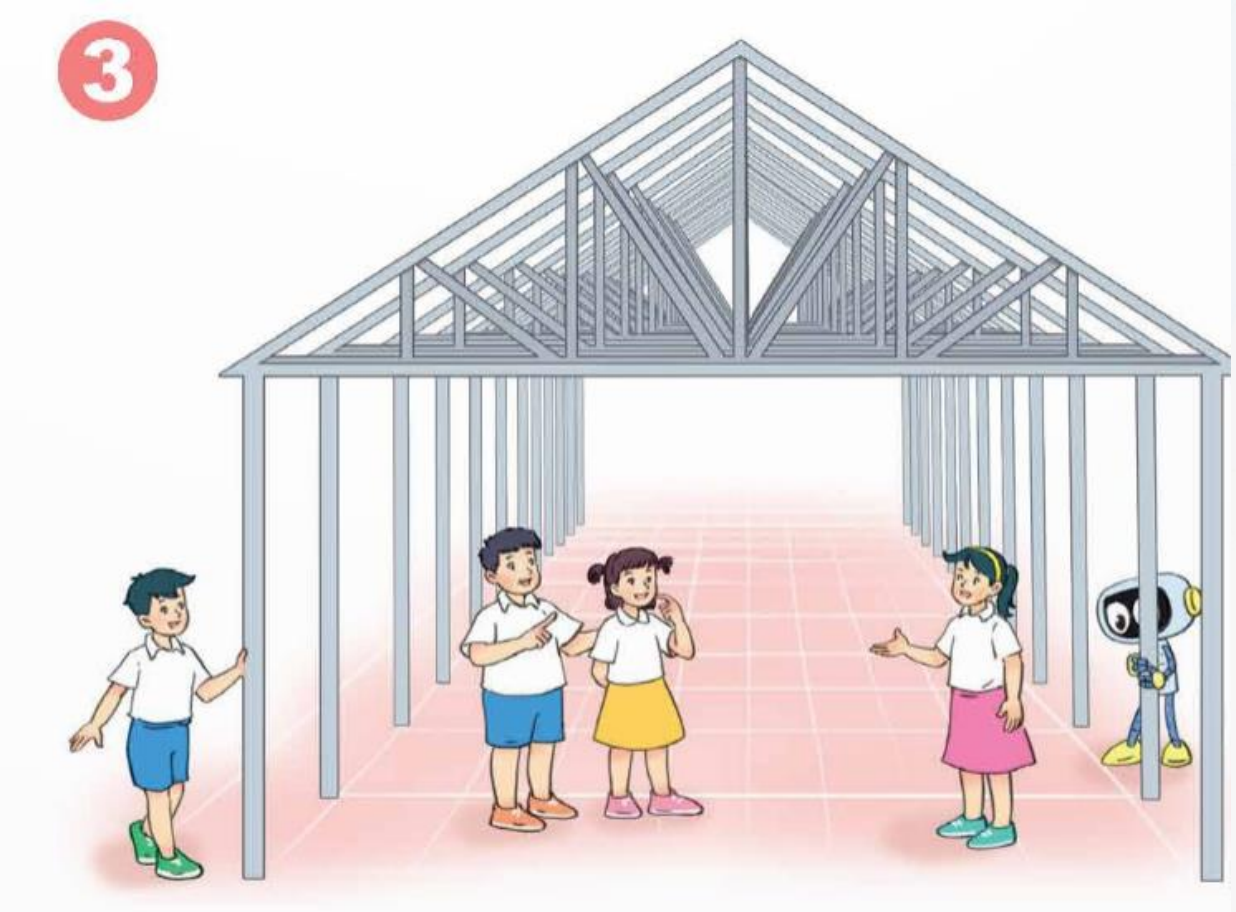

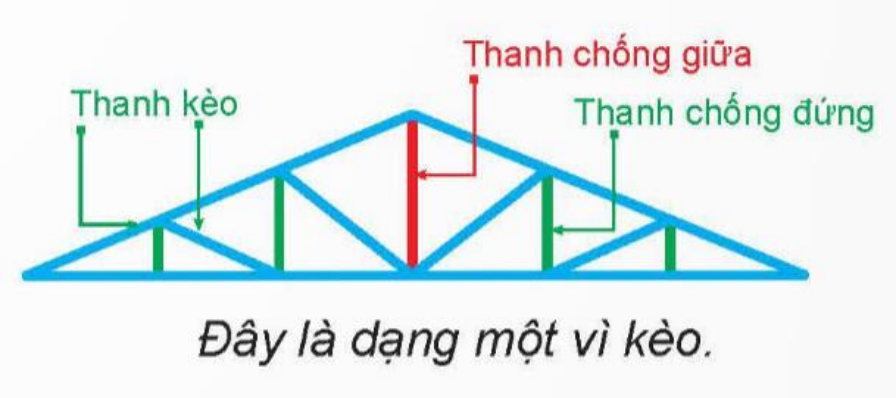

Em hãy vẽ một vì kèo vào vở

TẠM BIỆT

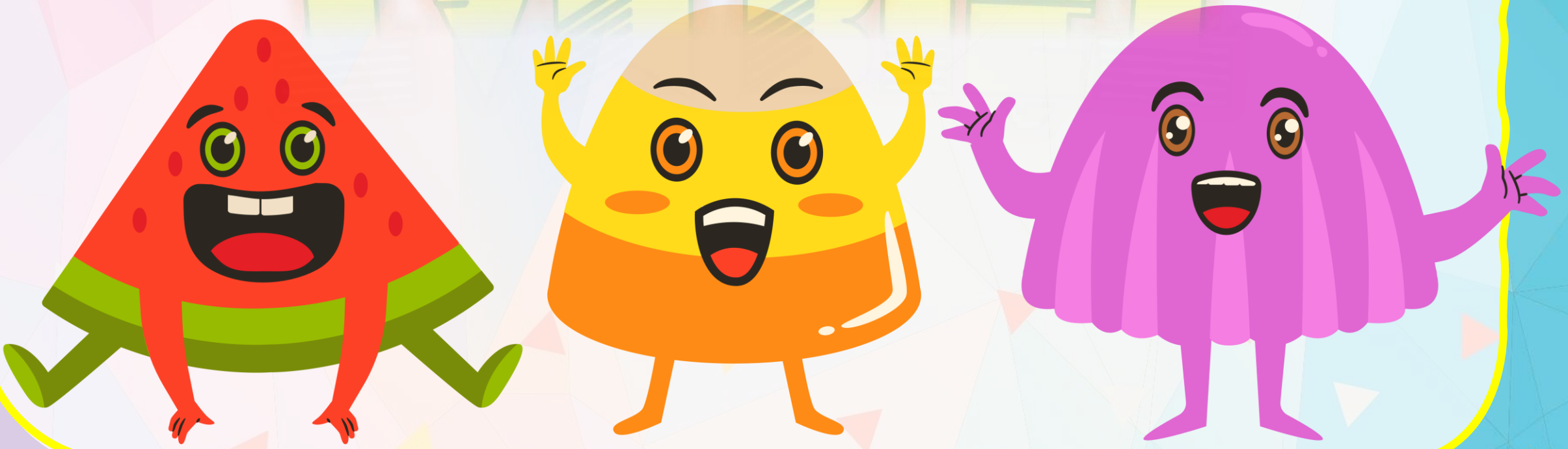