TRƯỜNG TIỂU HỌC ĐẠI HÀ

NHIỆT LIỆT CHÀO MỪNG CÁC THẦY CÔ GIÁO VỀ DỰ GIỜ

MÔN: TOÁN

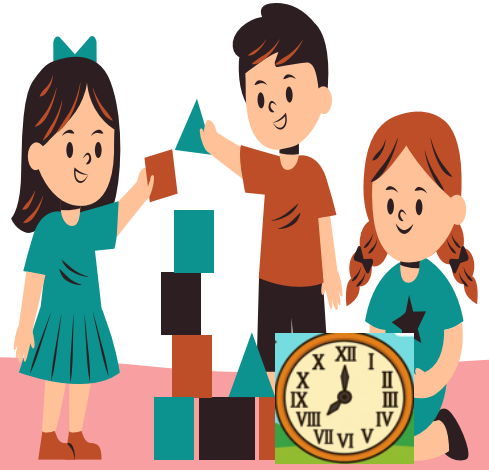

Giáo viên: Hoàng Thị Hoà

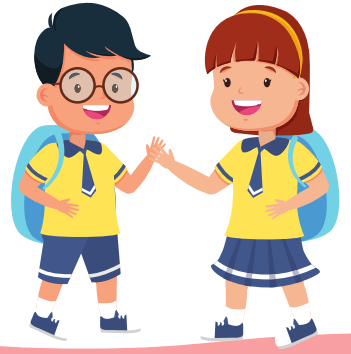

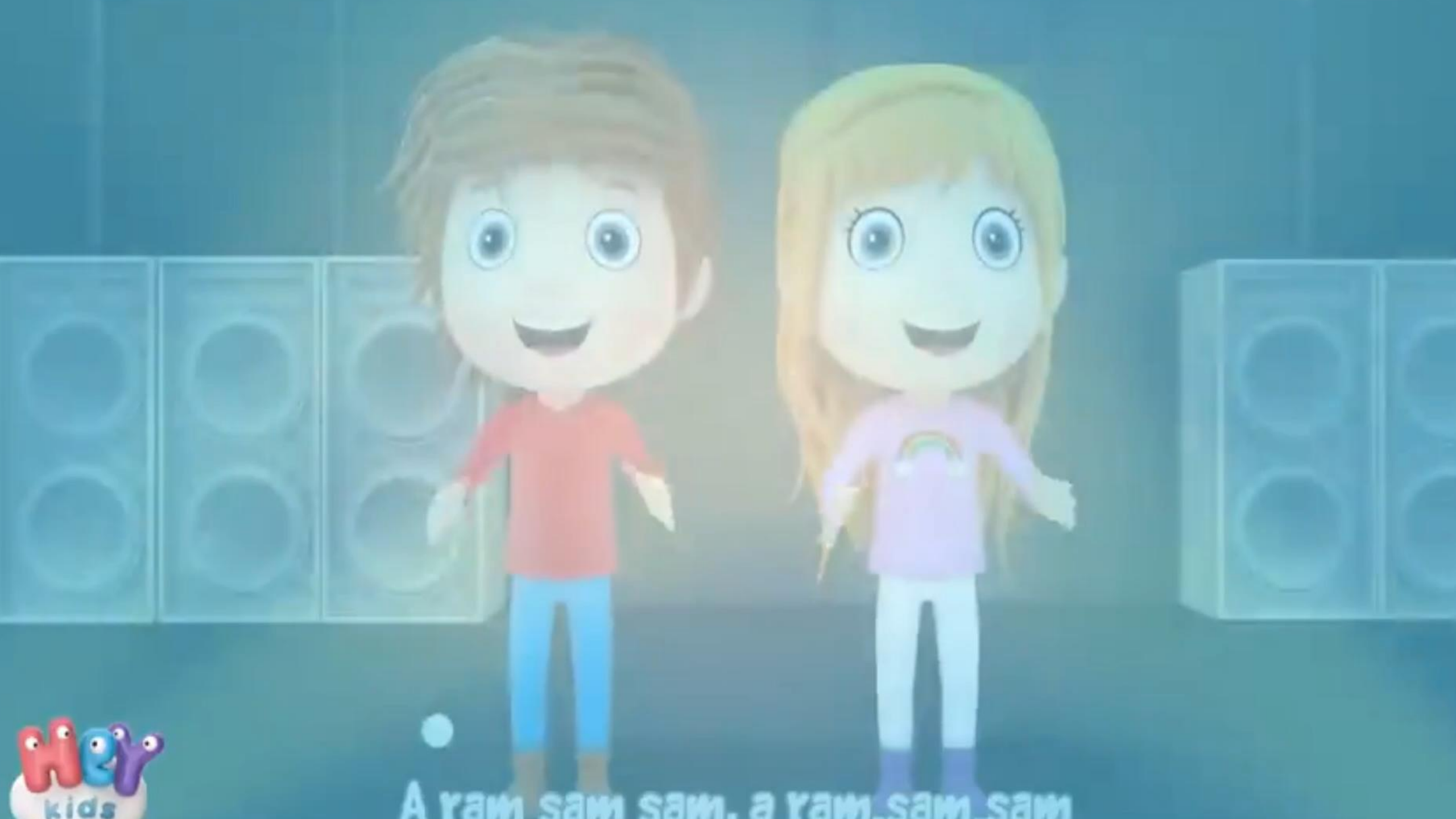
Hey
kids
A ram sam sam, a ram sam sam

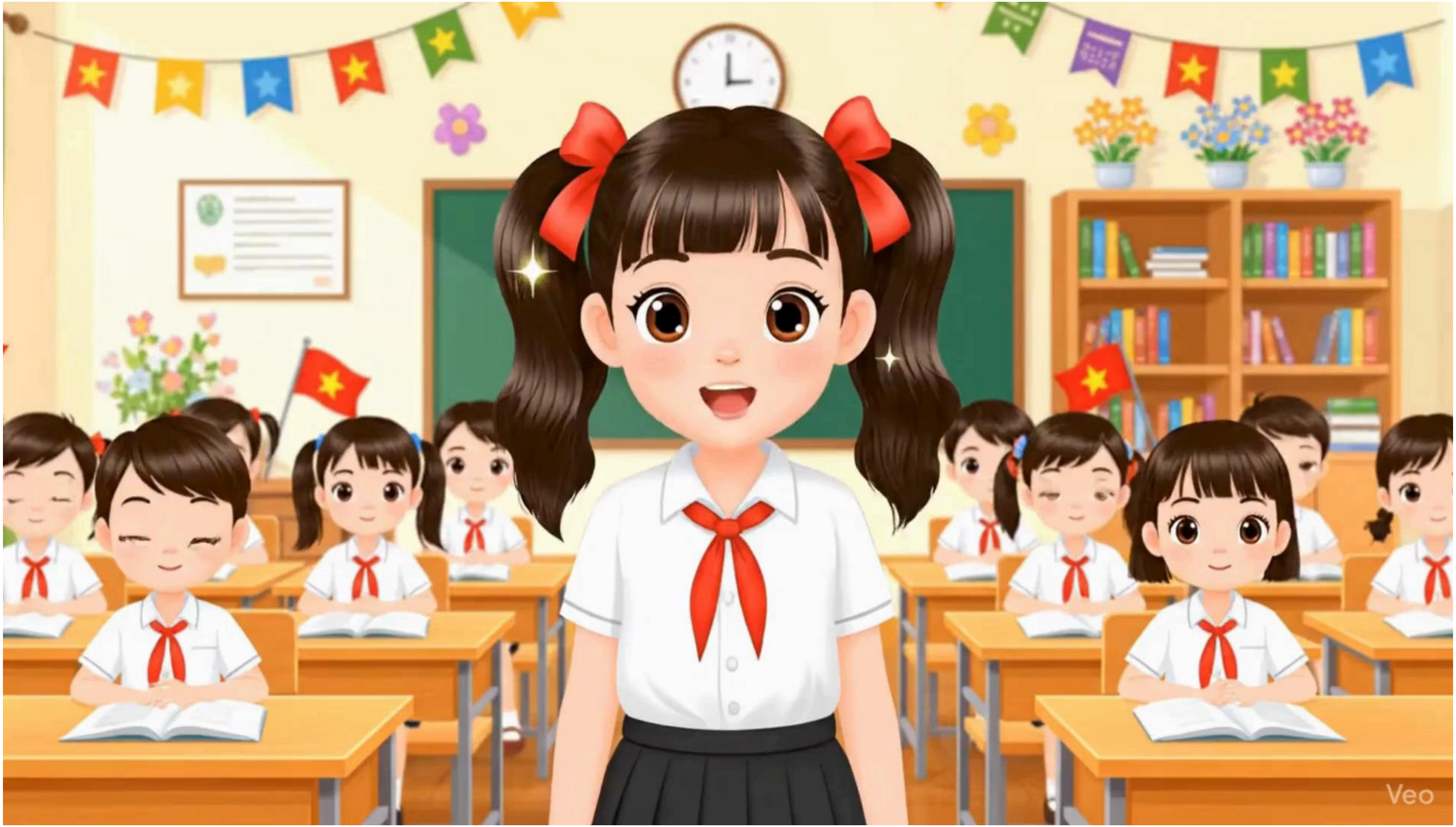
Veo

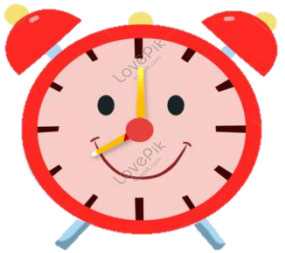

Câu hỏi 1: 56 : … = 8. Số cần điền vào chỗ chấm là:

A. 6

B. 7

C. 8

D. 9

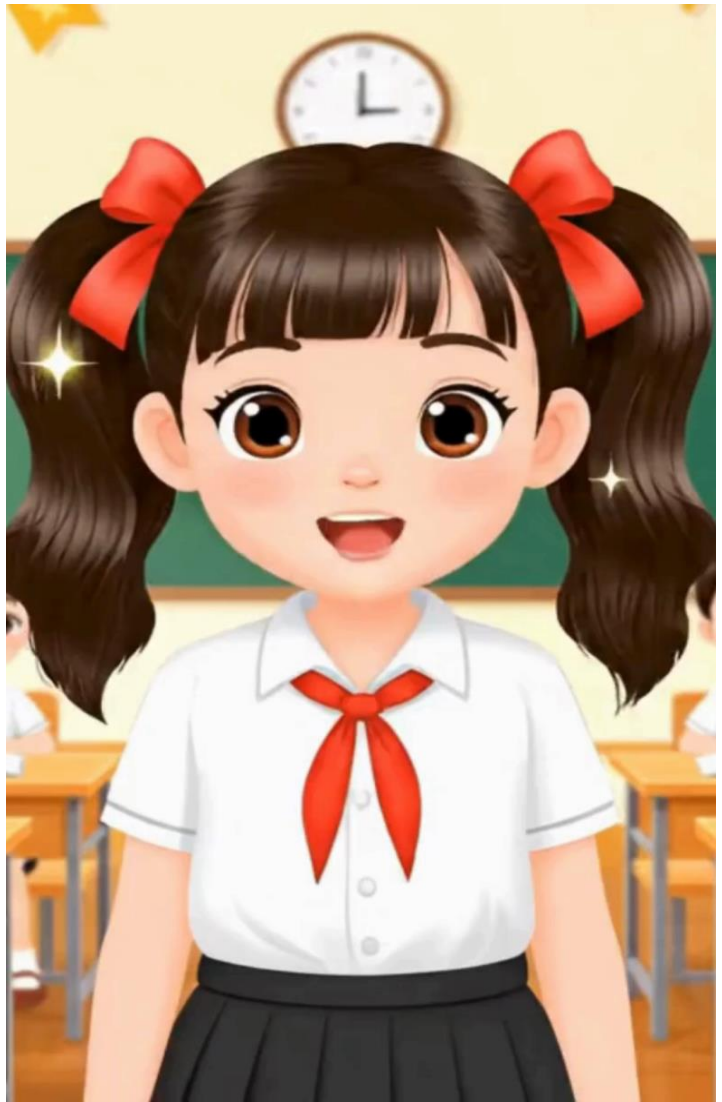

Câu 2: Đã tô màu vào $\frac{1}{3}$ hình nào?

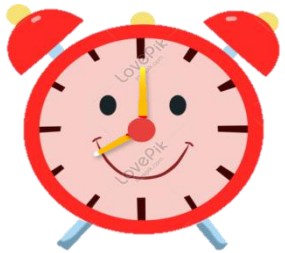

A.

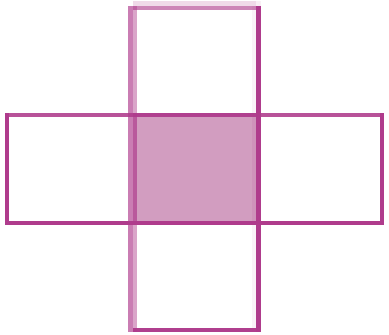

Hình 1

B.

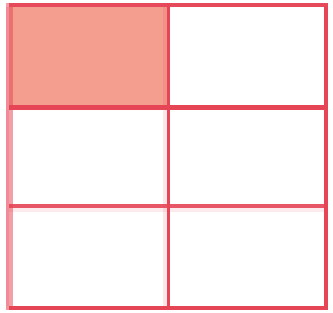

Hình 2

C.

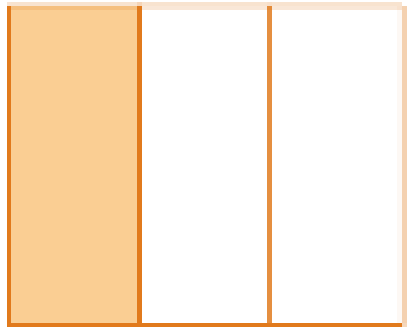

Hình 3

D.

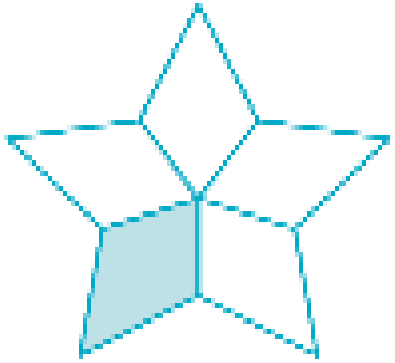

Hình 4

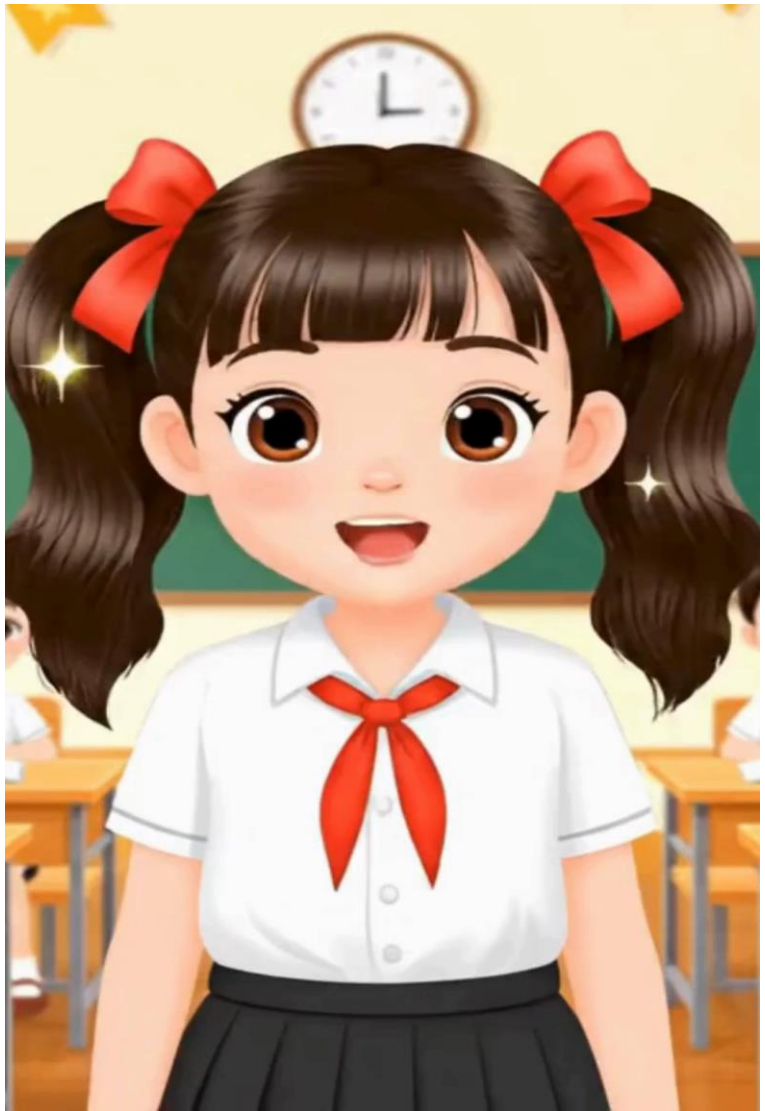

Câu 3:

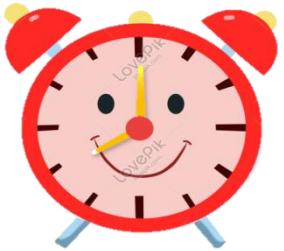

Gấp 8g đường lên 4 lần. Ta được bao nhiêu gam đường?

A. 12g

B. 32g

C. 6g

D. 2g

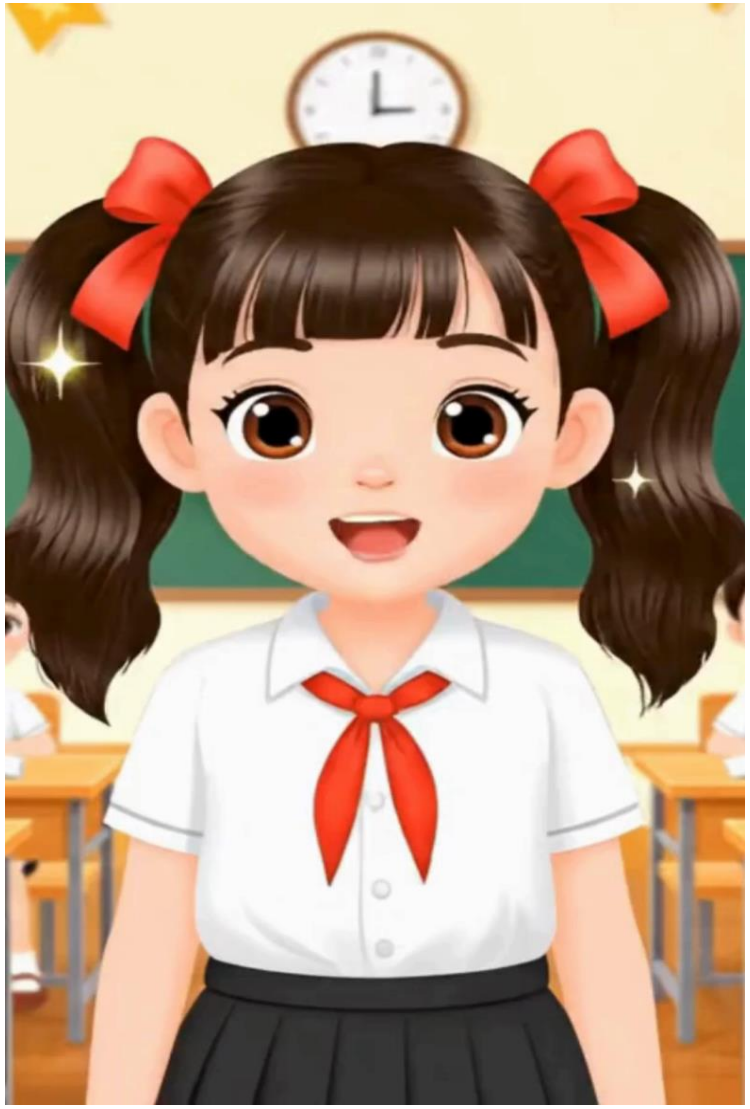

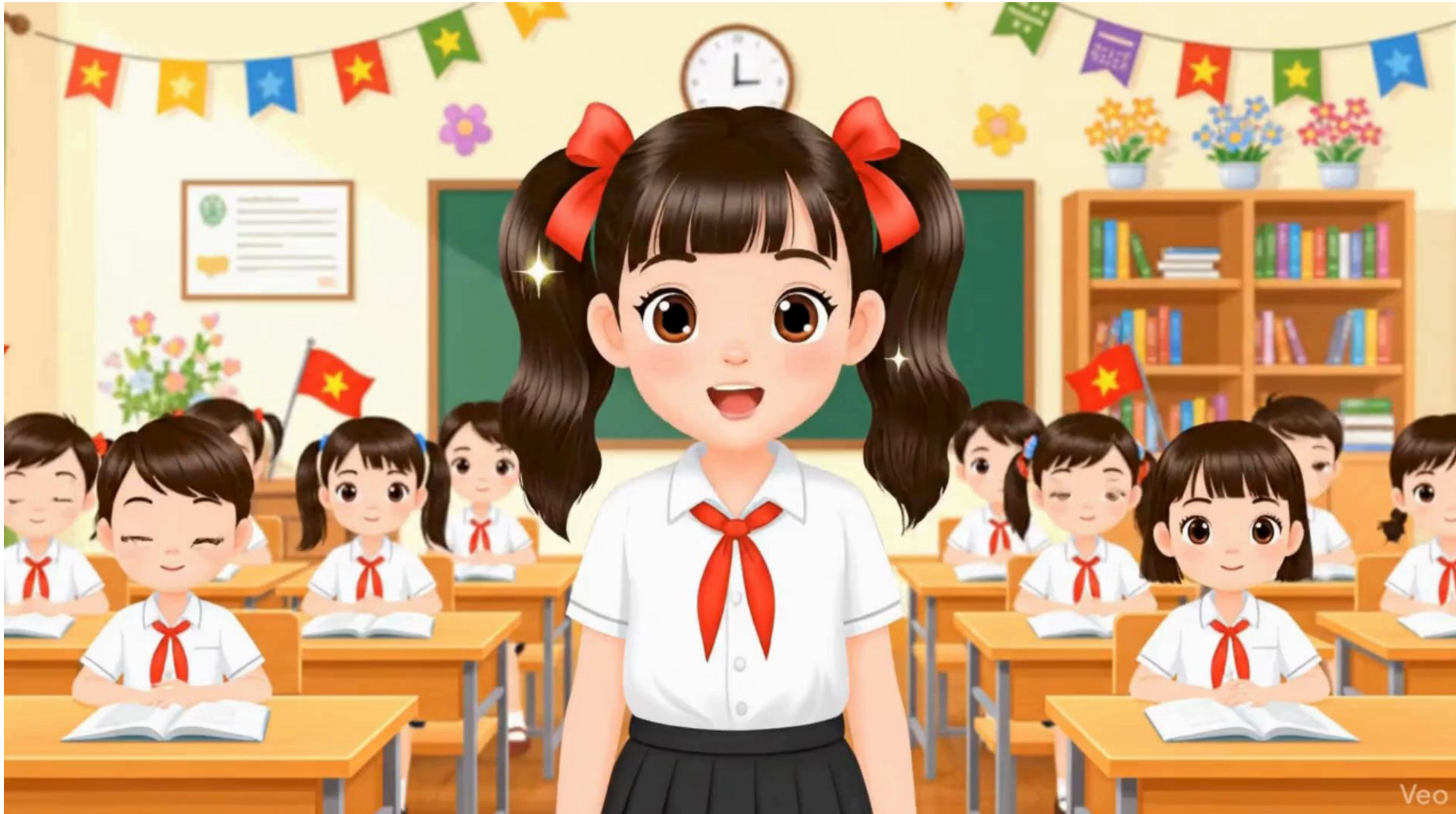
Veo

6 Ước lượng rồi nêu cân nặng phù hợp với mỗi trường hợp sau:

a)

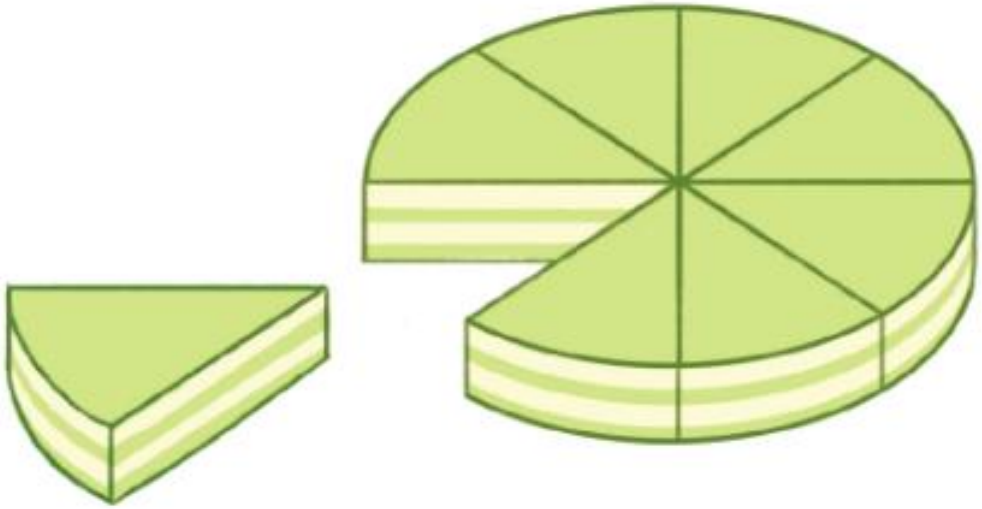

100 g

?

b)

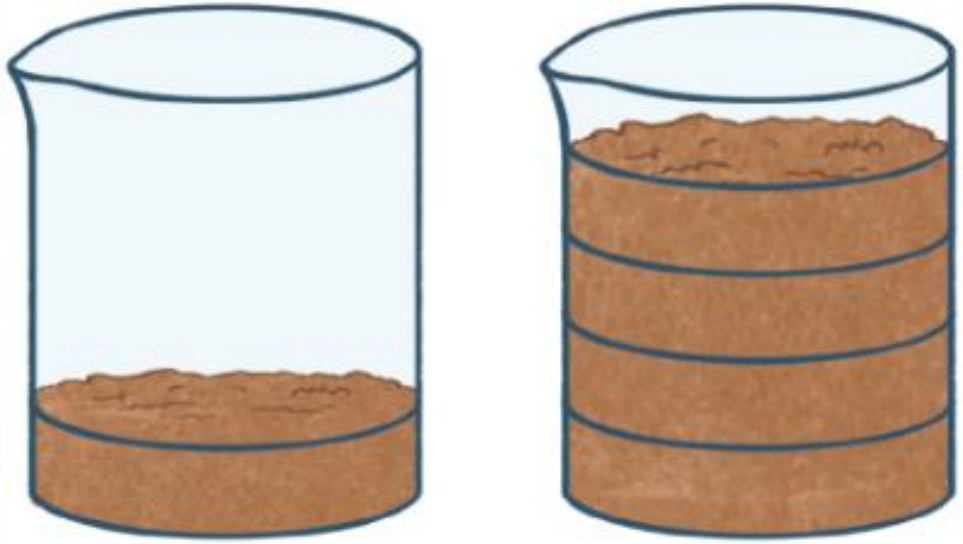

100 g

?

6 Ước lượng rồi nêu cân nặng phù hợp với mỗi trường hợp sau:

a)

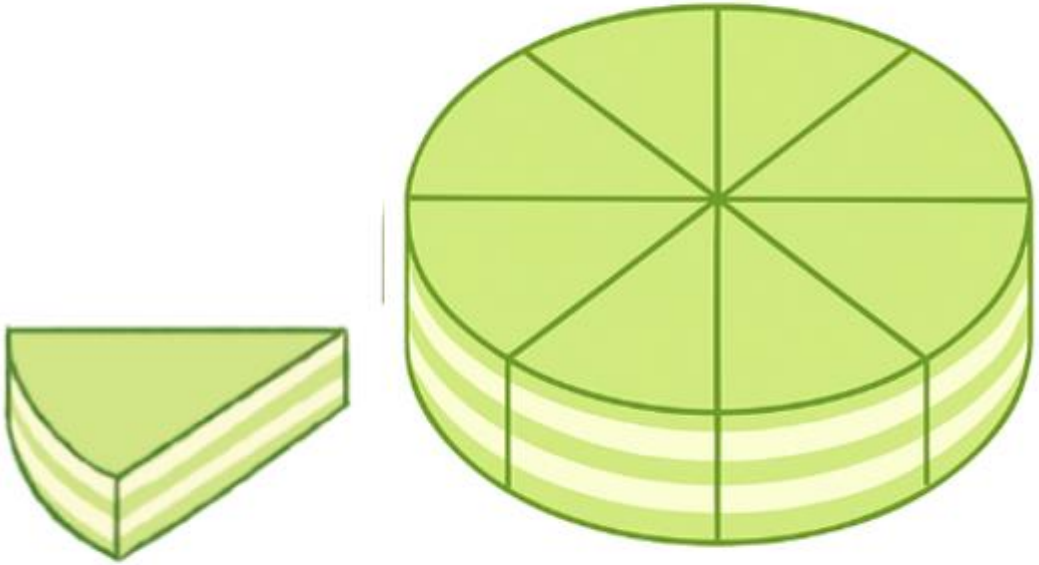

100 g

?

b)

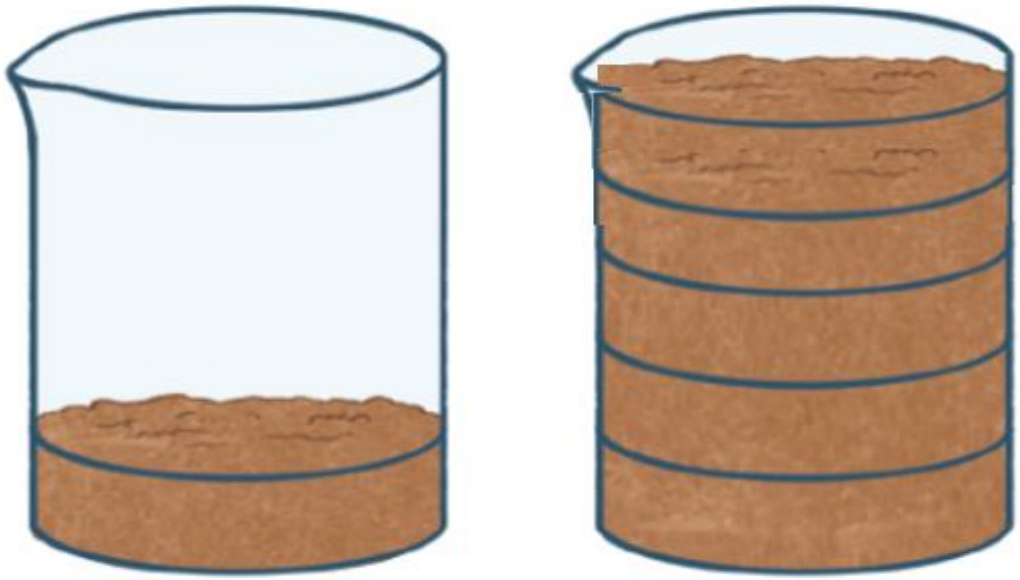

100 g

?

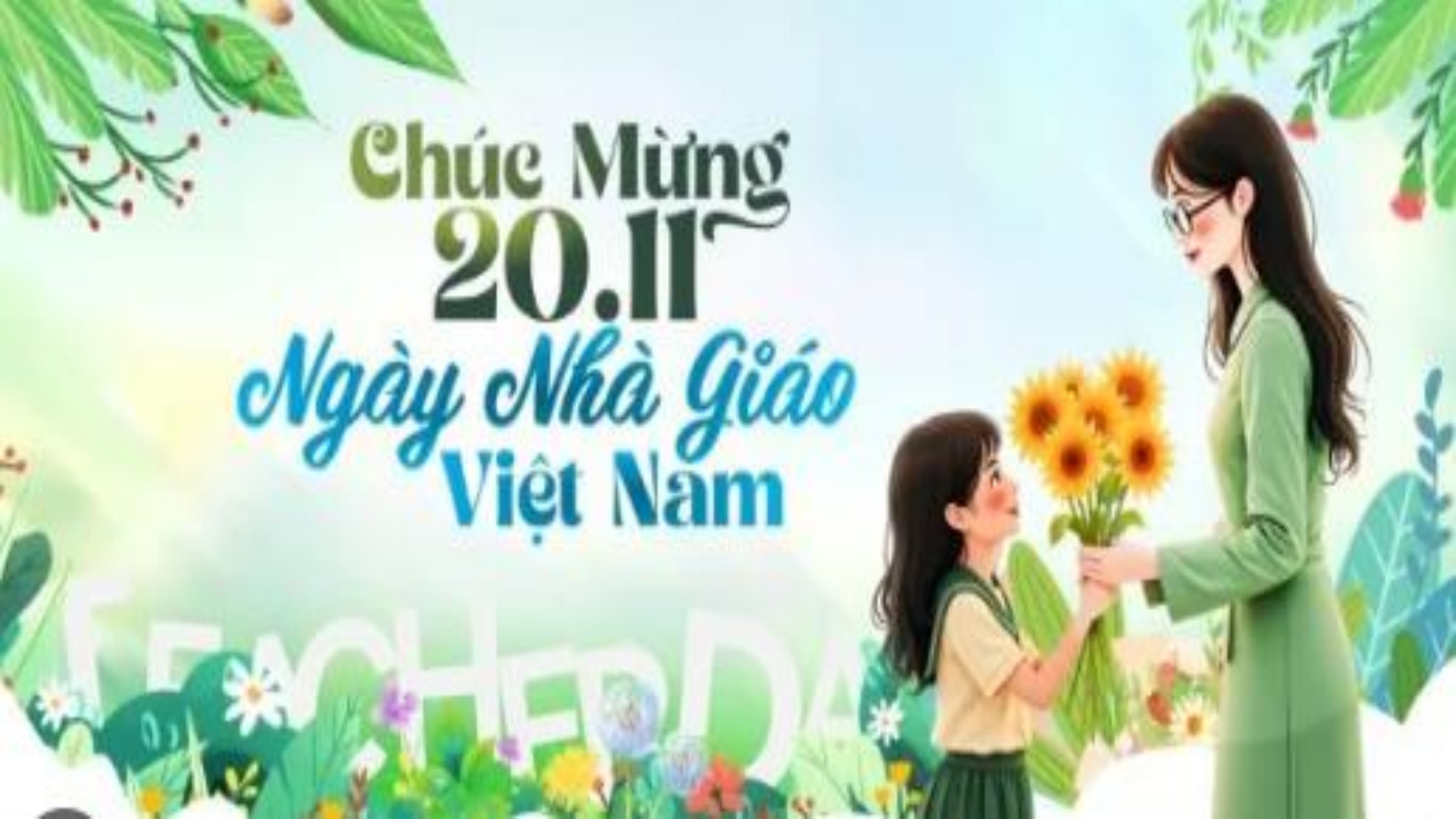
Chúc Mừng
20.11
Ngày Nhà Giáo
Việt Nam